SUCESIONES

Instrucciones. En cada sucesión escriba el dato faltante de acuerdo con la regularidad que tiene.

1.

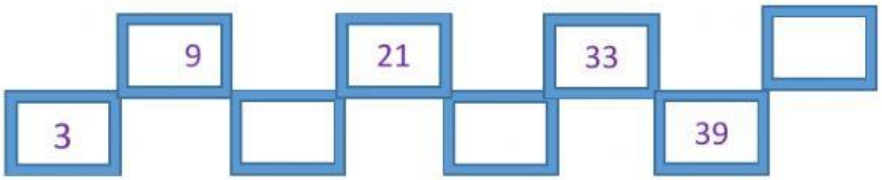

2.

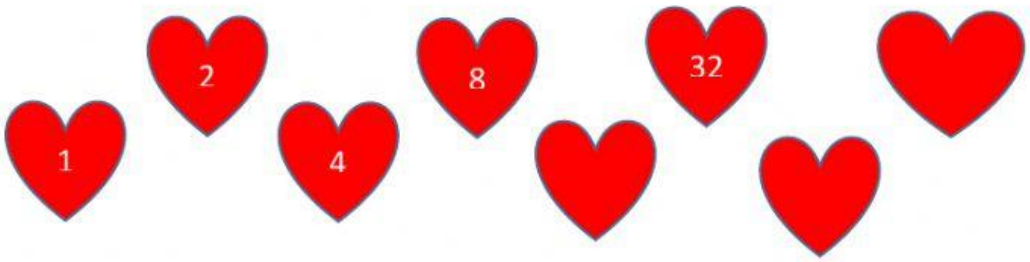

3.

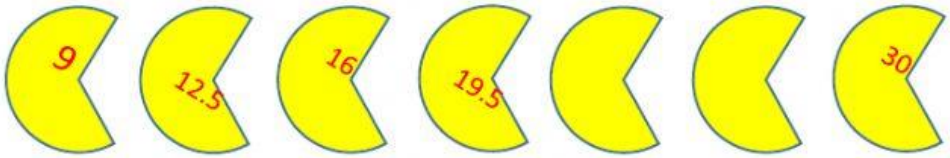

4.

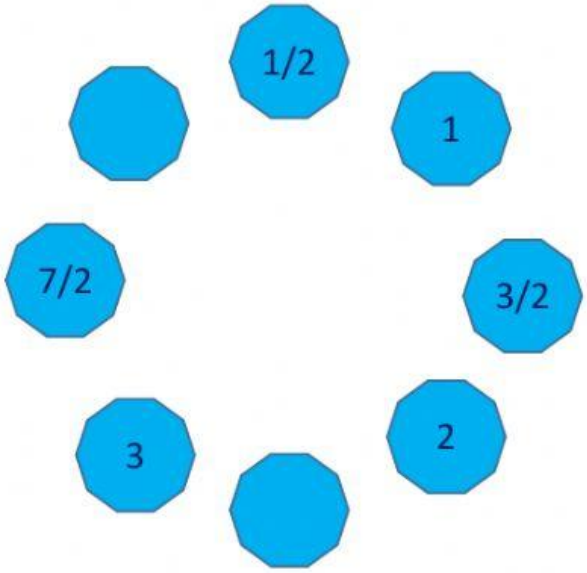