Clasificación de triángulos

1.- Une con una línea la respuesta correcta

Obtusángulo	3 lados iguales
Acutángulo	1 ángulo obtuso
Isósceles	2 lados iguales
Escaleno	3 ángulos agudos
Rectángulo	3 lados desiguales
Equilatero	1 ángulo recto

Clasificación de triángulos

2.-

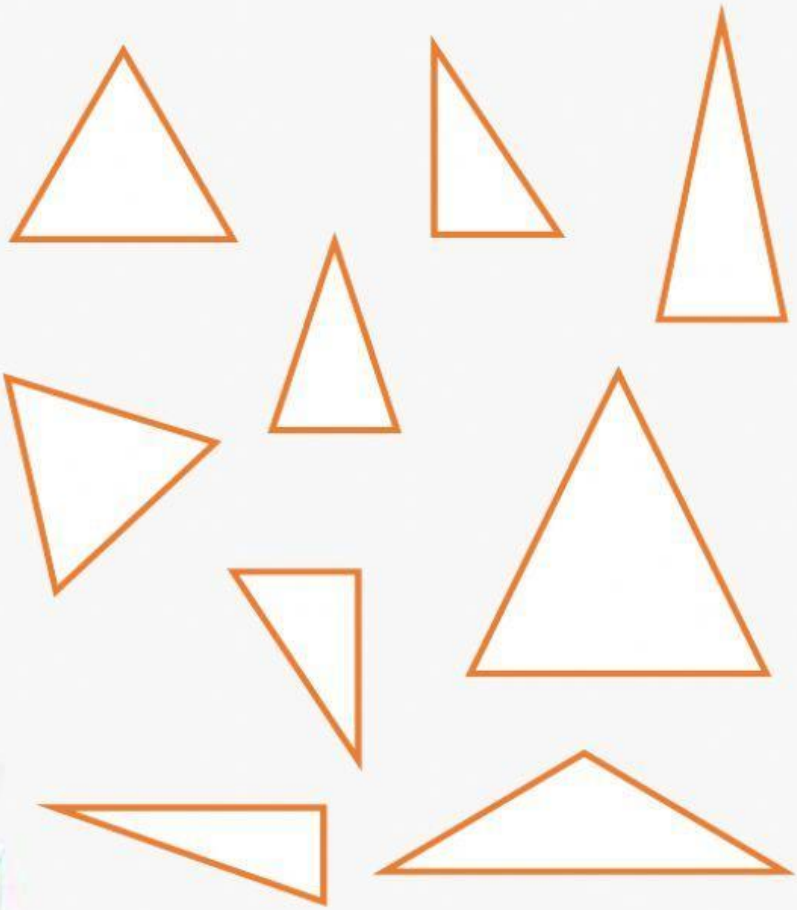

Selecciona los triángulos Isósceles

Clasificación de triángulos

3.-

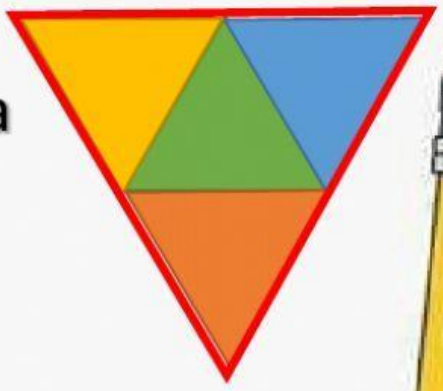

Observa la siguiente imagen y escribe la respuesta correcta.

Observa el triángulo verde (tiene sus tres lados iguales) y cada lado tiene una medida de 3cm. Responde las siguientes preguntas.

1.-¿Cómo se llama el triángulo verde según la longitud de sus lados?

2.-¿Cuánto mide un lado del triángulo amarillo?

3.-¿Cuánto es la suma de los lados del triángulo rojo?