REVISÃO DE CIÊNCIAS

1)

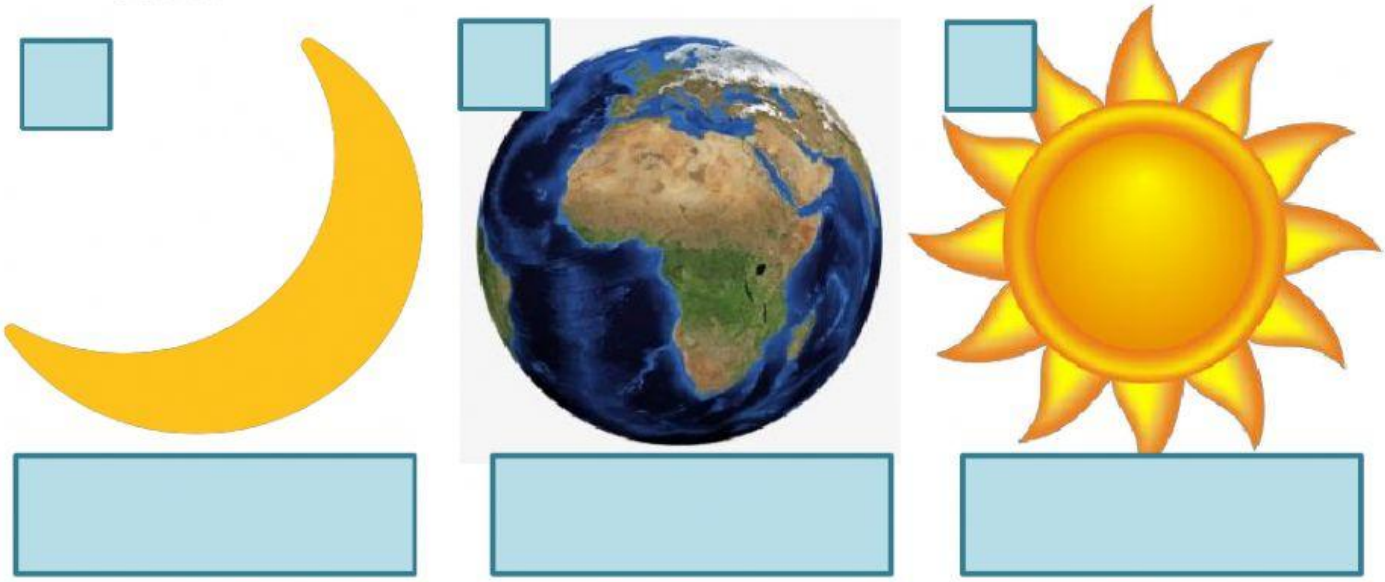

Assinale o astro em que vivemos e escreva o nome de cada astro.

2) Assinale o Sol correto de acordo com a posição das sombras.

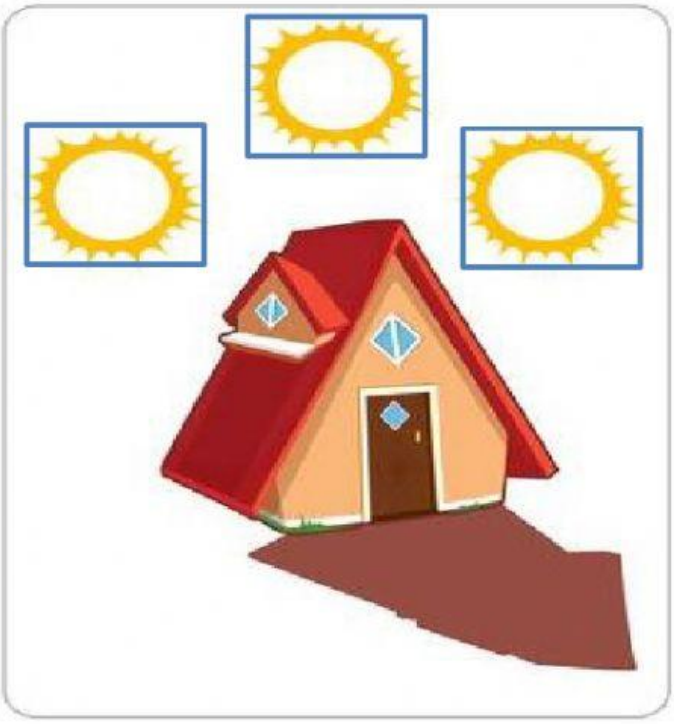

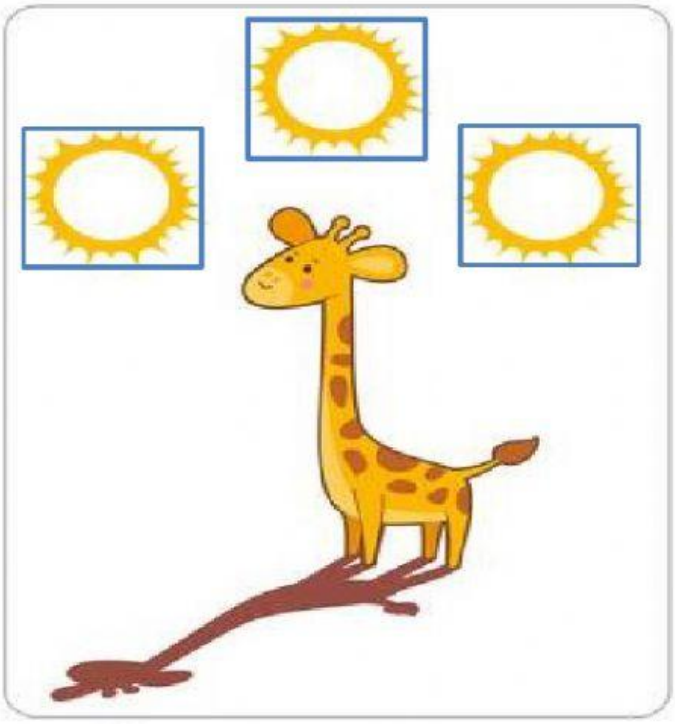

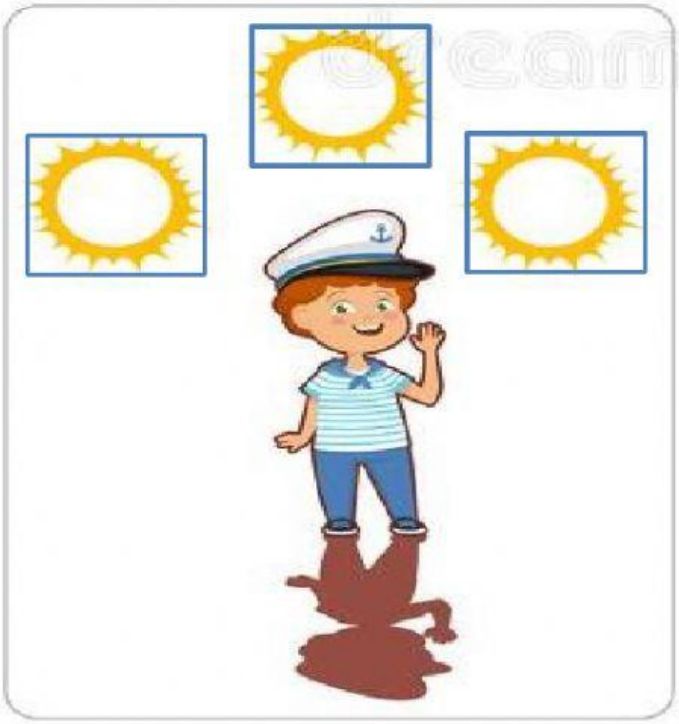

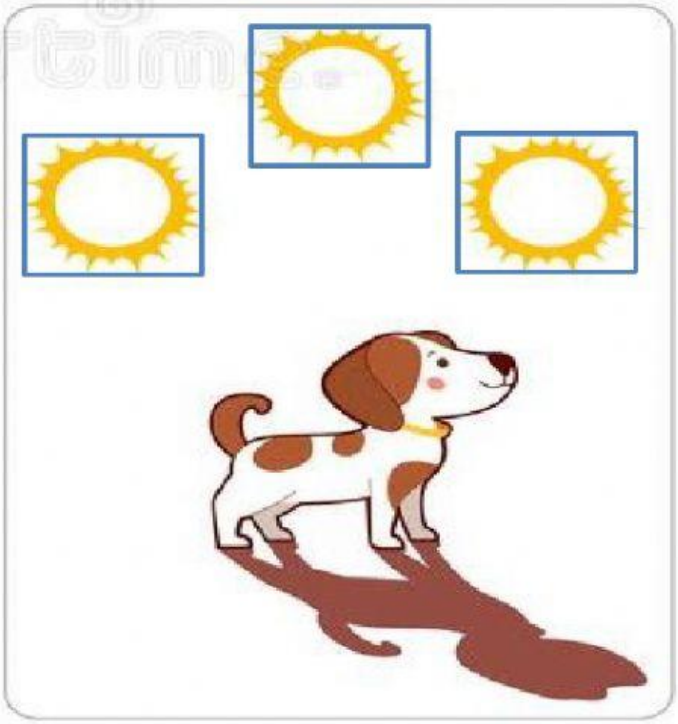

3)

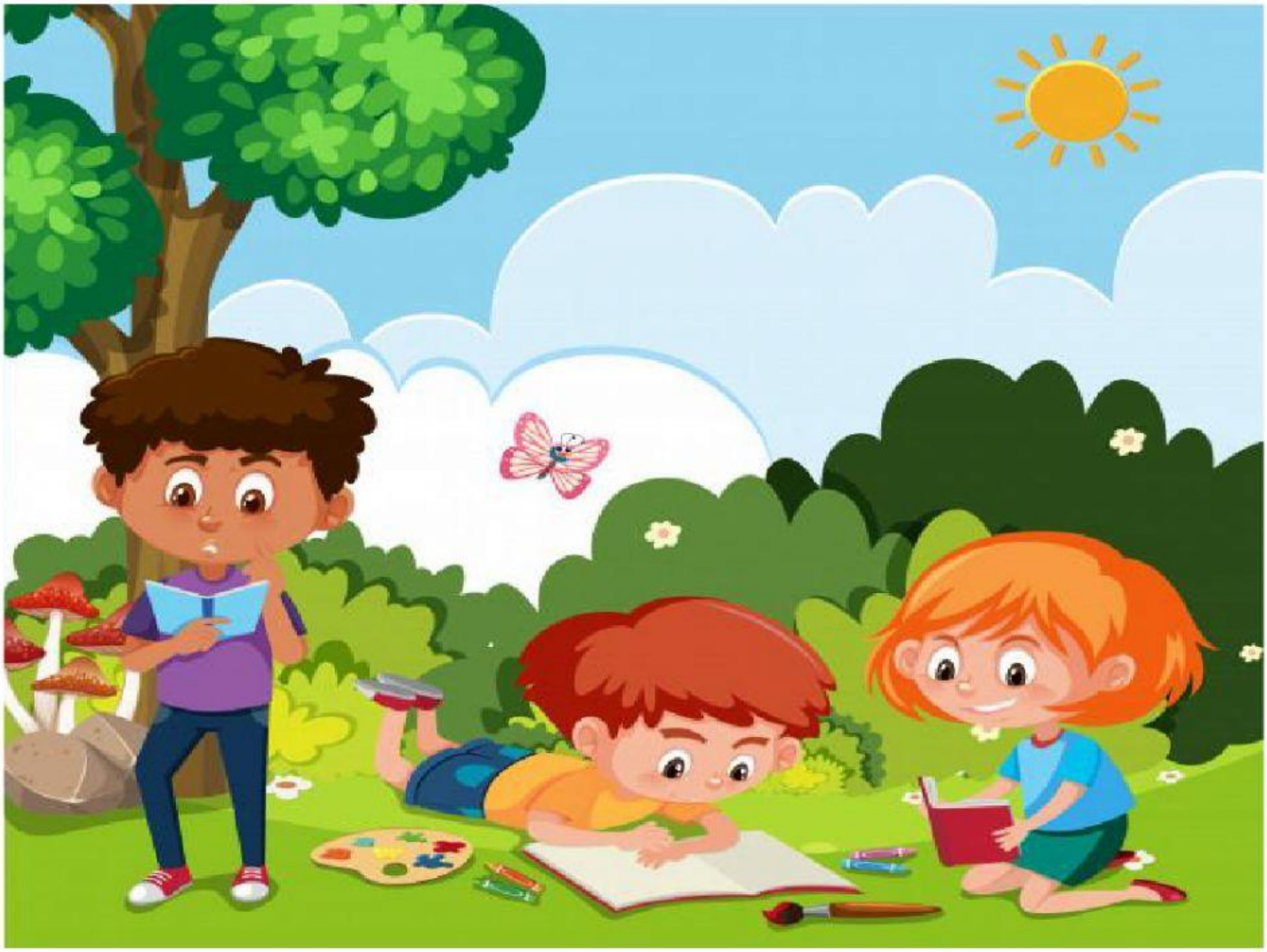

Observe a imagem a seguir e depois escreva o nome de dois seres vivos e de dois componentes não vivos.

SERES VIVOS	COMPONENTES NÃO VIVOS
1-	1-
2-	2-

4)

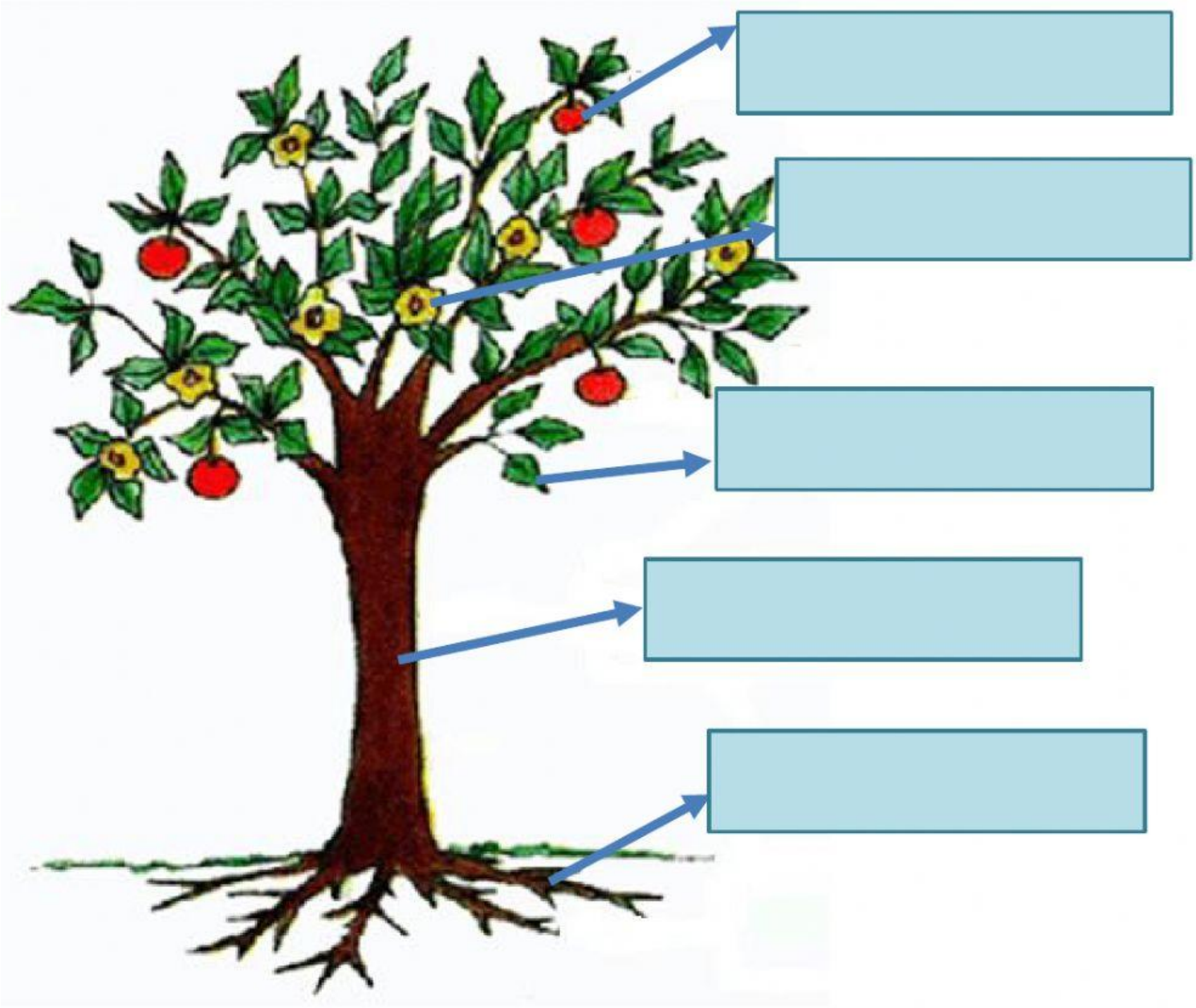

Observe a figura e escreva o nome das partes da planta.

5)

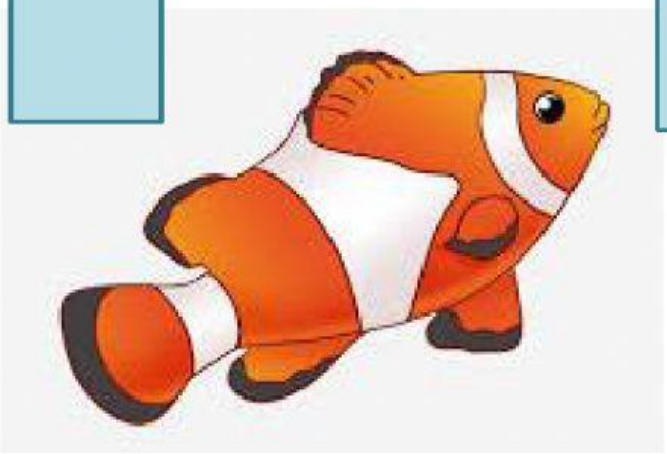

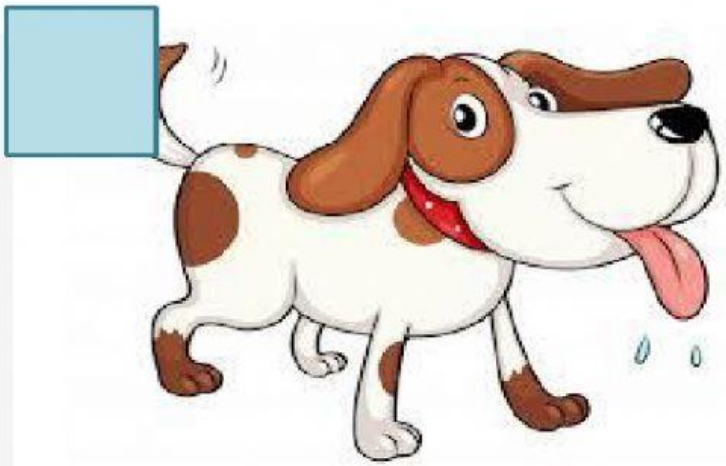

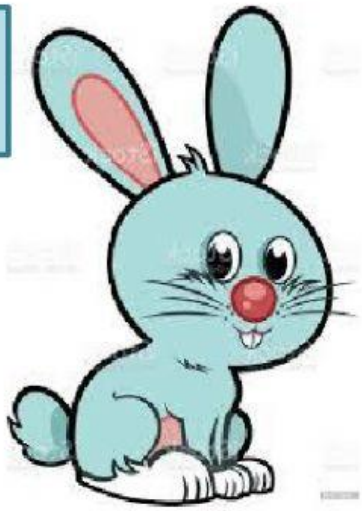

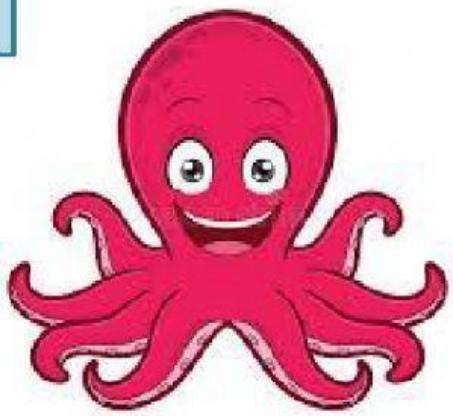

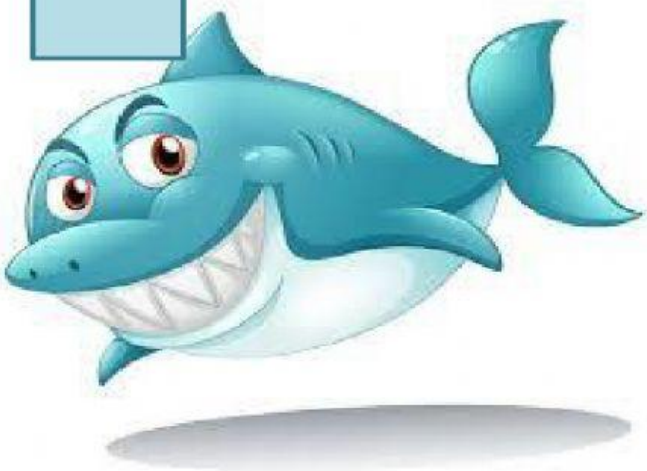

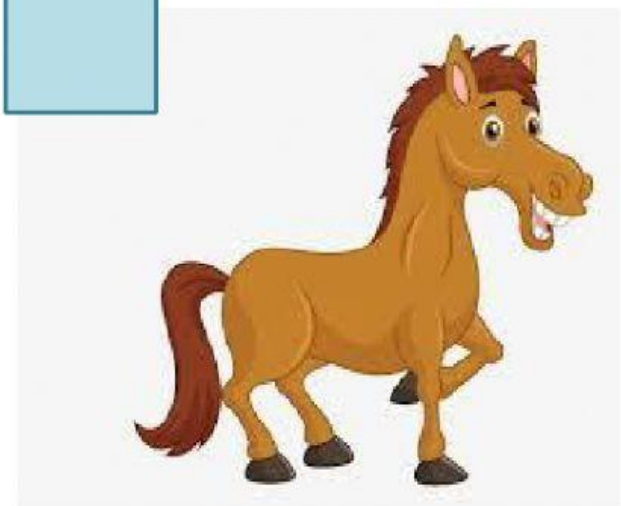

Enumere os animais de acordo com o ambiente em que vivem.

1 **AMBIENTE TERRESTRE**

2 **AMBIENTE AQUÁTICO**

6)

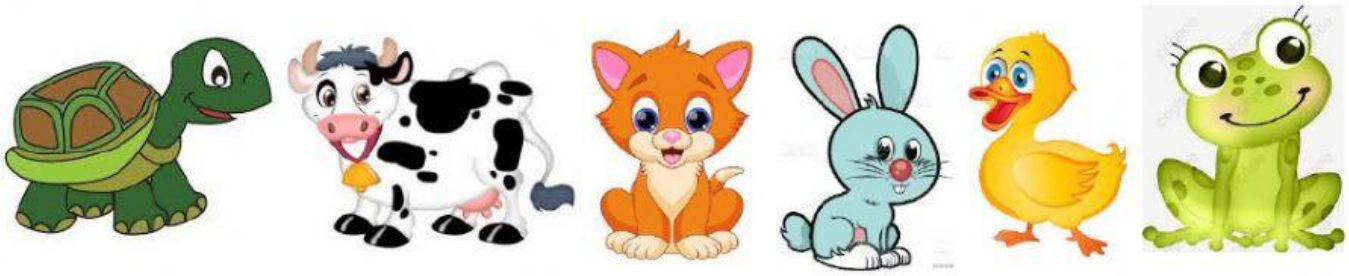

Arraste os animais para a coluna adequada.

NASCEM DE OVOS	NASCEM DA BARRIGA DA MÃE

7)

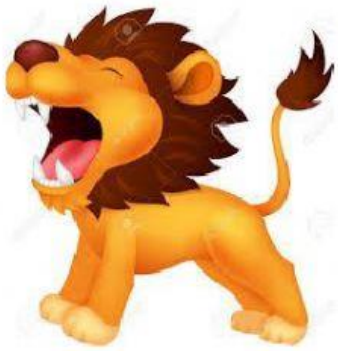

Observe a imagem e responda as questões a seguir.

a) Qual o nome desse animal?

R.:

d) Ele vive na...

☐ água. ☐ terra.

c) Ele tem o corpo coberto por...

☐ penas. ☐ pelos.

b) Ele se locomove...

☐ rastejando. ☐ andando ou correndo.

---

8)

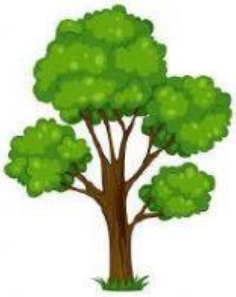

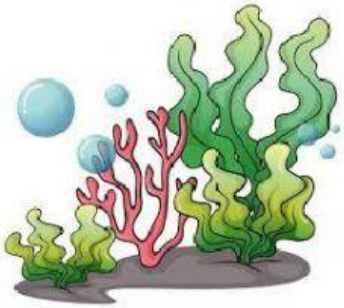

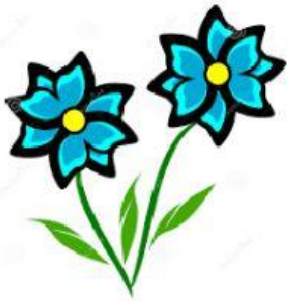

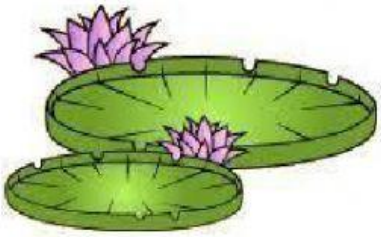

As plantas são encontradas em diversos ambientes. Observe e ligue as plantas de acordo com o ambiente em que vivem.

Plantas aquáticas	Plantas terrestres	Plantas aquáticas	Plantas terrestres

9) Complete as frases com sentidos correspondentes.

a) Os 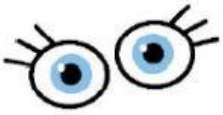 são os órgãos da _____.

b) As 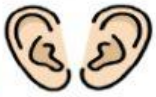 são os órgãos da _____.

c) O 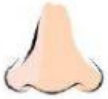 é o órgão do _____.

d) A 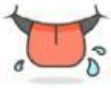 é o órgão do _____.

---

10) Ligue a parte do corpo que as crianças usam para:

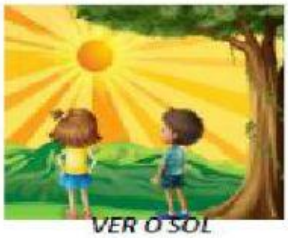

VER O SOL

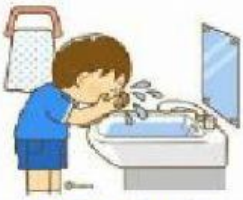

LAVAR O ROSTO E SENTIR A ÁGUA

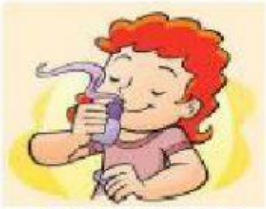

SENTIR O CHEIRO DO PERFUME

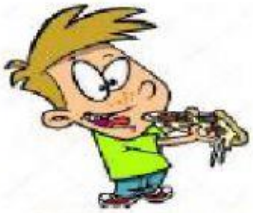

SENTIR O SABOR DOS ALIMENTOS

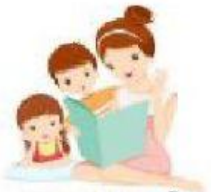

OUVIR A MAMÃE CONTANDO HISTÓRIA

NARIZ

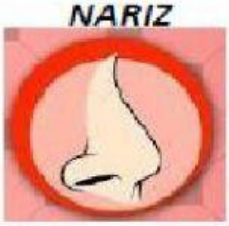

ORELHA

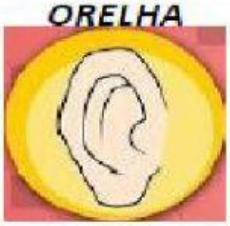

OLHO

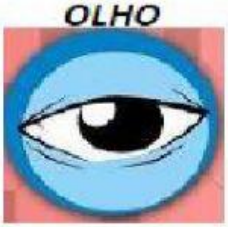

MÃO

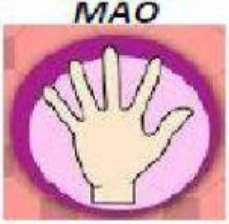

LÍNGUA

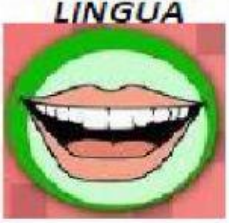

- Atividades elaboradas pelas professoras dos 2º anos do Centro Educacional Professor Henrique Buss.

- Imagens retiradas da Internet.