Zahlen und Uhrzeiten – Entraînement CO / EE

I. Notes en CHIFFRES les nombres que tu entends

a. : _____ b. : _____ c. : _____

d. : _____ e. : _____ f. : _____

g. : _____ h. : _____ i. : _____

j. : _____ k. : _____ l. : _____

m. : _____ n. : _____ 0. : _____

II. Ecris les nombres suivants EN TOUTES LETTRES

a. 48 : _____ b. 52 : _____ c. 85 : _____

d. 33 : _____ e. 67 : _____ f. 99 : _____

g. 26 : _____ h. 71 : _____ i. 28 : _____

II. Note les heures que tu entends comme dans l'exemple suivant : 01:30 pour par exemple *une heure trente* (pas d'espace avant les :)

a. : _____ b. : _____ c. : _____

d. : _____ e. : _____ f. : _____

g. : _____ h. : _____ i. : _____

j. : _____ k. : _____ l. : _____

m. : _____ n. : _____ o. : _____

IV. Note en heure traditionnelle les horaires suivants. Ecris les nombres EN TOUTES LETTRES

a. 08:20 Es ist _____

b. 07:45 Es ist _____

c. 06:50 Es ist _____

d. 03:10 Es ist _____

e. 04.25 Es ist _____

LIVEWORKSHEETS