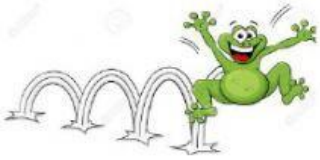

Sumas en la recta numérica

En cada ejercicio selecciona el número de inicio y dale click y cuando hayas llegado al final de la suma también dale click al Número. Escribe el resultado en cada operación.

35 + 9 = ☐

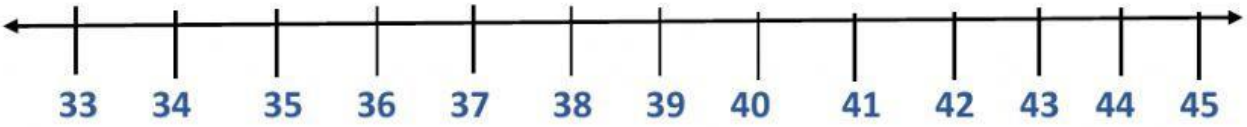

60 + 80 = ☐

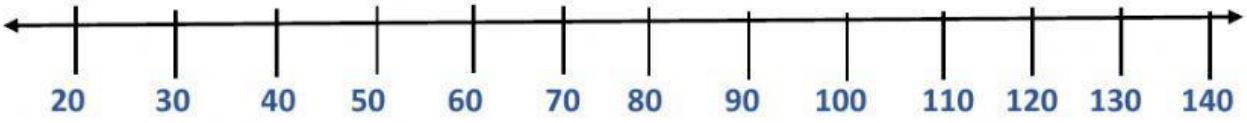

75 + 25 = ☐

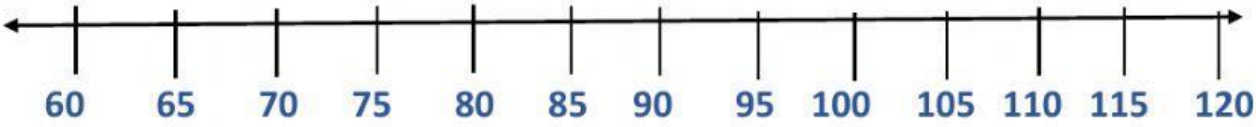

Completa los números que faltan en la siguiente recta numérica.

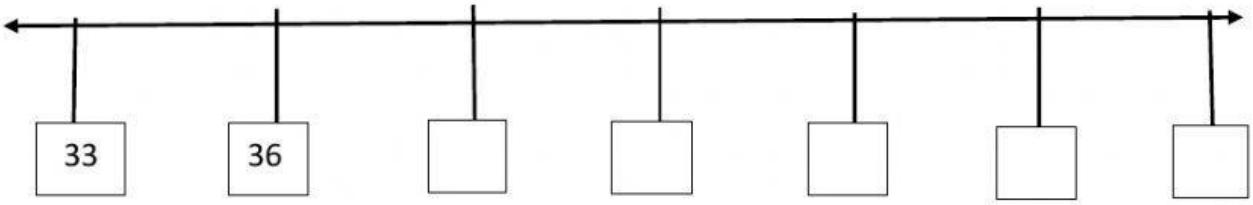