Fracciones

Completa la tabla siguiendo el ejemplo

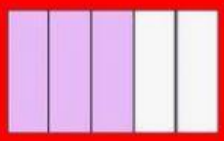	$\frac{3}{5}$	Tres quintos
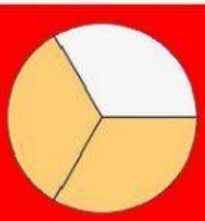	$\frac{\quad}{\quad}$	
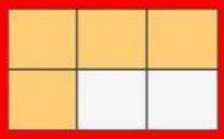	$\frac{\quad}{\quad}$	
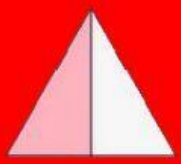	$\frac{\quad}{\quad}$	
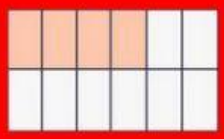	$\frac{\quad}{\quad}$	
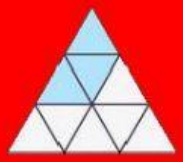	$\frac{\quad}{\quad}$	
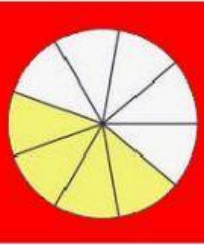	$\frac{\quad}{\quad}$	

LIVEWORKSHEETS

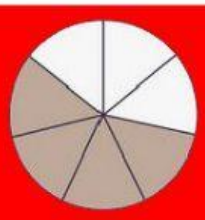		
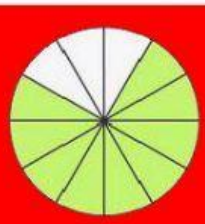		
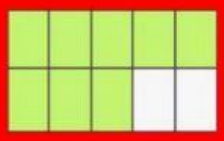		
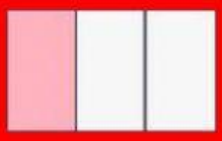		
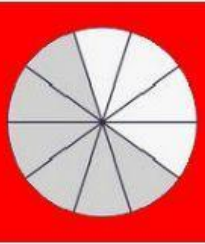		
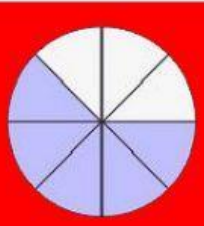		
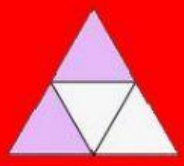		
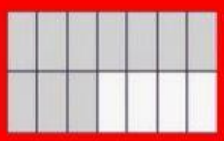		

LIVEWORKSHEETS