


NOMBRE _____

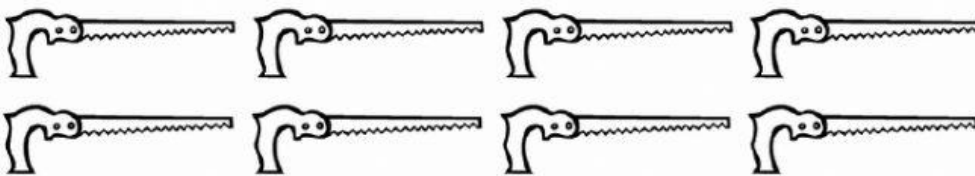
NÚMEROS PARES E IMPARES

Escribe los números que te han salido dentro de cada paisaje. Asegúrate de cumplir la condición:


PARES: 0-2-4-6-8



Selecciona los dibujos pares



NÚMERO _____ PAR IMPAR



NÚMERO _____ PAR IMPAR