Representando operaciones matemáticas

1.

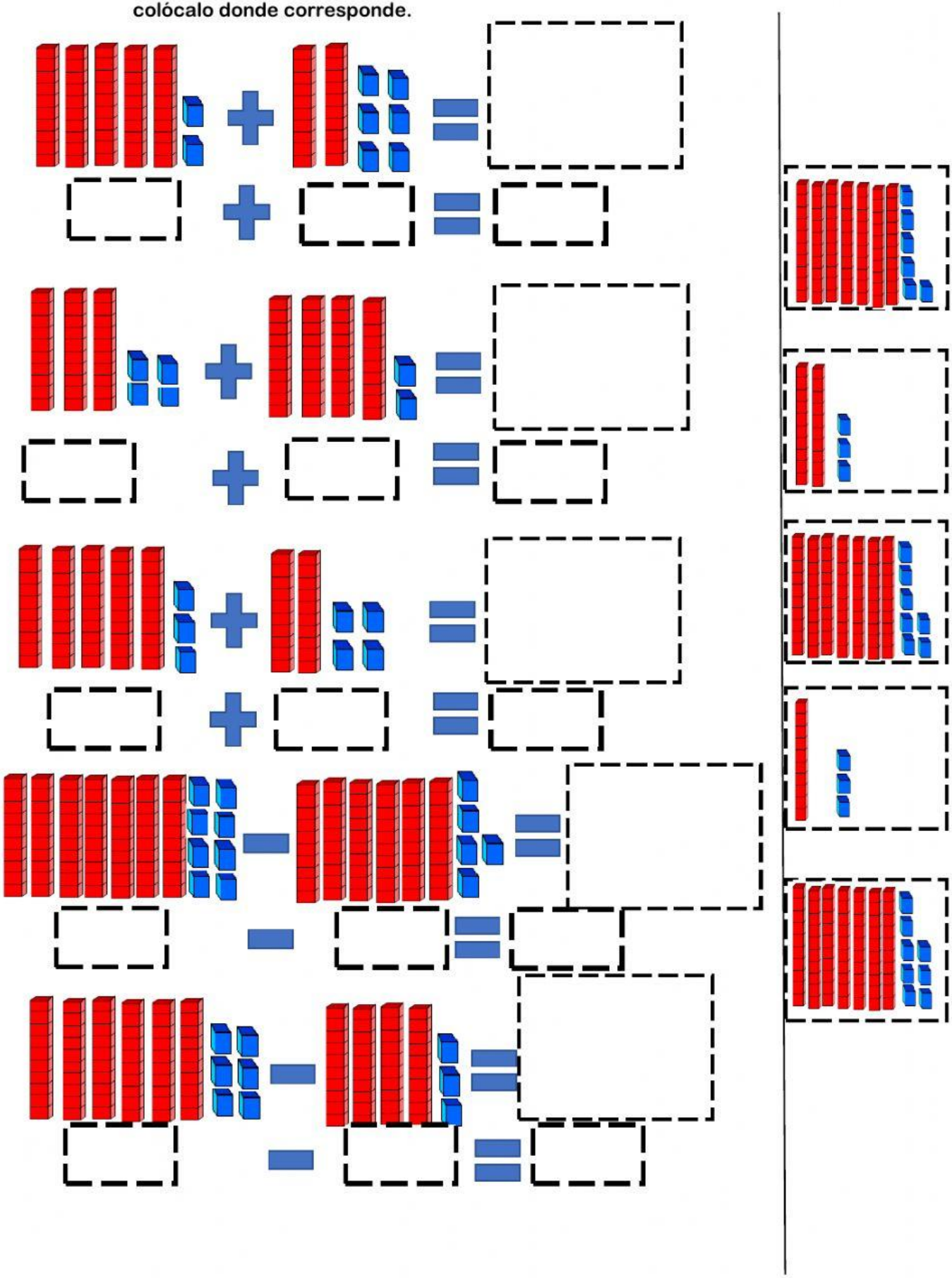

Escribe en los recuadros el número según lo representado por los bloques multibase y calcula. Luego arrastra el resultado de los bloques multibase y colócalo donde corresponde.