CIENCIAS NATURALES

1.

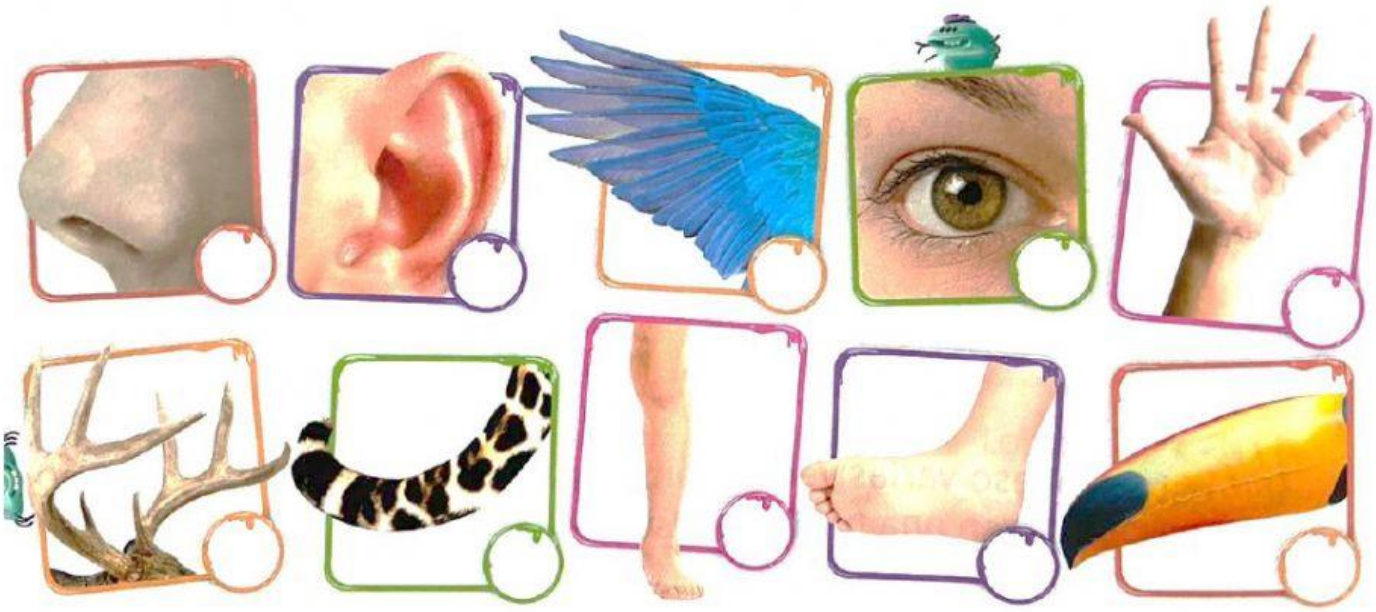

Marca las partes del cuerpo que correspondan a personas.

2. Observa la cobertura corporal de los siguientes animales marca la opción que corresponde.

Animal	Piel	Escamas	Plumas	Pelos
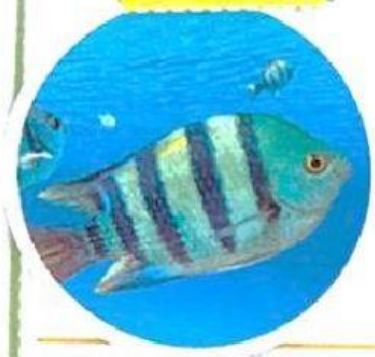				
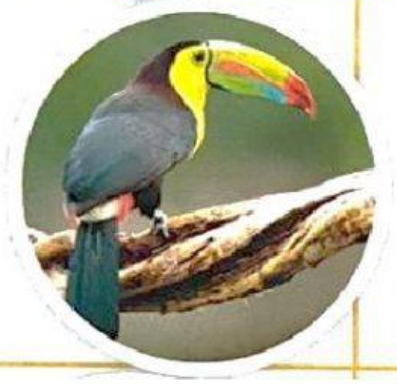				

Animal	Piel	Escamas	Plumas	Pelos
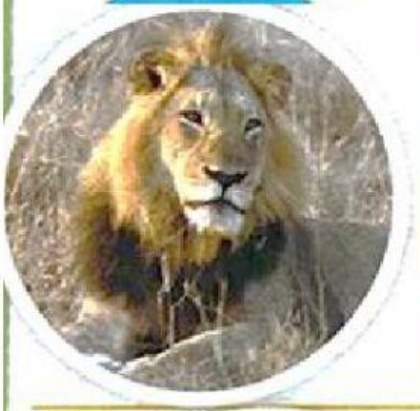				
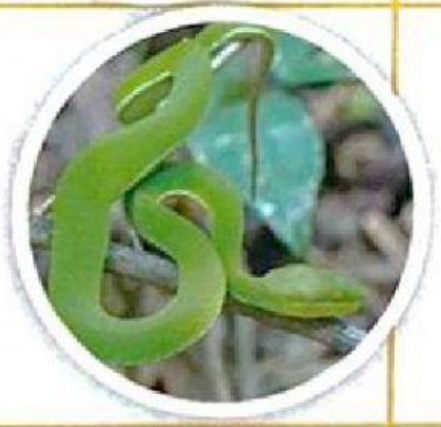				
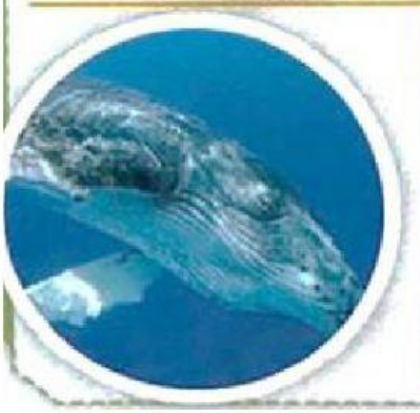				