noviembre 11, 2020

Identidicar las armaduras

Nombra la tonalidad mayor y menor que corresponde a cada una de las siguientes armaduras:

1

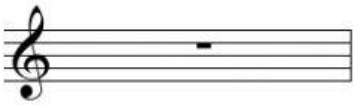

2

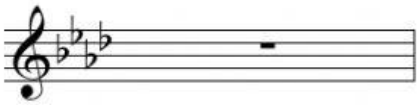

3

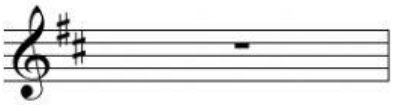

4

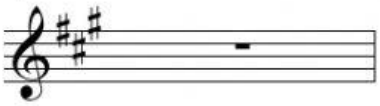

5

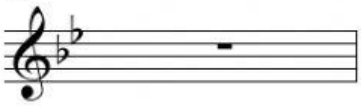

6

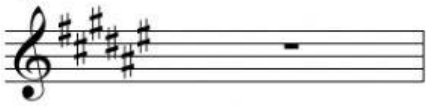

7

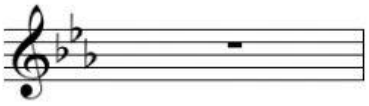

8

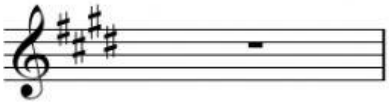

9

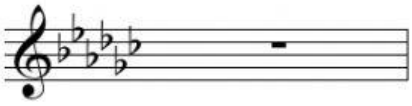

10

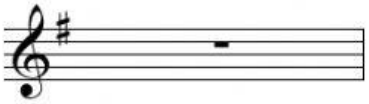

11

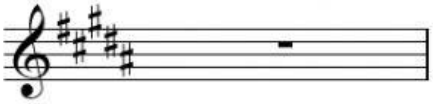

12

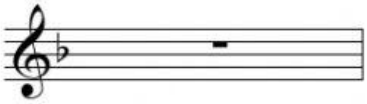

13

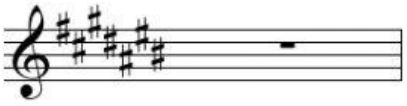

14

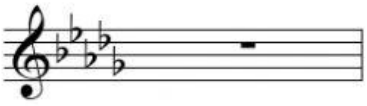

15

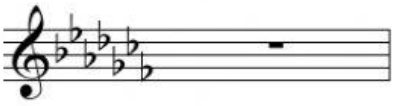