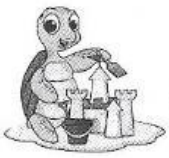

CABAR MINDA

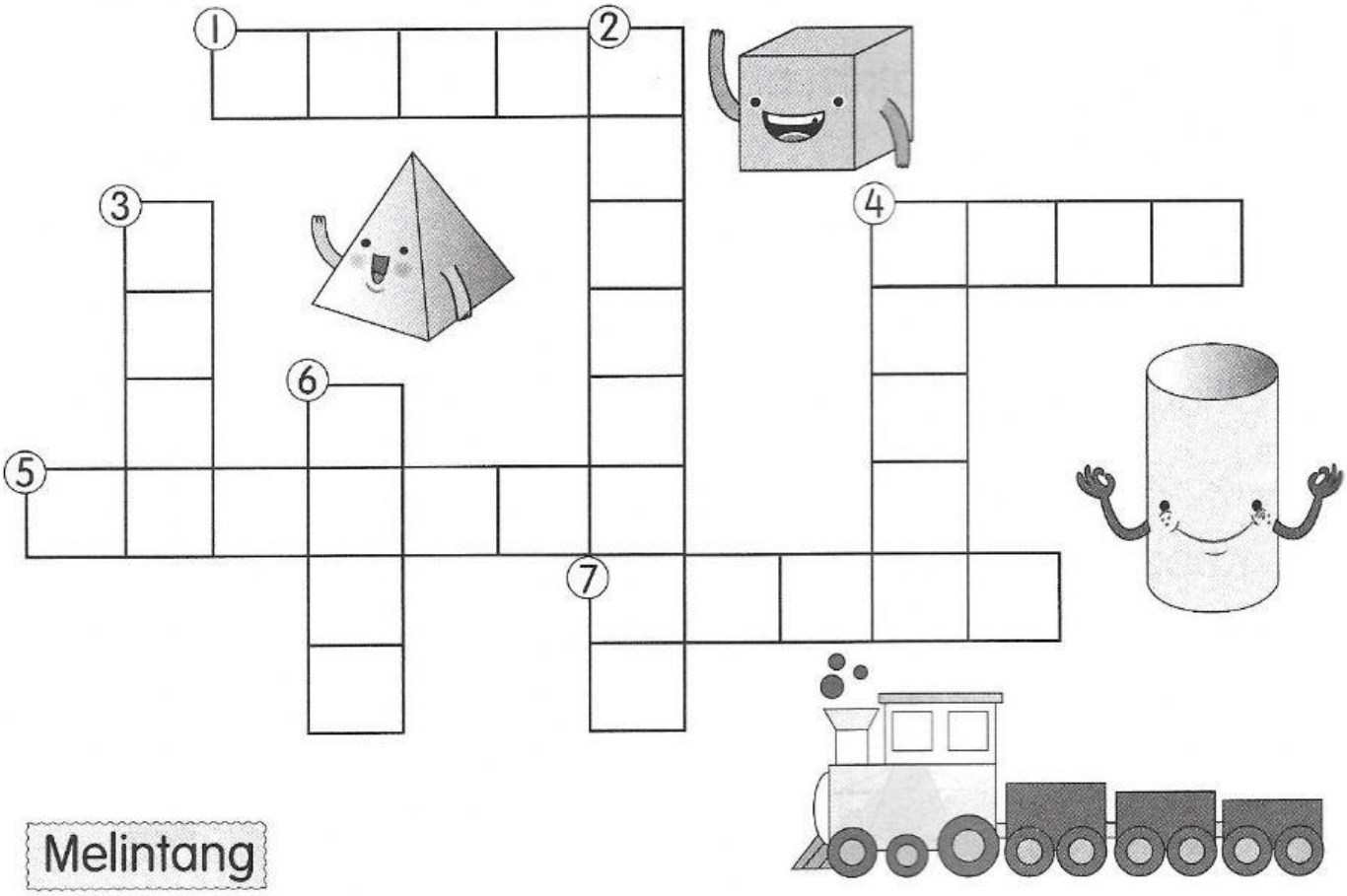

Lengkapkan teka silang kata di bawah.

Melintang

1. _____ ada 6 permukaan rata yang sama besar.
4. Bulatan ada _____ sisi melengkung.
5. 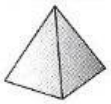 ialah _____.
7. Segi empat sama ada _____ sisi lurus sama panjang.

Menegak

2. 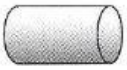 ialah _____.
3. Segi tiga ada 3 _____ lurus.
4. Bola berbentuk _____.
6. Silinder ada dua permukaan _____.