Escribe los números que faltan en cada tira.

1					6	7			

10											21

17	16	15							8		

										30

24	23	22						16	

				15					

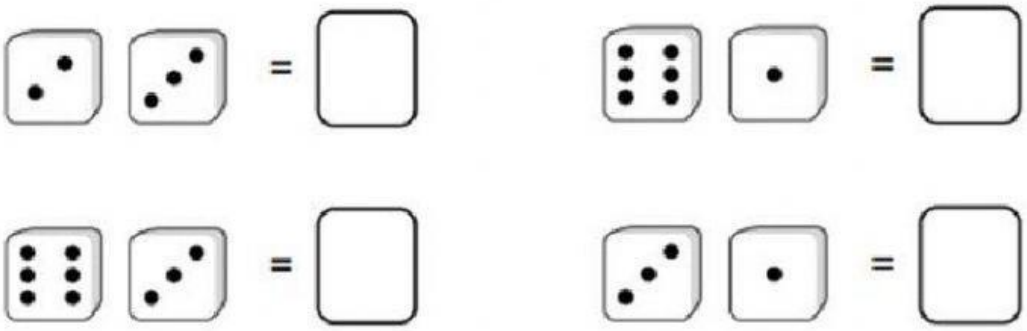

Cuenta los puntos de cada par de dados y anota el resultado