MATEMÁTICA

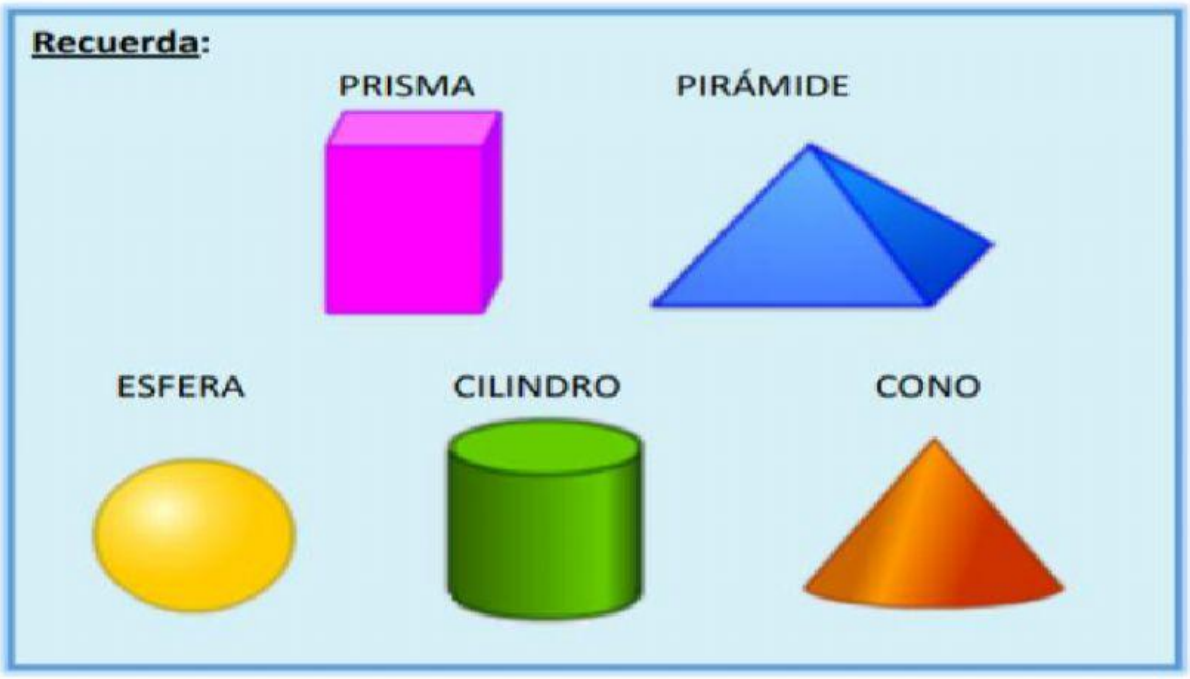

Recuerda:

1)

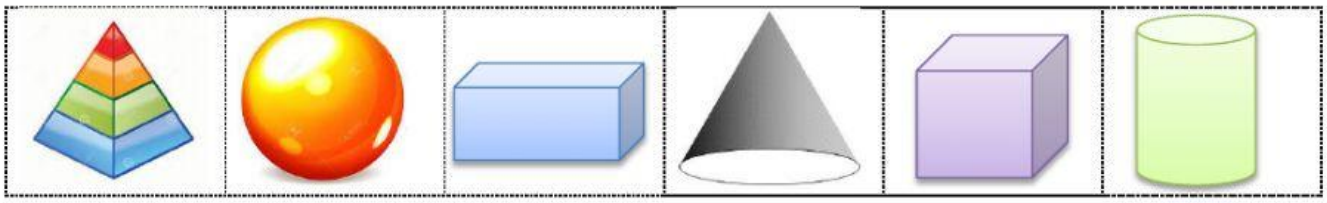

Marcá cuál de estas figuras es un **CONO**

2)

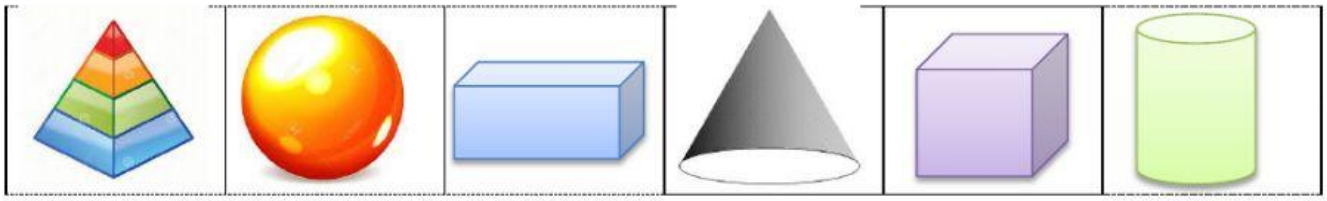

Marcá cuál de estas figuras es un **CUBO**

3)

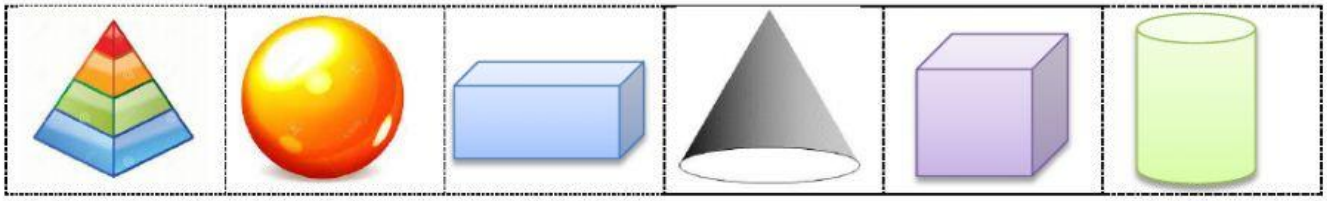

Marcá cuál de estas figuras es un **PIRÁMIDE**

4)

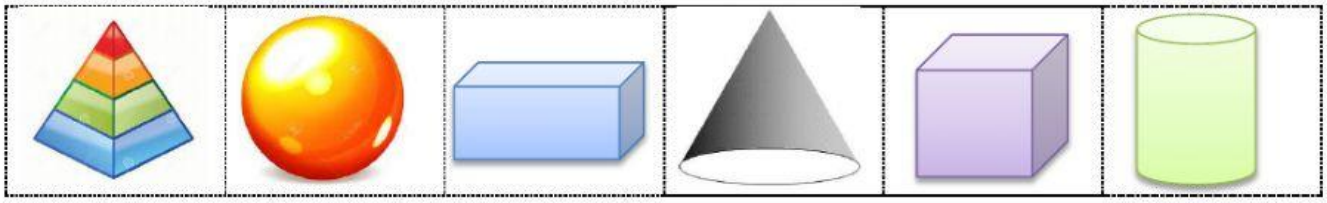

Marcá cuál de estas figuras es un **ESFERA**

5)

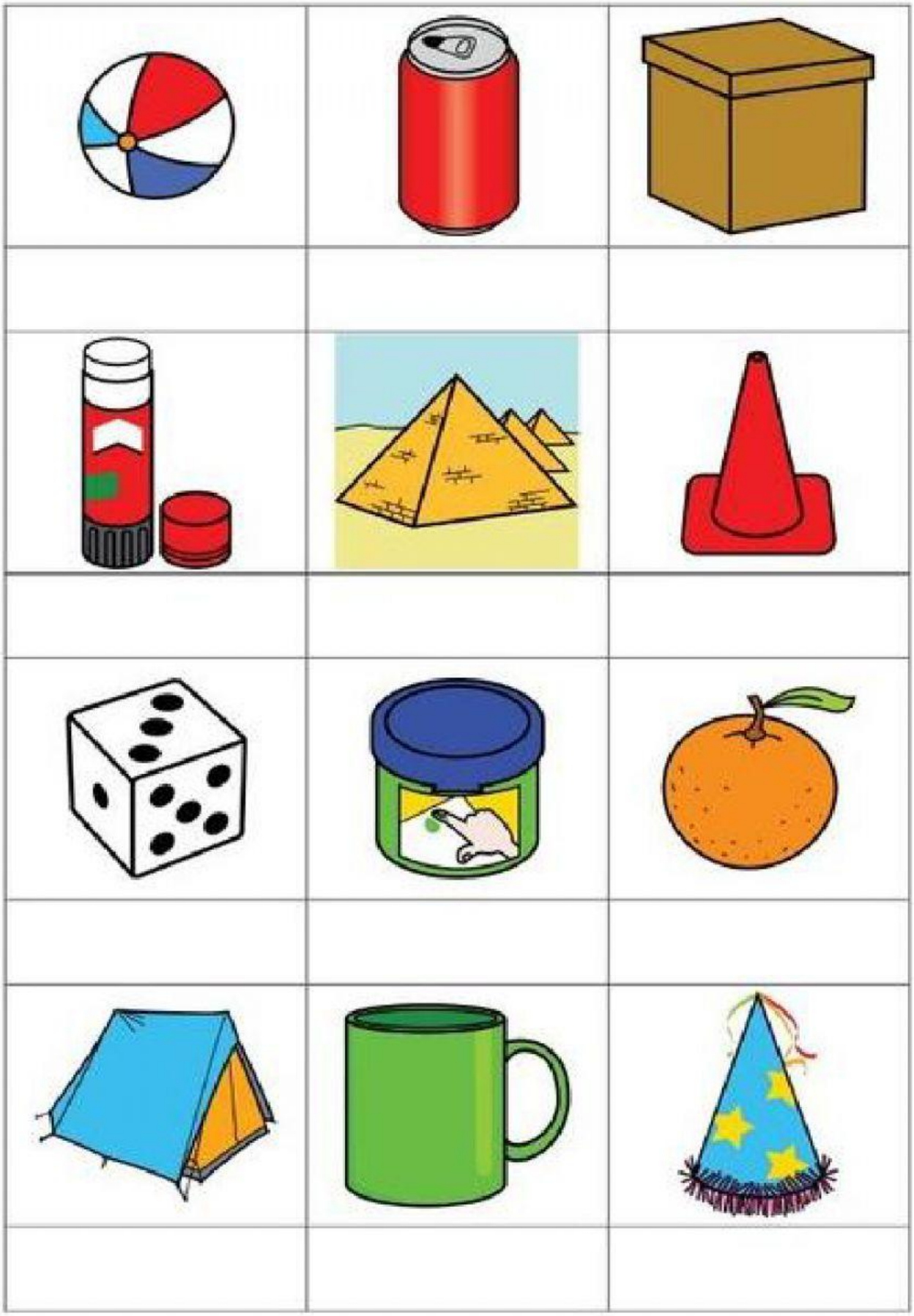

Elige el nombre de la forma geométrica a la que se parece cada objeto.

6)

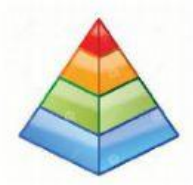

Unir el cuerpo con su nombre:

PIRÁMIDE

CILINDRO

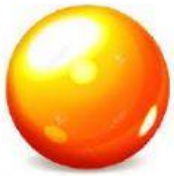

ESFERA

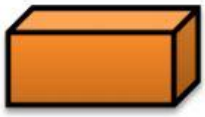

CUBO

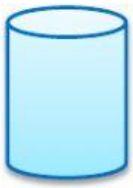

PRISMA

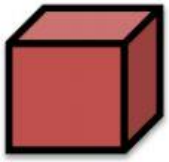

¡¡Te felicito por tu tarea!!

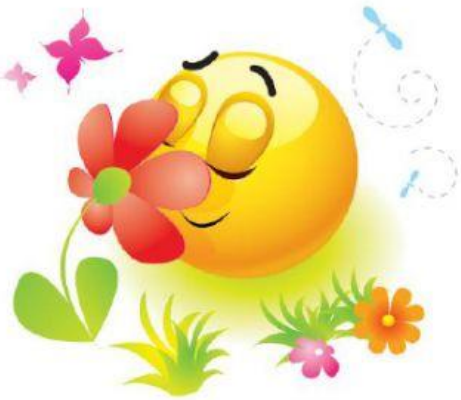