SEMANA 29 – DÍA 4

"BUSCAMOS EL ALIMENTO MÁS PESADO"

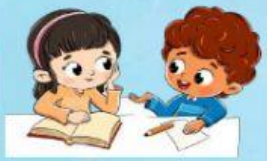

❖ Indica si el alimento es **"más pesado que"** o **"menos pesado que"** :

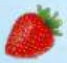 _____ 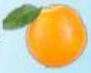

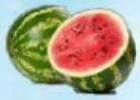 _____ 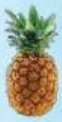

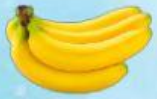 _____ 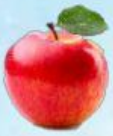

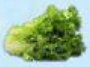 _____ 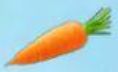

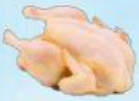 _____ 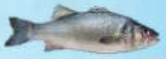

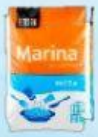

_____ 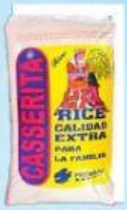

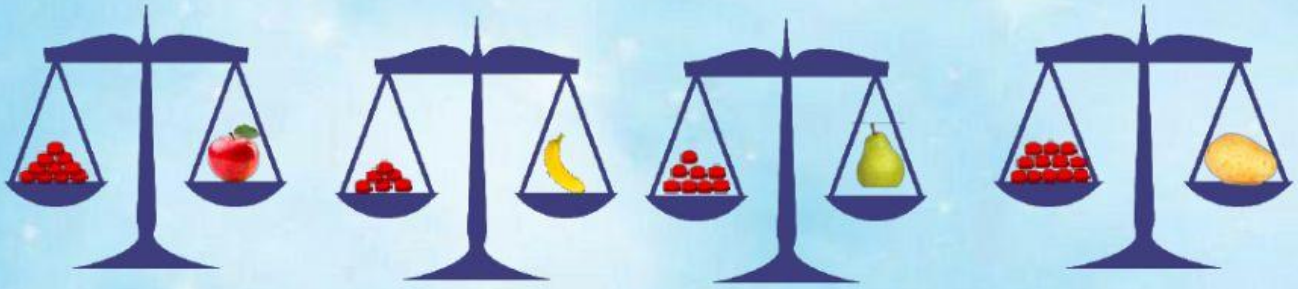

❖ **Observa las balanzas e indica la cantidad de unidades (chapas) que equivalen cada alimento y completa el cuadro:**

ALIMENTOS	CANTIDAD DE UNIDADES (CHAPAS)	PESO
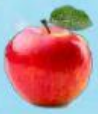		
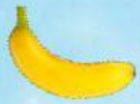		
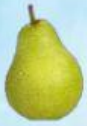		
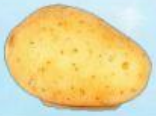		

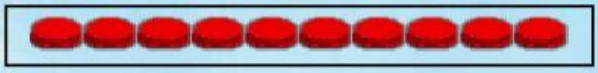

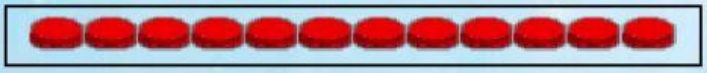

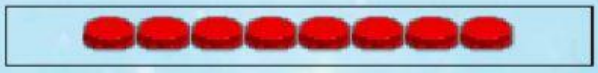

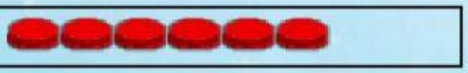

❖ **Indica cuál es el alimento más pesado en cada caso:**

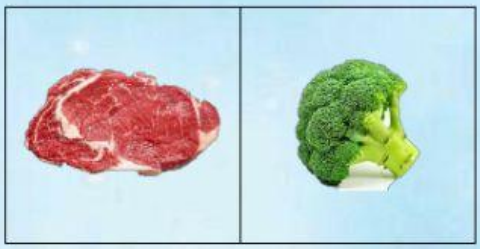

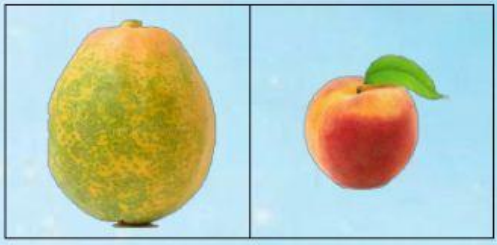

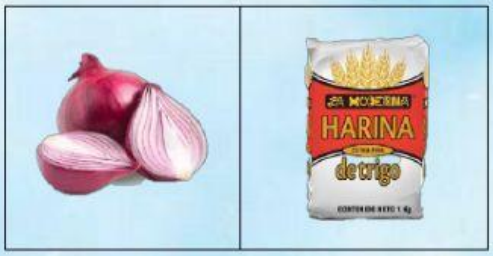

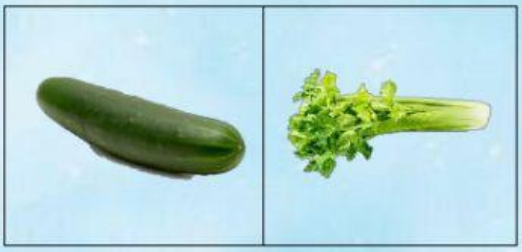

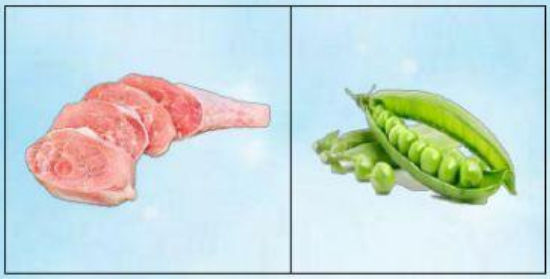

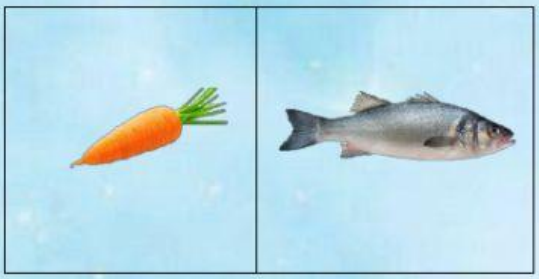

❖ **Para tu cuaderno de <u>MATEMÁTICA U HOJAS DE REÚSO:</u>**

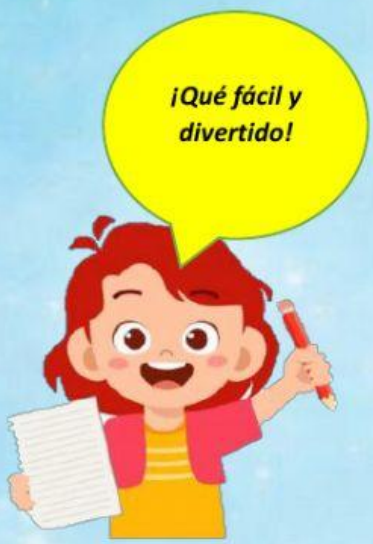

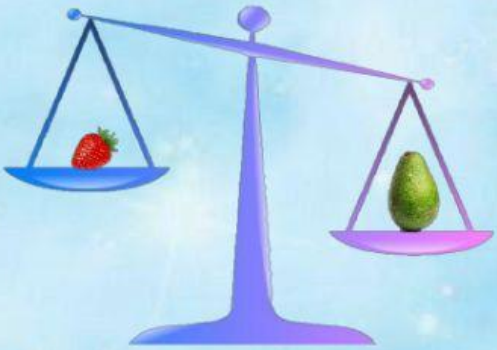

Busca 8 alimentos más, pésalos de dos en dos y encuentra el más pesado. Trabaja según este ejemplo (dibuja la balanza y escribe el enunciado).

- **La palta es <u>MÁS PESADA</u> que la fresa.**