اسم الطالب	.....	اليوم	.....	الصف	أول/.....
التاريخ	.....	المادة	رياضيات		

نوع الوقة	جماعي	**ثنائي**	**فردي**
الهدف من ورقة العمل	**يستطيع الطالب تمثيل الاعداد بطرائق مختلفة**		

* اكتب جملة الجمع المناسبة :

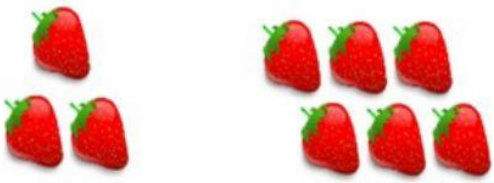

☐ + ☐ = ☐

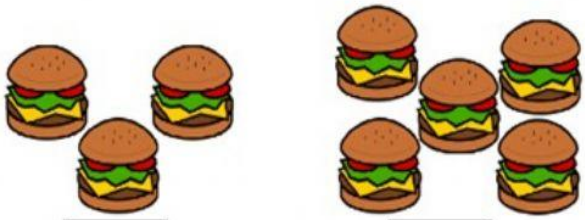

☐ + ☐ = ☐

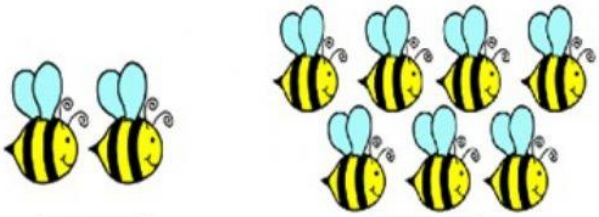

☐ + ☐ = ☐

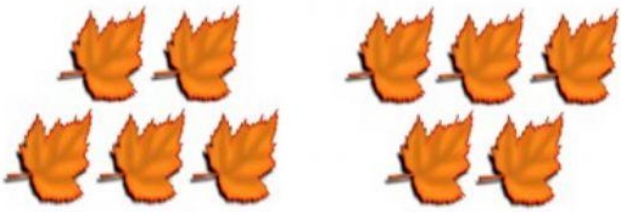

☐ + ☐ = ☐