¿Cúal es el resultado de cada suma?

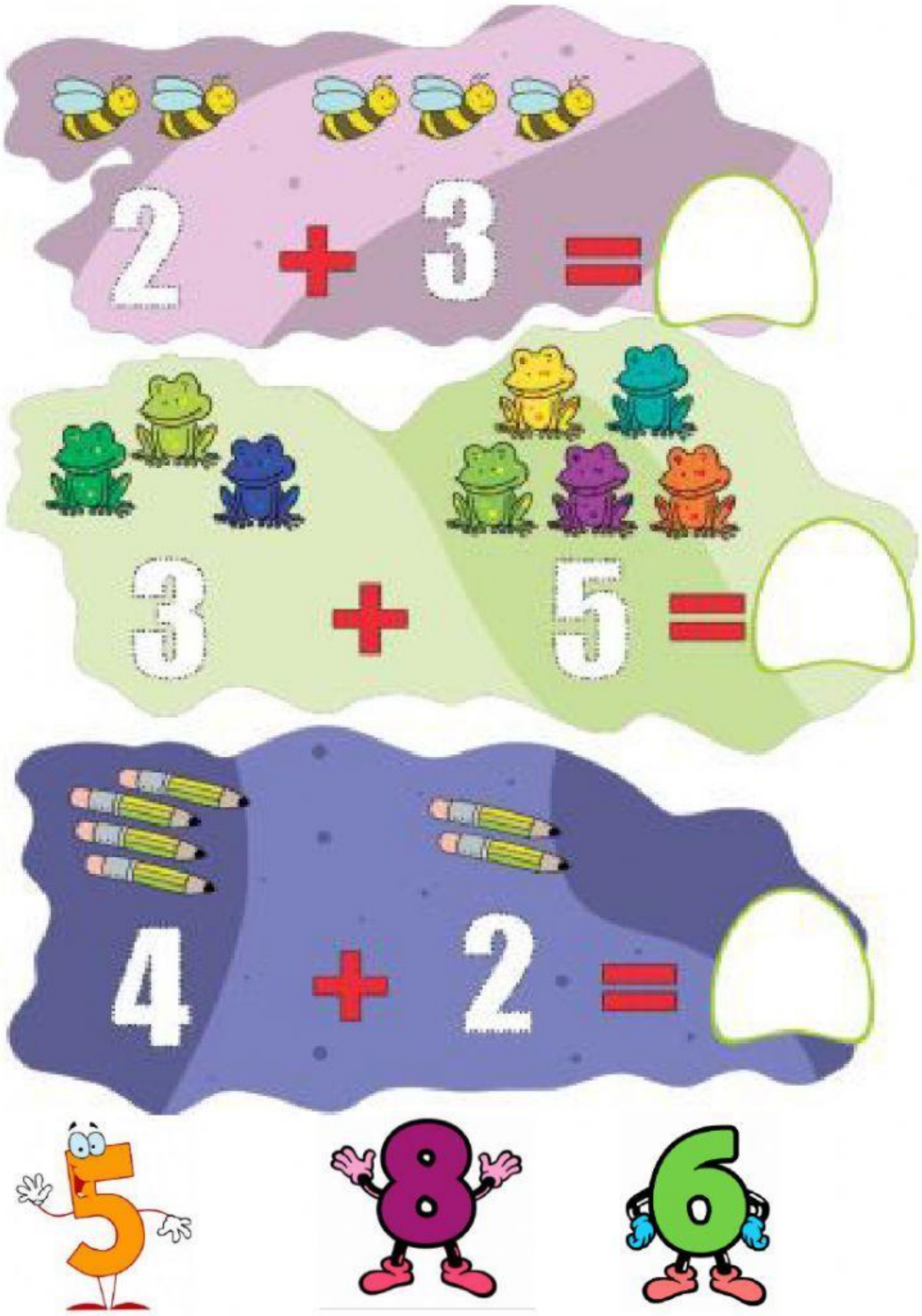