MATEMÁTICA

ACTIVIDAD PARATECER GRADO GENERAL DE EDUCACIÓN BÁSICA

Matemáticas Coordenadas en el plano

Nombre y apellidos: .....

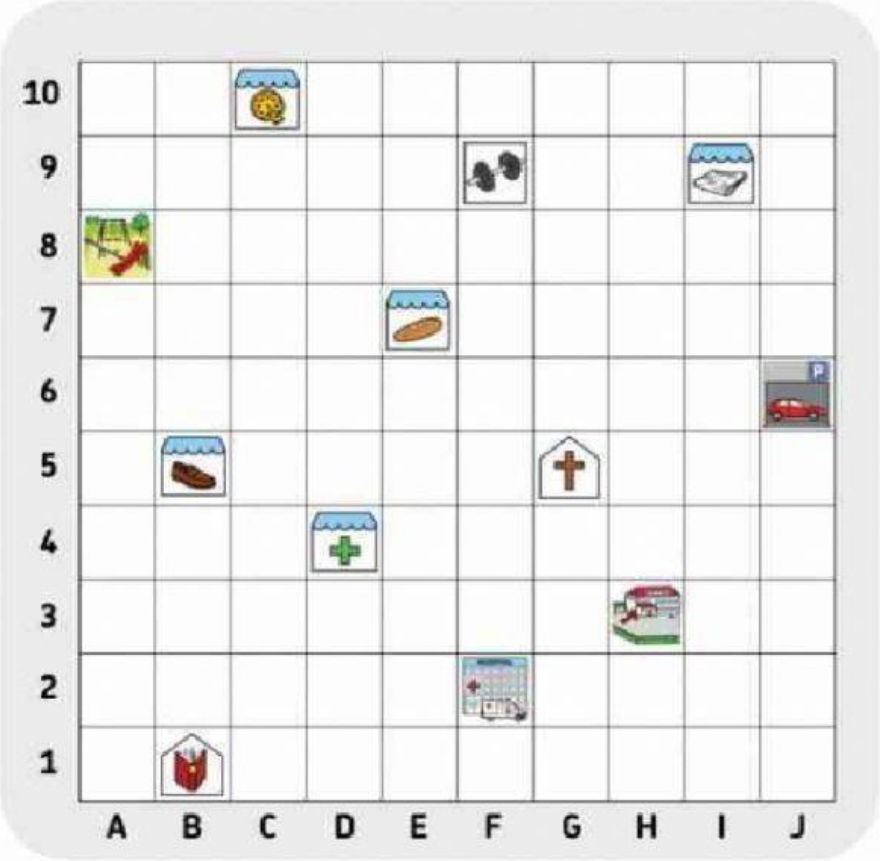

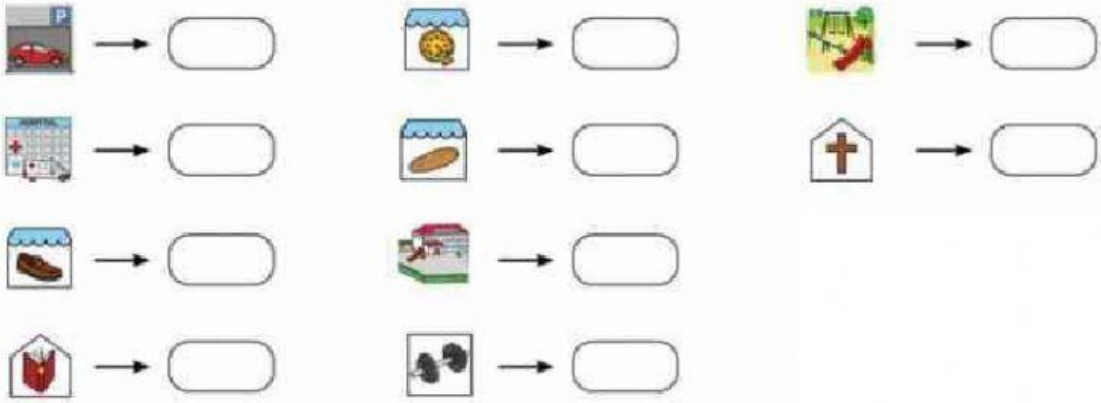

Indica las coordenadas de cada uno de los lugares:

Lcda. Gabriela Franco Campos