Actividad: Triángulos.

Área: Geometría **Grado: Quinto**

Nombre: **Fecha:**

1.

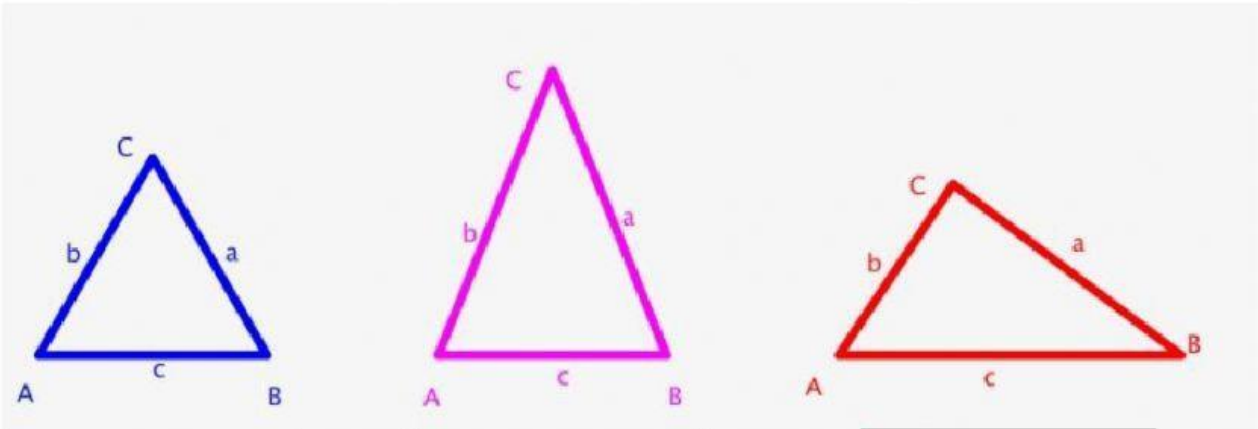

Nombra a cada triángulo según las medidas de sus lados:

2. Nombra a cada triángulo según las medidas de sus ángulos::

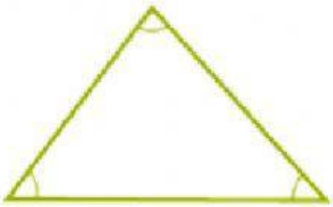

3 ángulos agudos

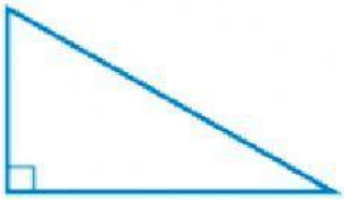

1 ángulo recto

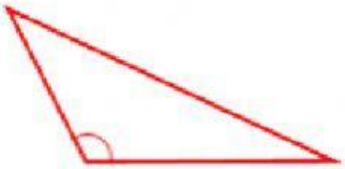

1 ángulo obtuso