Escribe para cada figura a qué grupo de invertebrado pertenece
molusco, equinodermo, artrópodo, esponja, celentéreo, lombriz

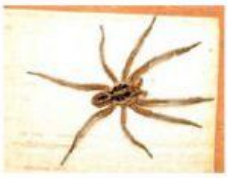	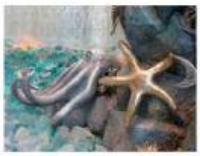	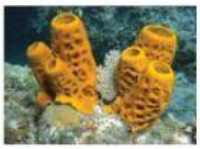	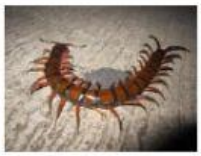
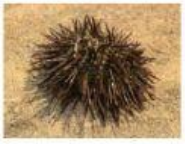	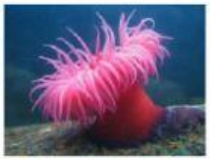	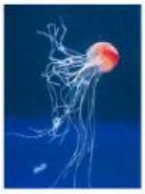	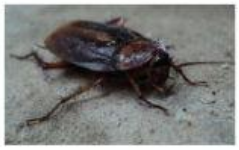
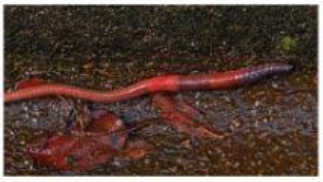	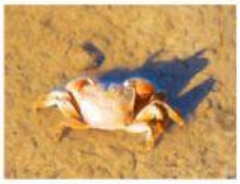	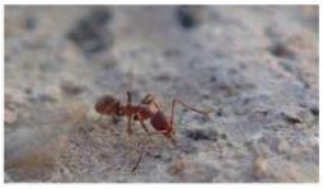	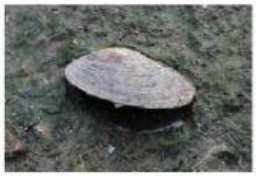
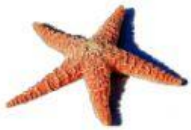	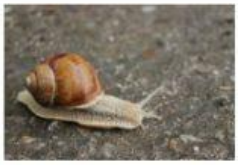	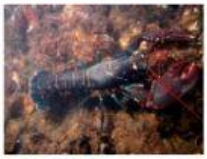	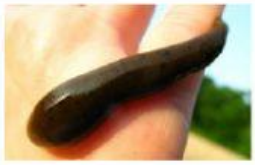
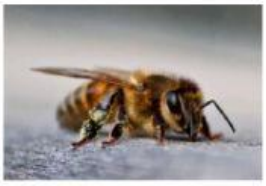			

https://es.liveworksheets.com/xx909165pt