PLANO CARTESIANO

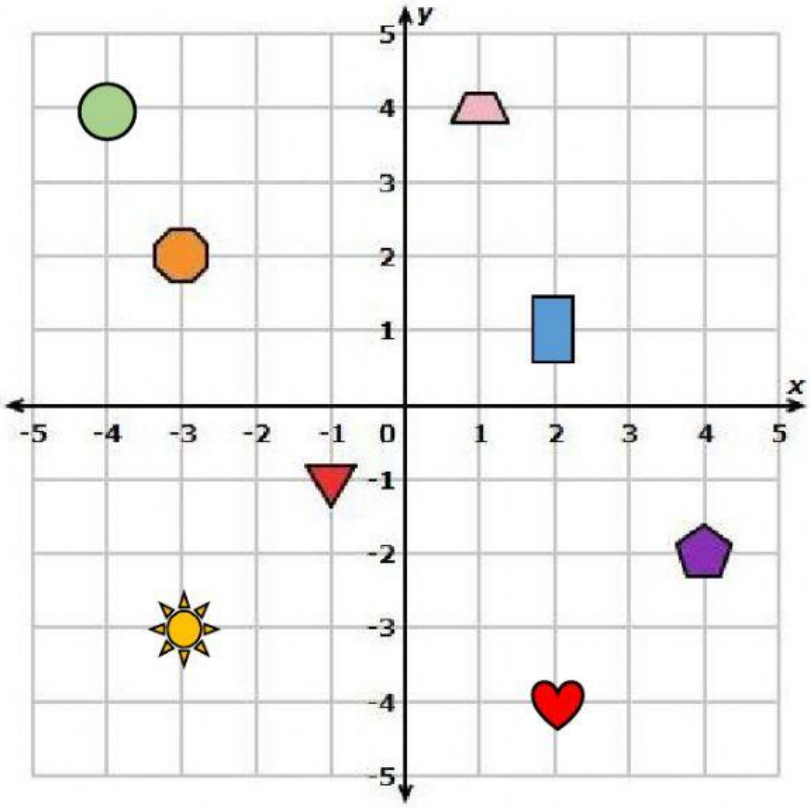

Observa detenidamente el plano cartesiano y escribe las coordenadas en las que se ubican cada una de las siguientes figuras.

(,)

(,)

(,)

(,)

(,)

(,)

(,)

(,)