Seño Noemí

¿En qué número está situado cada animal?

Cuenta y escribe el número que le corresponda a cada animal.

1	2	3		5	6	7		9	
11		13	14	15		17	18	19	
21	22		24	25	26		28		

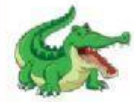 ☐ 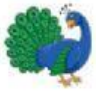 ☐ 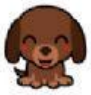 ☐ 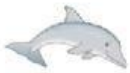 ☐ 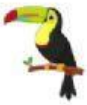 ☐

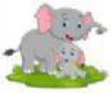 ☐ 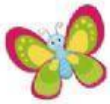 ☐ 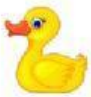 ☐ 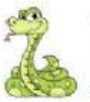 ☐