MATEMÁTICAS

D´JYM

Realiza las siguientes sumas:

3 + 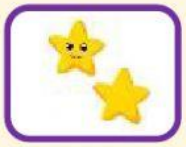

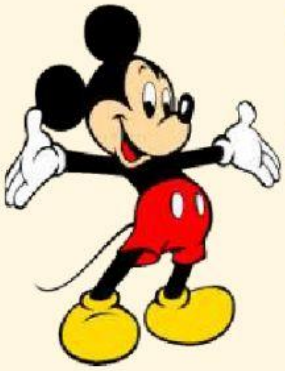

4 + 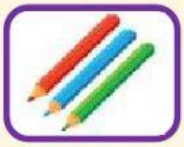

2 + 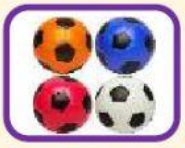

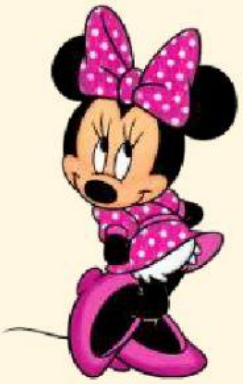

5 + 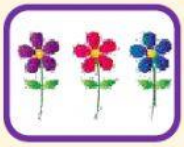

7 + 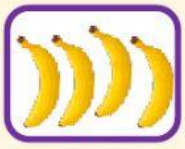

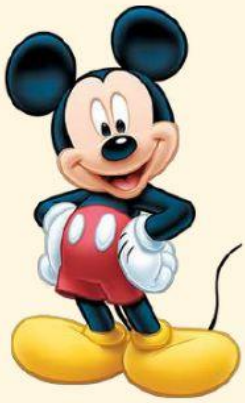

6 + 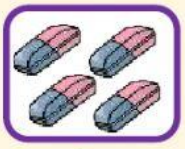

8 + 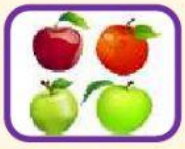

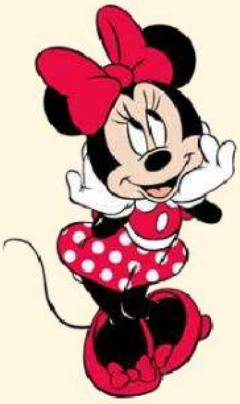

10 + 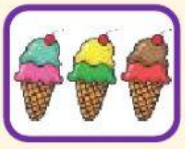

LIVEWORKSHEETS