COLOCA LAS REGLETAS DE LA DERECHA PARA HACER LOS MUROS DEL 4 , 5 Y 6 Y ESCRIBE SU EXPRESIÓN MATEMÁTICA

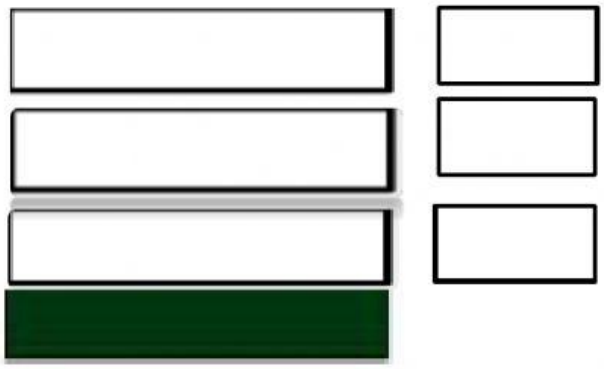

6

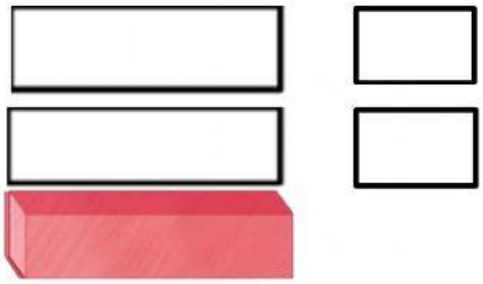

4

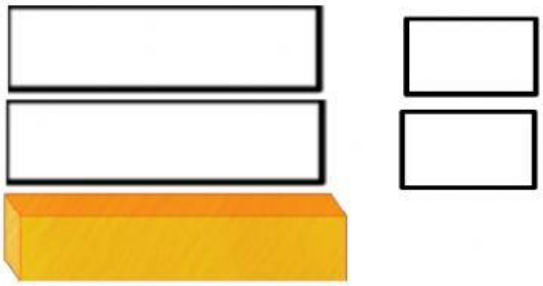

5

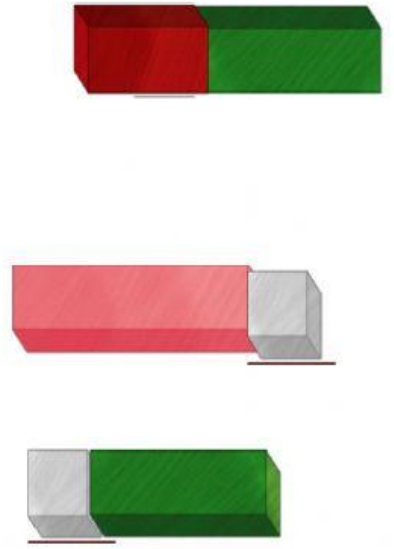

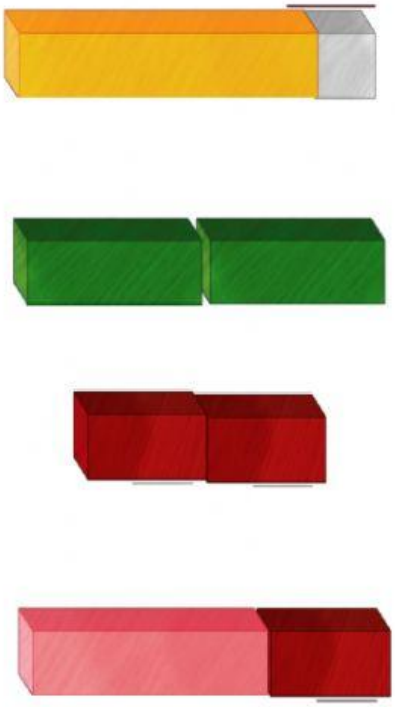