ehomeKids.com

Juntemos las bolsas

Cuenta los elementos de las bolsas y escribe el número que corresponde. Junta ambas cantidades y une con una flecha el resultado final.

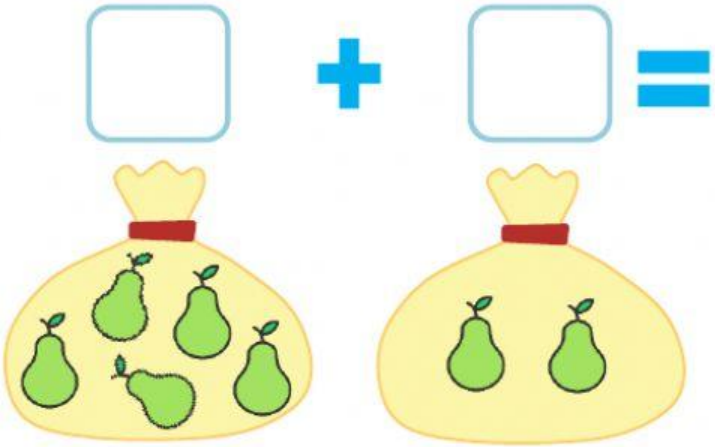

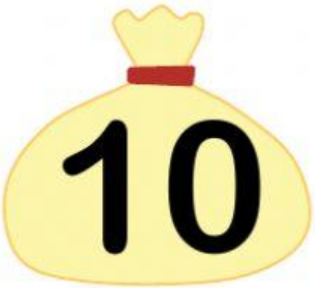

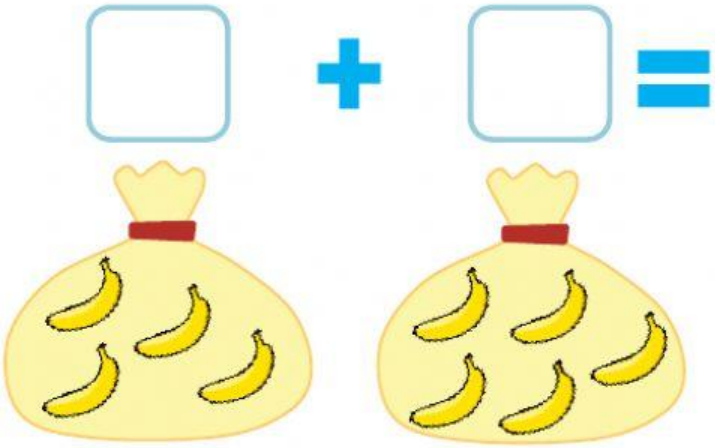

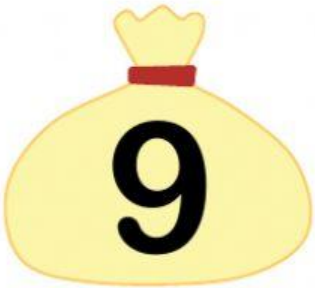

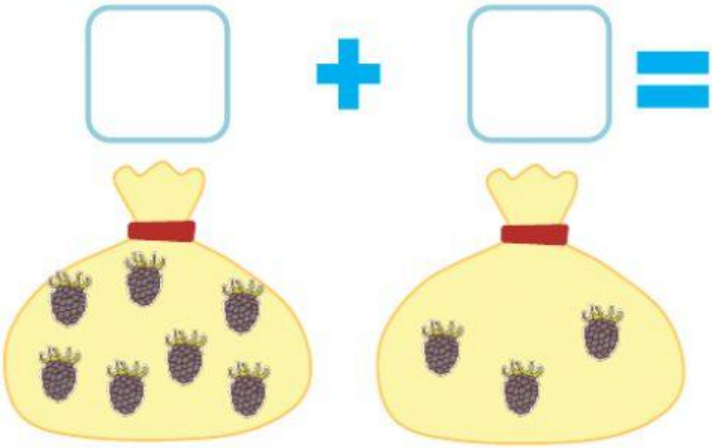

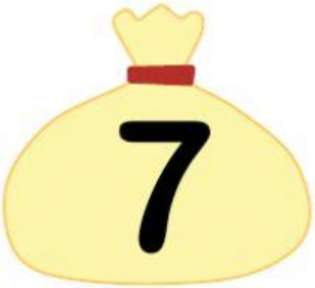

LIVEWORKSHEETS

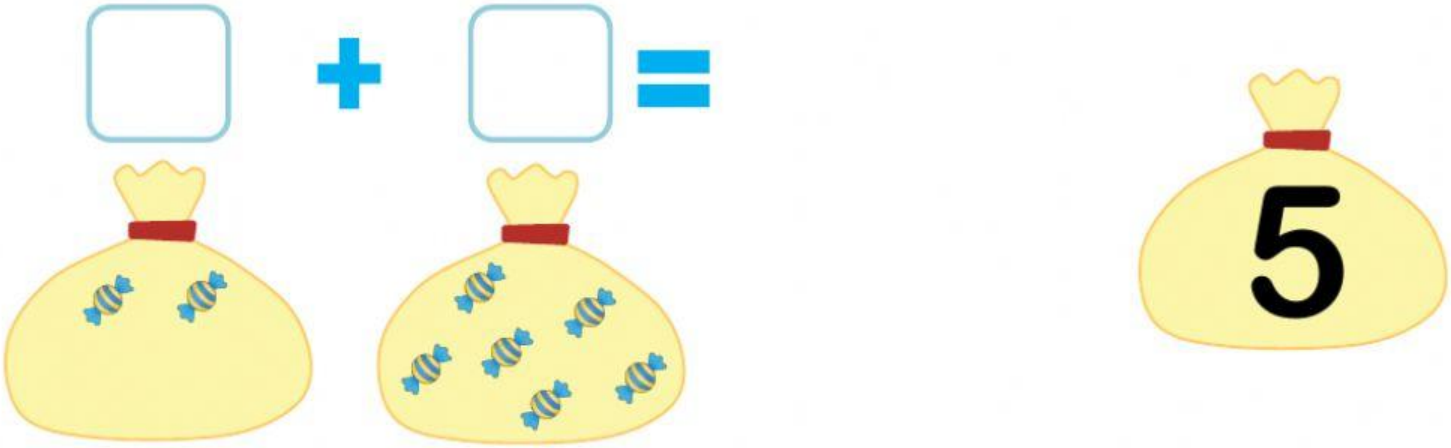

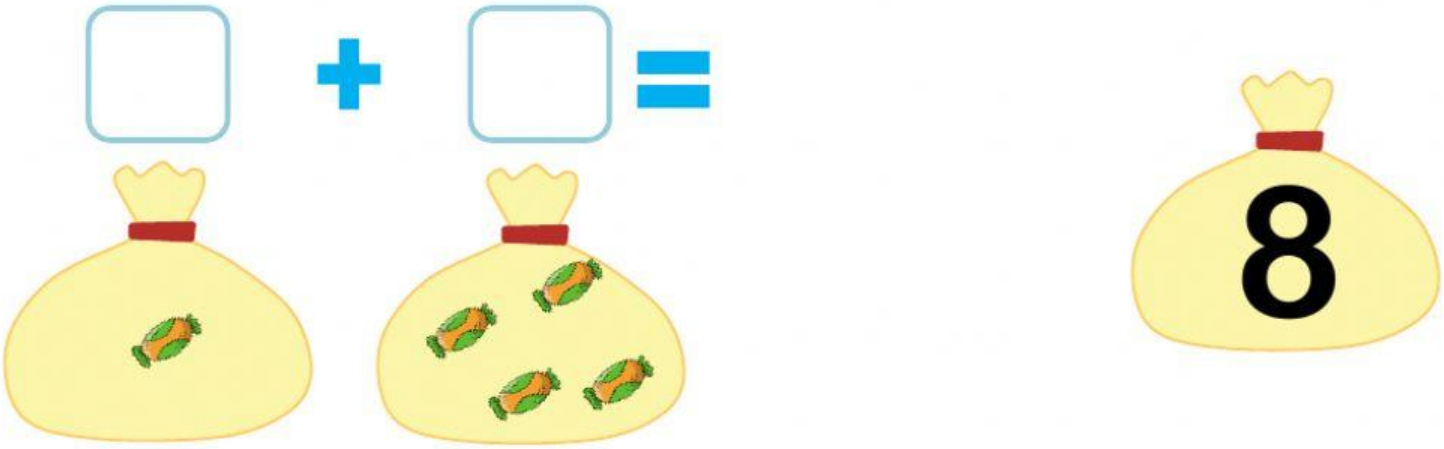

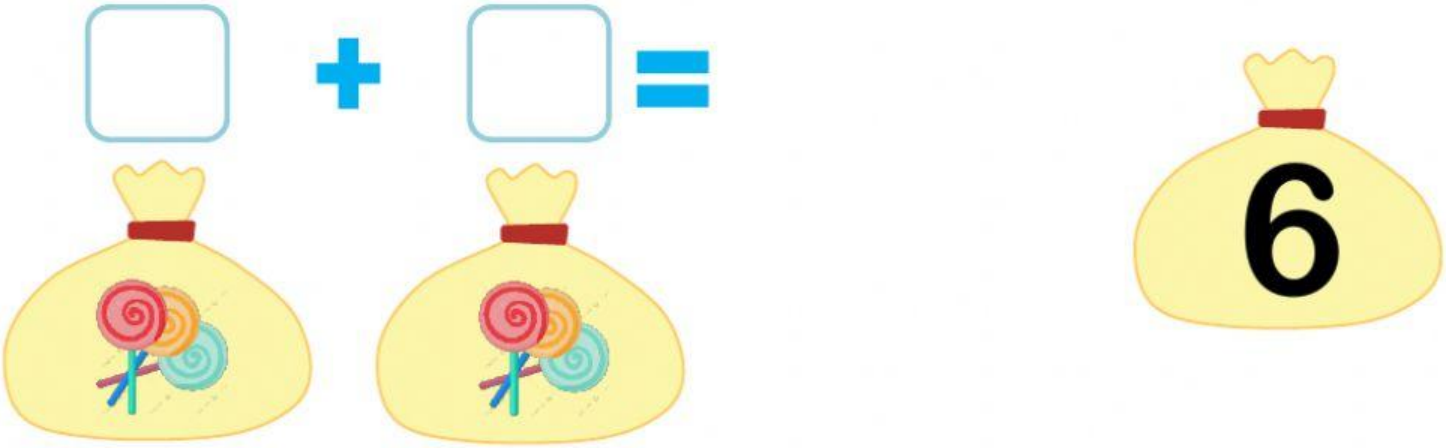

LIVEWORKSHEETS