

TALLER DE GEOMETRÍA

Juan Carlos Acevedo Giraldo


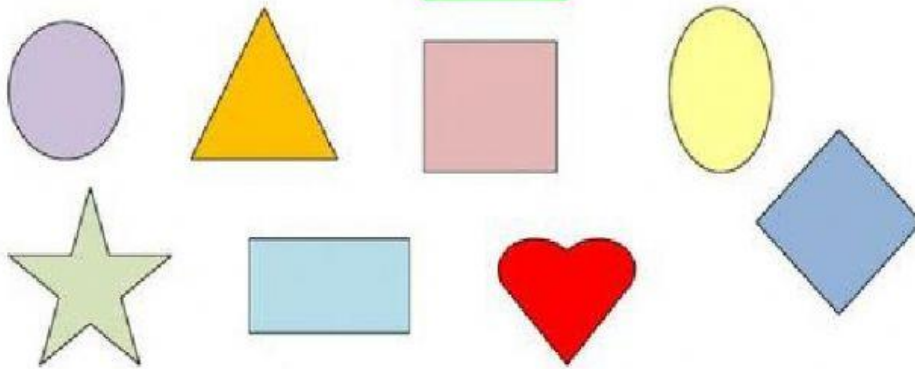
Antes de iniciar con la actividad observa el siguiente video.

Vídeo

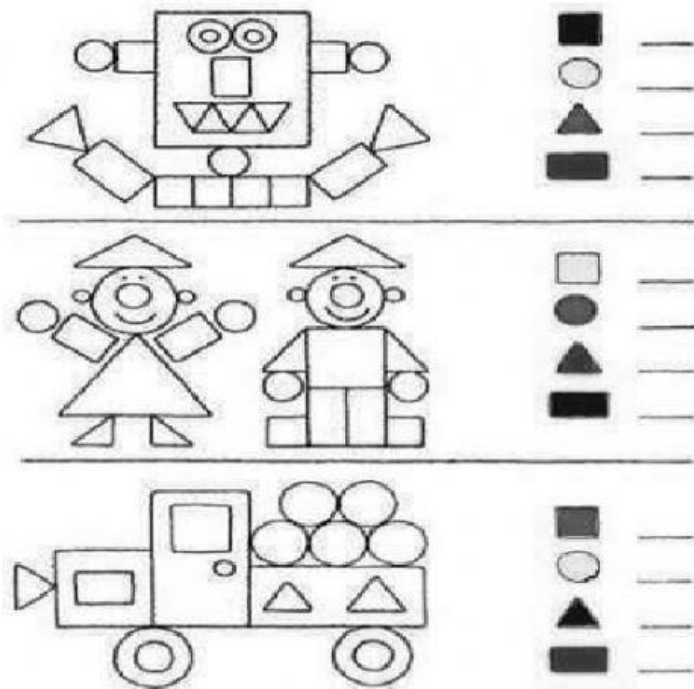
Instrucciones: arrastra las imágenes de la derecha y ubícalas en el lugar correcto a la izquierda.



Arrastra las figuras al lugar correcto



¿Cuántas figuras hay de cada una en cada imagen?



¿Cuáles figuras son iguales?

Une con una línea las figuras que son iguales.

