1.

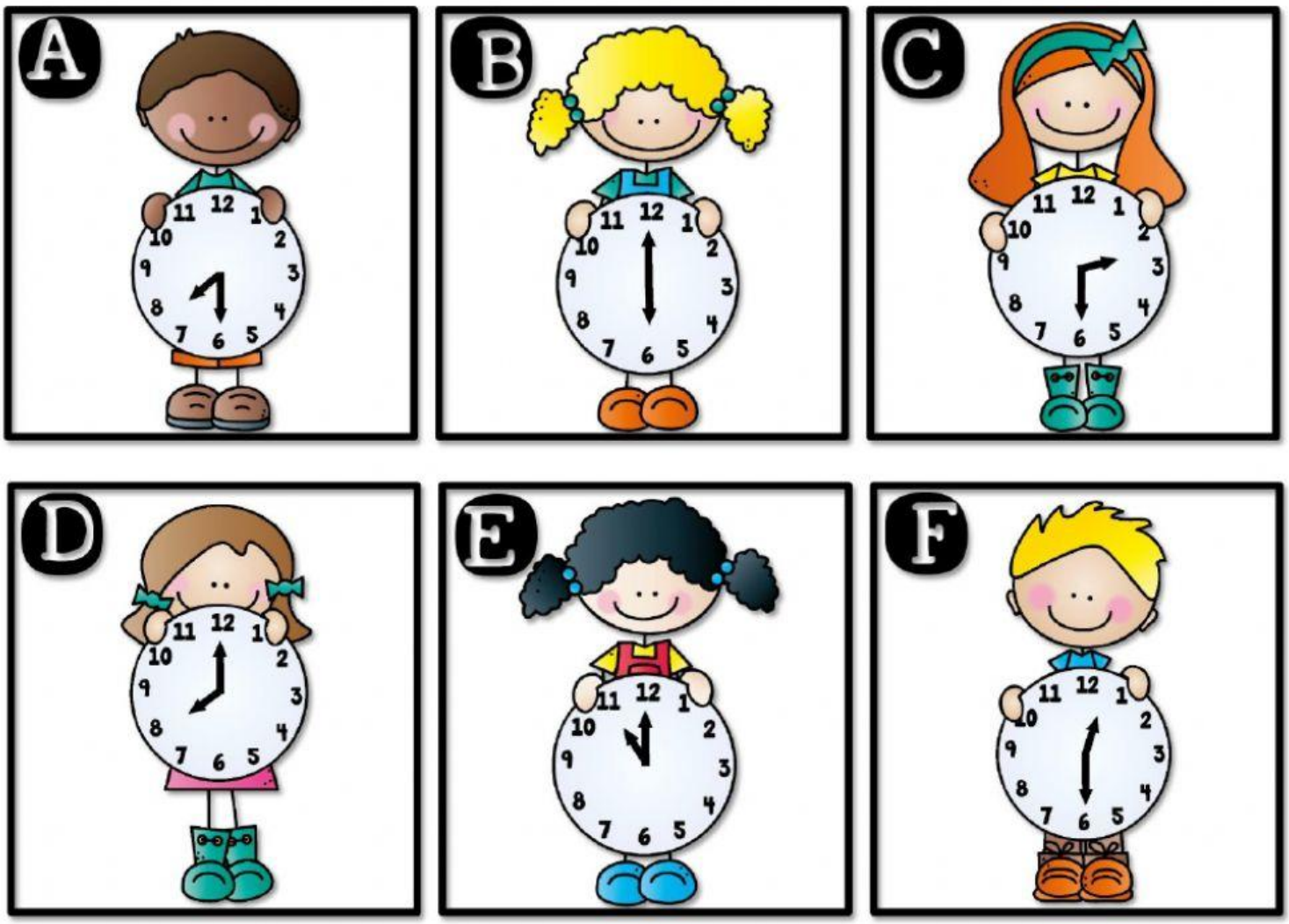

Arrastra la hora escrita hasta su reloj correspondiente

©Anna Brantley 2015

Son las once en punto	Son las doce y media
Son las ocho en punto	Son las seis en punto
Son las siete y media	Son las dos y media

2.

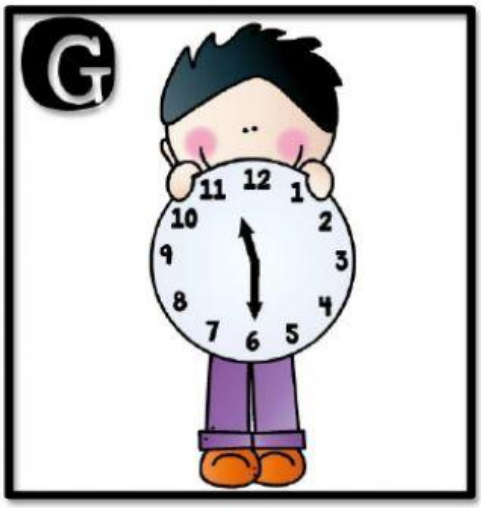

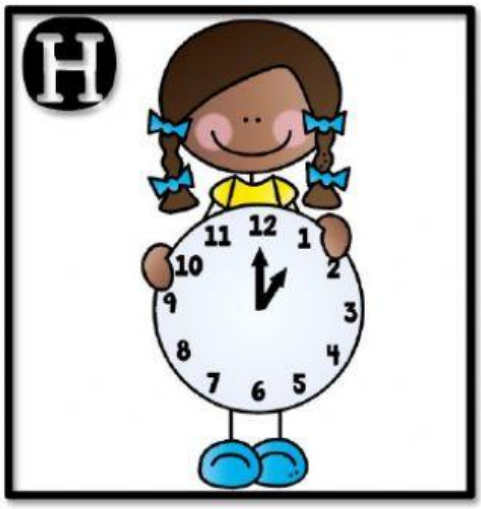

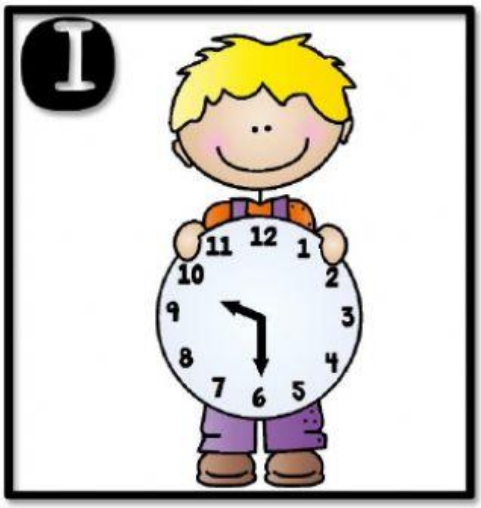

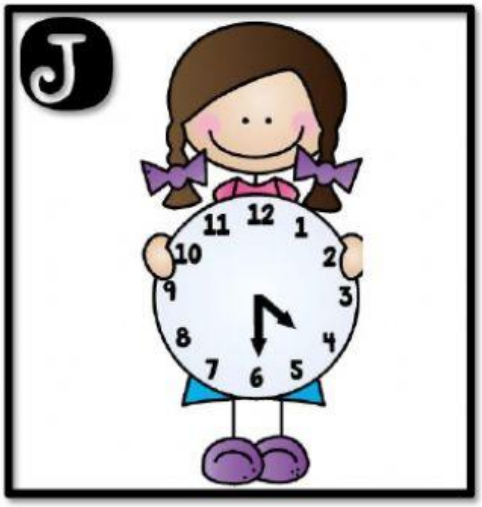

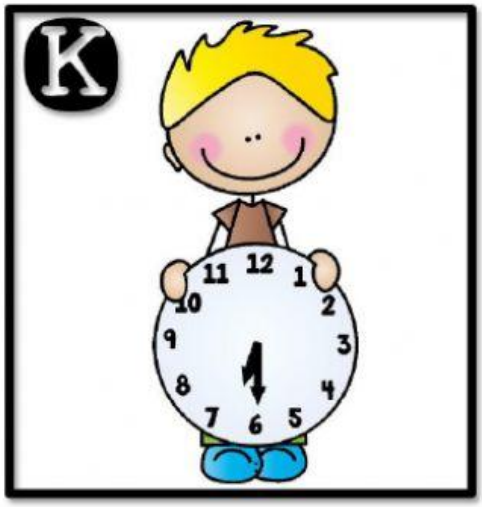

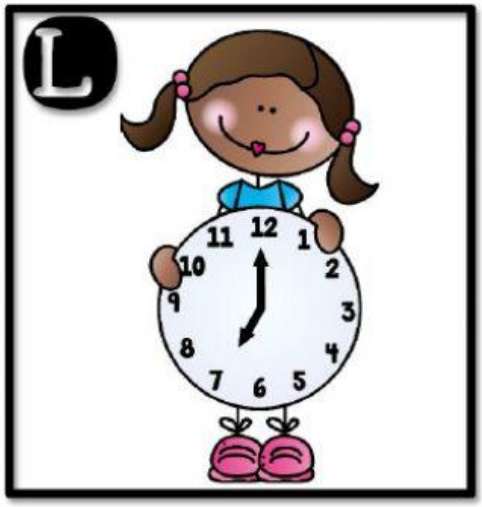

Une con flechas

Son las nueve y media

Son las once y media

Son las una en punto

©Anna Brantley 2015

Son las cuatro y media

Son las siete en punto

Son las seis y media

3. Escribe y une con flechas

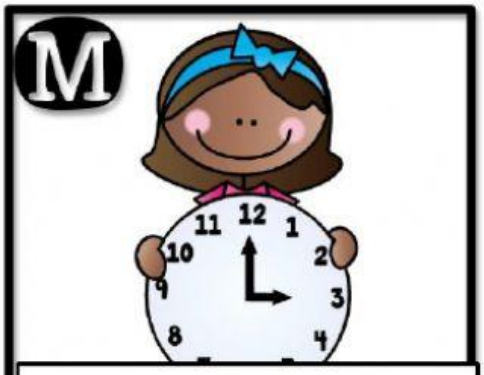

Son las _____

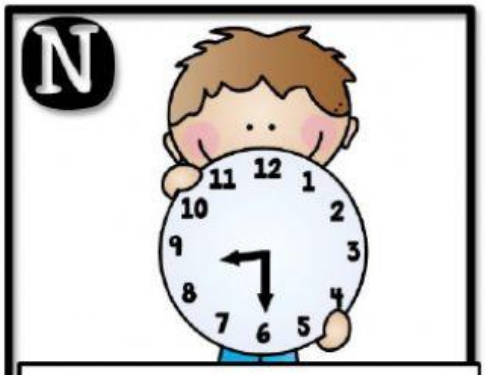

Son las _____

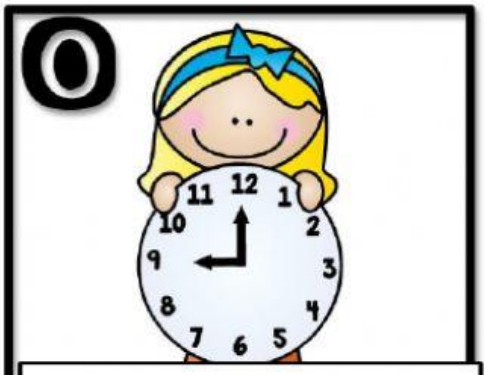

Son las _____

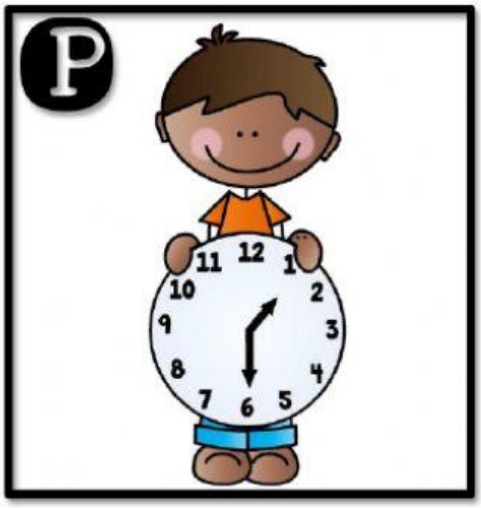

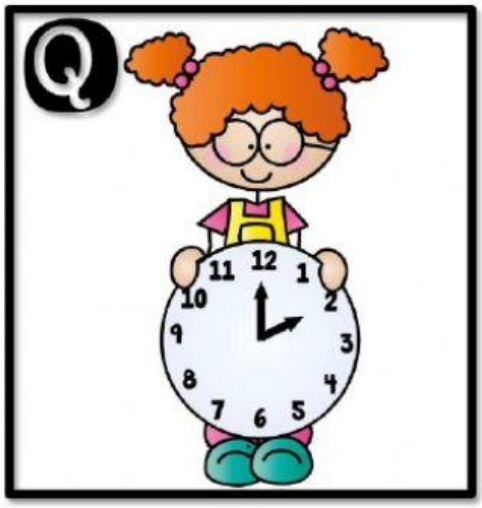

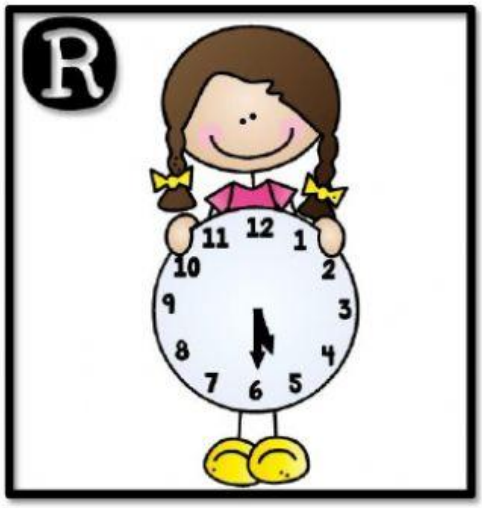

©Anna Brantley 2015

Son las una y media	**Son las cinco y media**	**Son las dos en punto**