NUMERACIÓ I ÀBAC FINS AL 10 000

1. Fixa't en l'exemple i escriu el nombre representat a cada àbac.

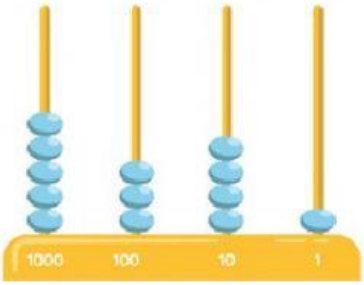

5341

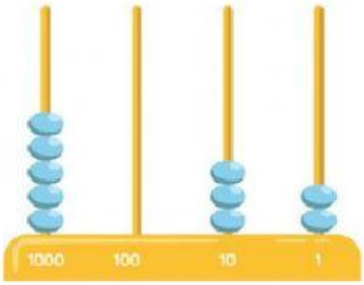

- - - -

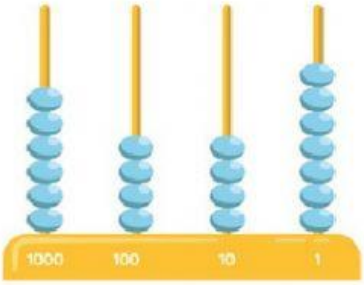

- - - -

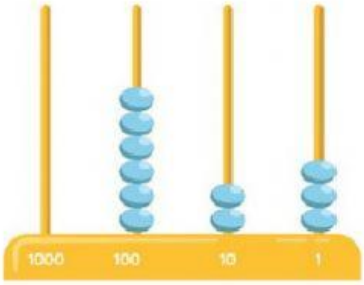

- - - -

2. Omple els espais blancs i completa les sèries.

3507 — 3508 — ( ) — ( ) — ( ) — ( )

6943 — 6942 — ( ) — ( ) — ( ) — ( )

LIVEWORKSHEETS

3. Escriu el nombre que completa cada sèrie.

anterior

- - - - ← ◯ ← ◯ ← 3454 ← 3455 ← 3456

següent

4279 → 4280 → 4281 → ◯ → ◯ → - - - -

4. Completa les sèries.

a) De 10 en 10:

8041 8031 ◯ ◯ ◯

b) De 100 en 100:

745 845 ◯ ◯ ◯

c) De 1 000 en 1 000:

1217 2217 ◯ ◯ ◯

LIVEWORKSHEETS