# Таємниці множення

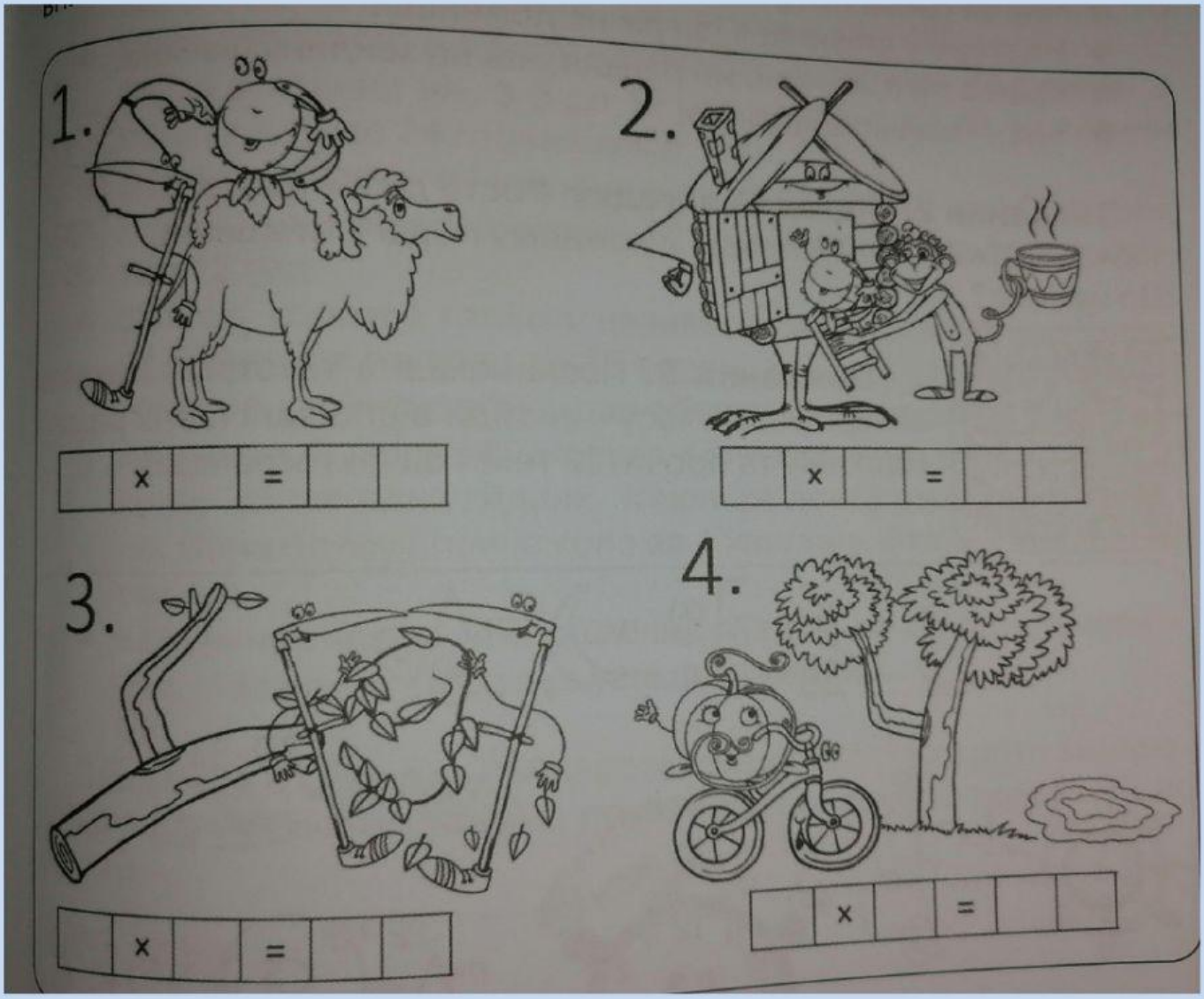

***Розглянь малюнки. Склади вирази на множення, впиши їх у комірках.***

LIVEWORKSHEETS