REPASO TEMA 3 MATEMÁTICAS 1º

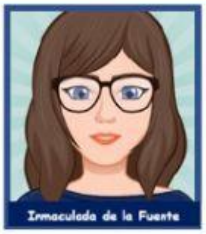

¿Dónde hay una decena? Marca.

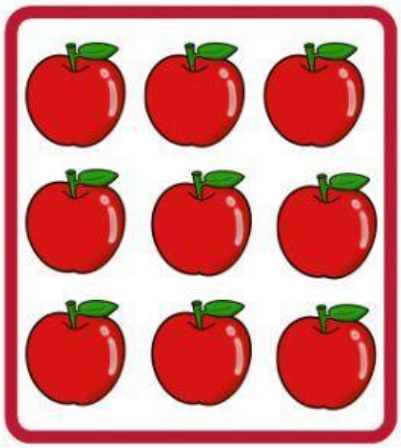

☐

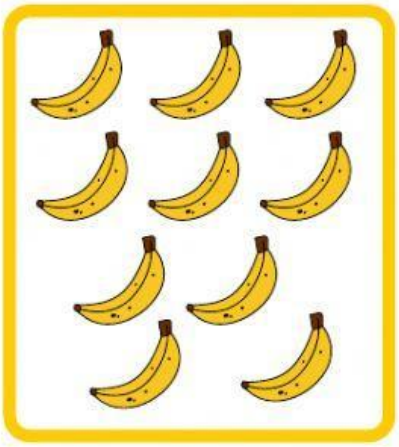

☐

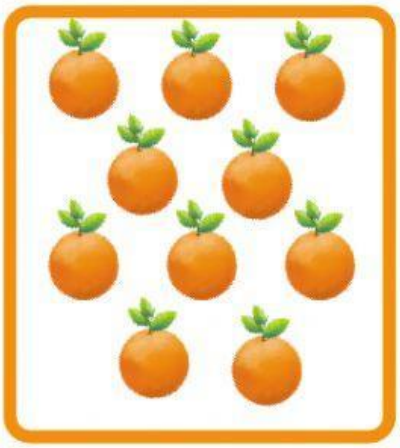

☐

Completa los números que faltan..

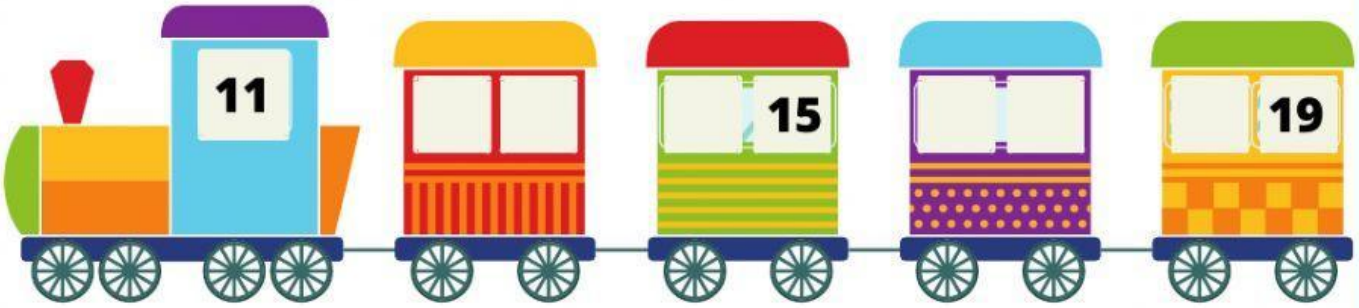

Completa..

17 = ☐ decena y ☐ unidades

13 = ☐ decena y ☐ unidades

18 = ☐ decena y ☐ unidades

LIVEWORKSHEETS

Escribe el número anterior y el posterior.

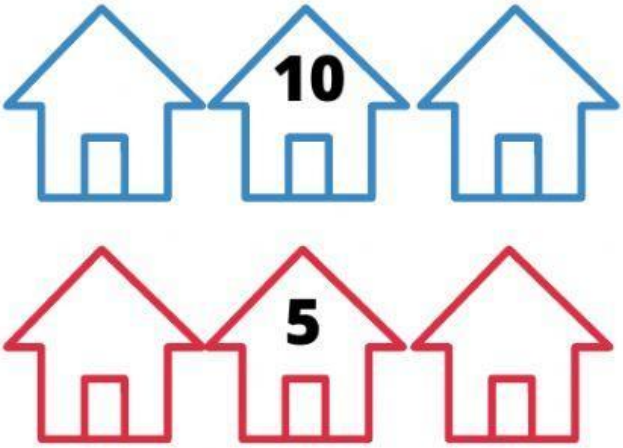

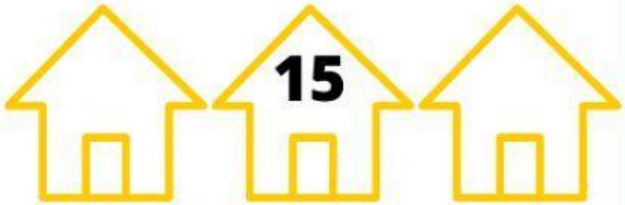

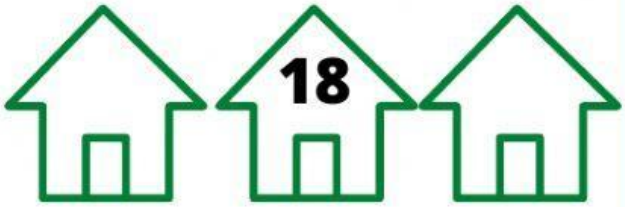

¡Vamos a sumar!

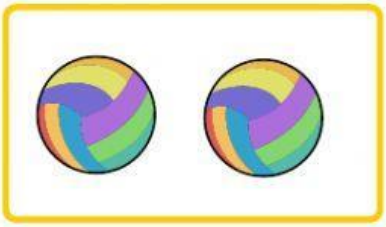

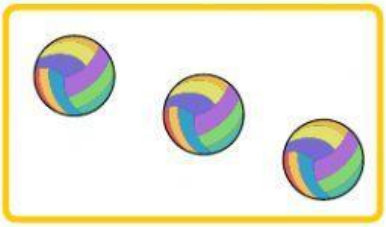

☐ + ☐ = ☐

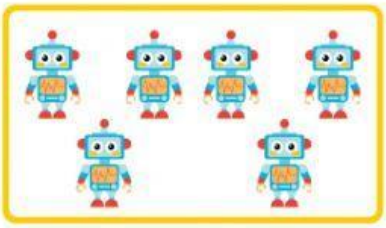

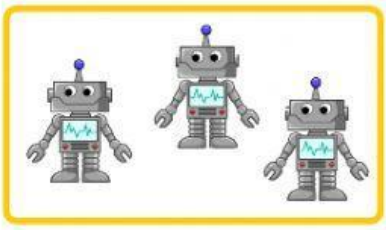

☐ + ☐ = ☐

¡¡¡BIEN HECHO!!!

LIVEWORKSHEETS