Actividad

1.

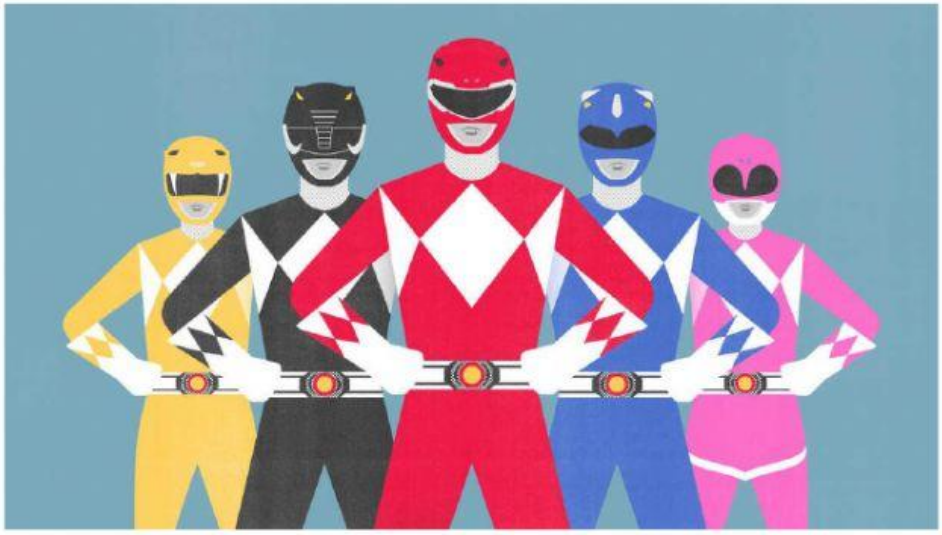

Observa los siguientes pictogramas y completa la tabla de conteo:

POWER RANGERS	CANTIDAD	TOTAL
ROJO	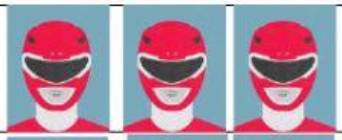	
NEGRO	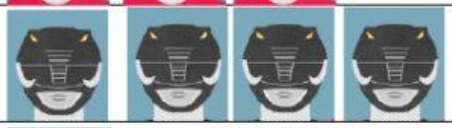	
AZUL	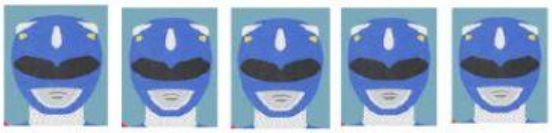	
ROSADO	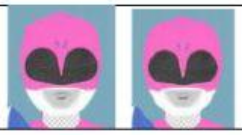	
AMARILLO	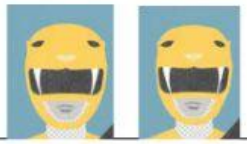	

LIVEWORKSHEETS

Responde las siguientes preguntas:

1. ¿Cuál es el Powers ranger que más se repite? _____

2. ¿Cuántos Powers ranger hay en total? _____

3. La cantidad en esta tabla se representa por medio de _____

LIVEWORKSHEETS