1.

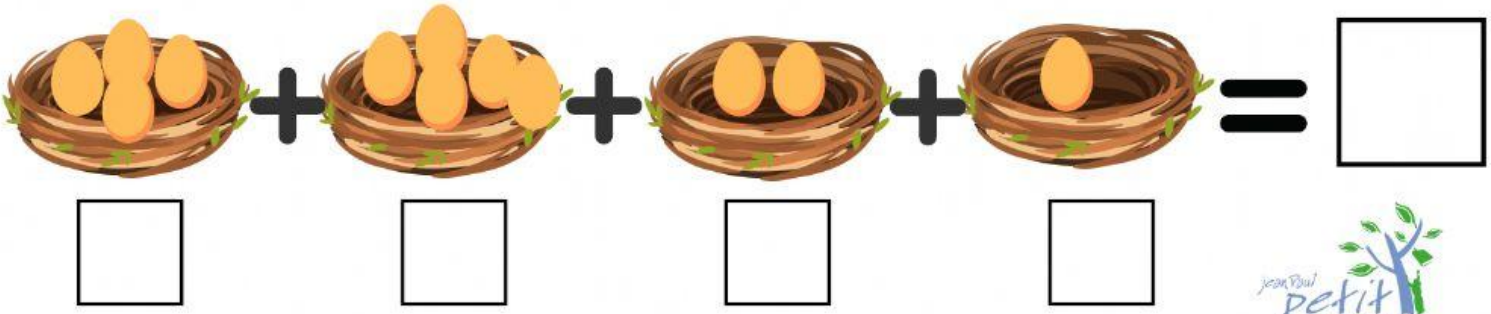

Cuenta la cantidad de huevos y anota el número, después escribe el total de huevos

2. VAMOS A CONTAR Y COMPLETAR CON LOS NÚMEROS QUE FALTAN

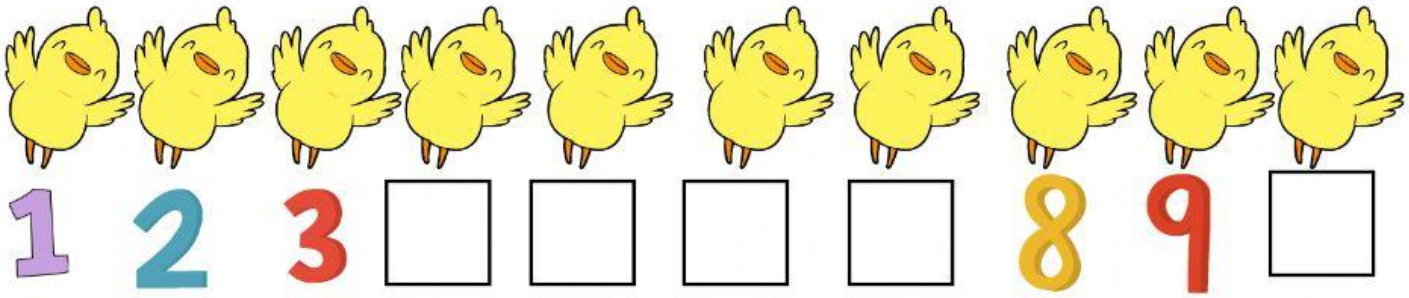

1 2 3 ☐ ☐ ☐ ☐ 8 9 ☐

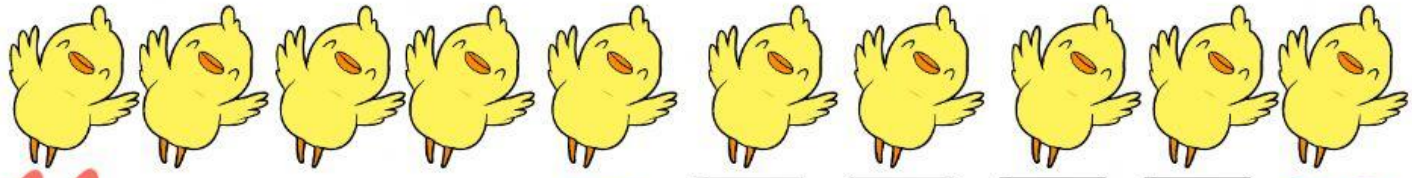

11 ☐ ☐ ☐ 15 ☐ ☐ ☐ ☐ 20

LIVEWORKSHEETS

3.

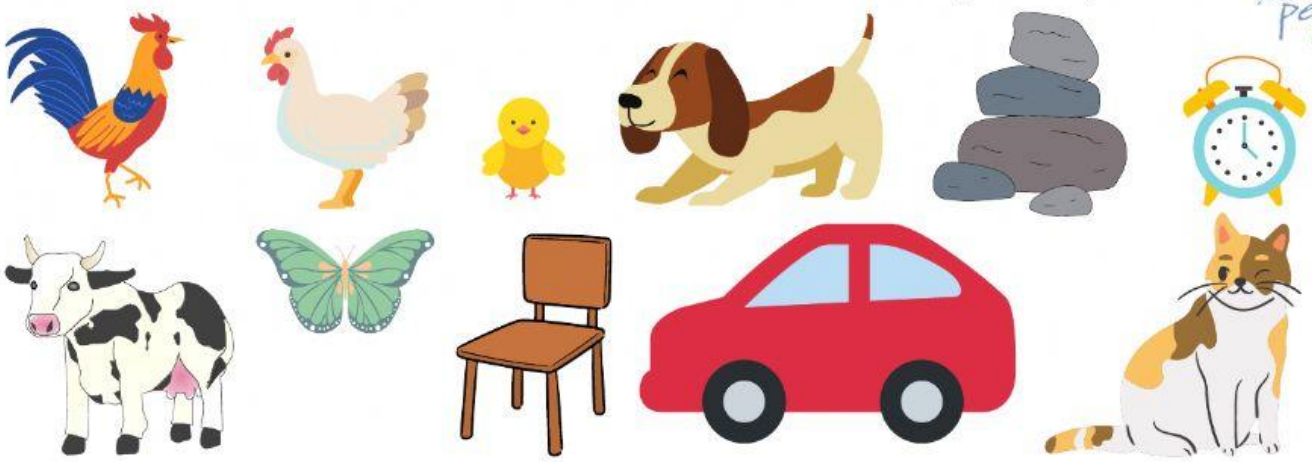

Como vimos en clase, los seres vivos, selecciona solo aquellos que si sean

4.

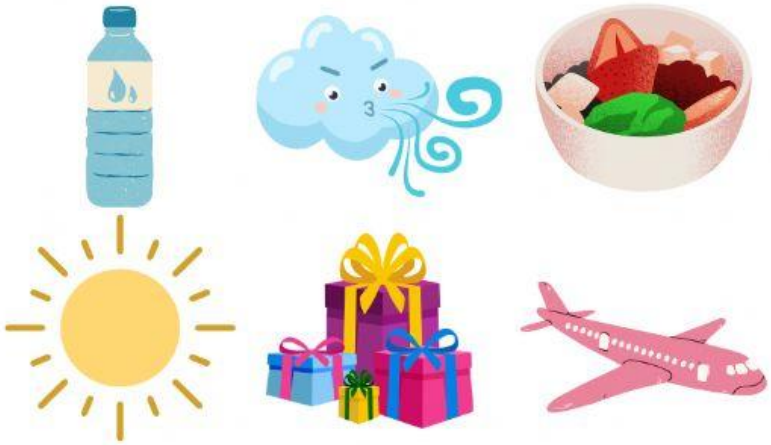

Selecciona lo que necesita un ser vivo, para vivir.

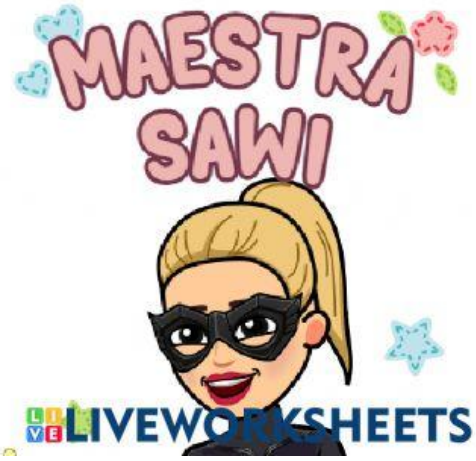