1- Completa la tabla.

Figura	Nombre	Nº de lados	Nº de vértices
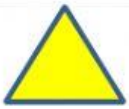			
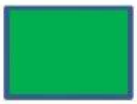			
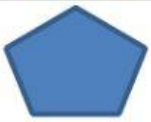			
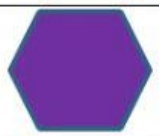			
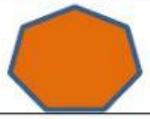			
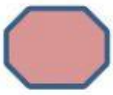			

¿Qué figuras son polígonos? Escribe la palabra <u>Si o No</u> debajo de cada figura.

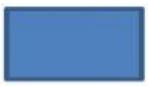	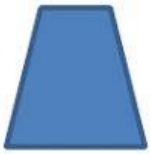	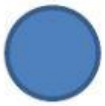	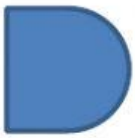	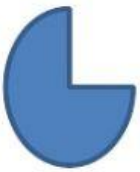	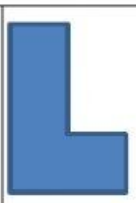