2	Mo	Di	Mi	Do	Fr
in der ersten Stunde		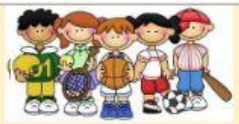			
in der zweiten Stunde			$\frac{3}{8}+\frac{6}{4}$		
in der dritten Stunde		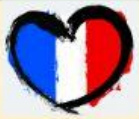			
in der vierten Stunde				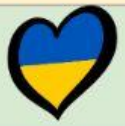	
in der fünften Stunde					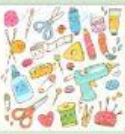
in der sechsten Stunde	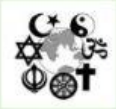				

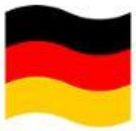
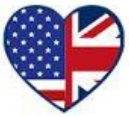
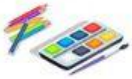

Wann hast du ...?

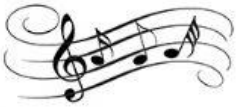
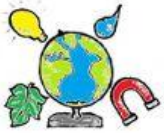
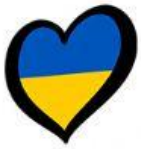

LIVEWORKSHEETS