Profesora Gema Pérez Araya
Profesora Carolina Guzmán Torres

Escribe la cantidad que representan los billetes y monedas de nuestro país

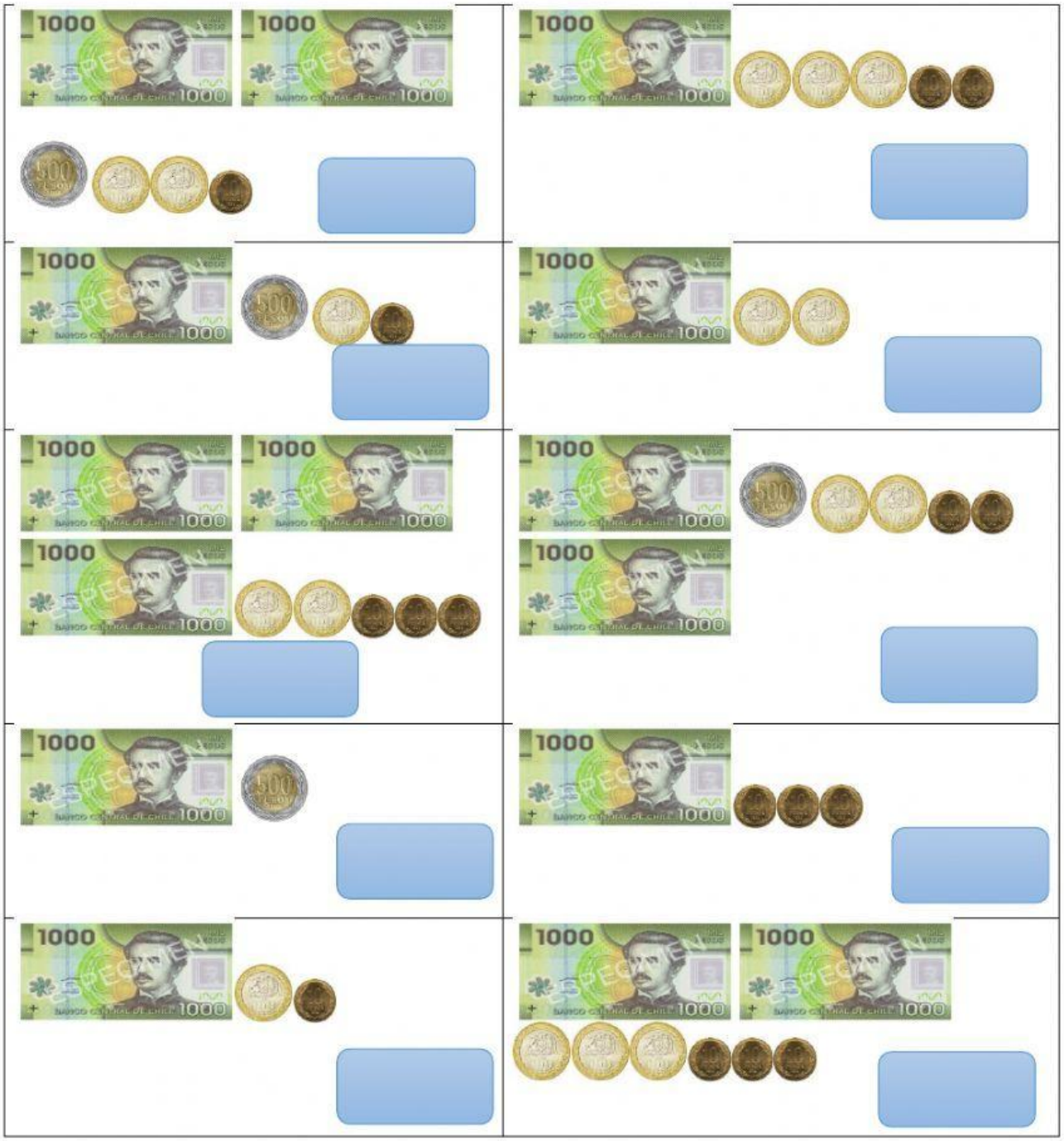