NOMBRE: _____

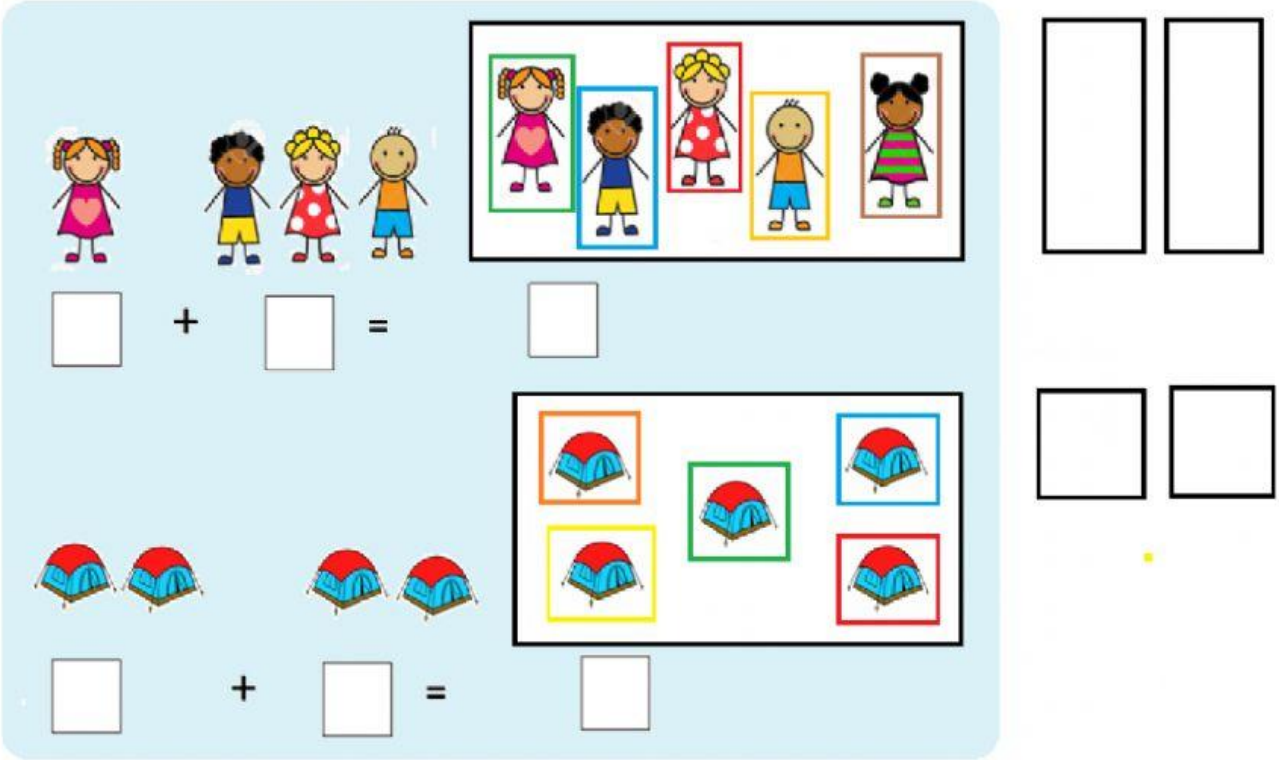

Resuelve las sumas para saber cuántos excursionistas y cuántas tiendas de campaña hay. SACA DEL CUADRO EL DIBUJO QUE SOBRE PARA QUE LA SUMA SEA CORRECTA.

NURIA V. DE B.