Comprobación de conocimientos
Desarrollo del pensamiento lógico
PARVULOS
Modulo II

Marca la imagen que compete el patrón.

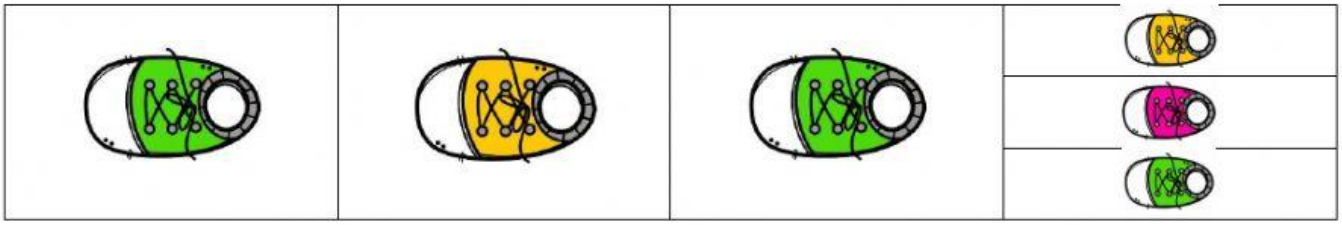

Marca el número que representa cada conjunto.

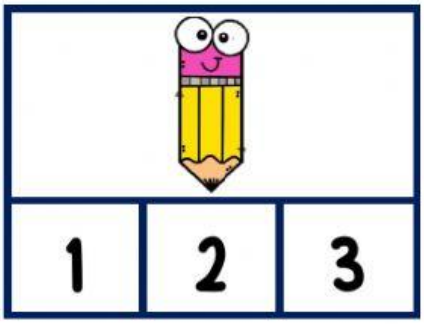

| 1 | 2 | 3 |
|---|---|---|

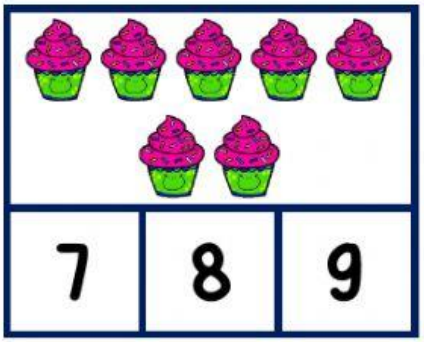

| 7 | 8 | 9 |
|---|---|---|

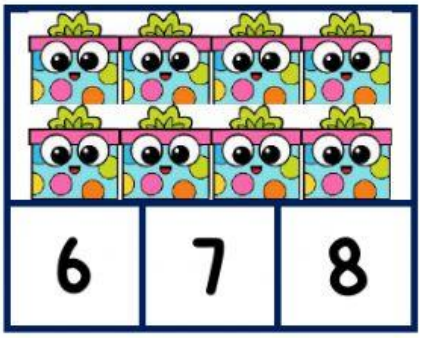

| 6 | 7 | 8 |
|---|---|---|

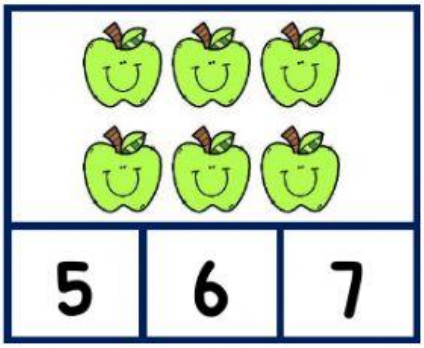

| 5 | 6 | 7 |
|---|---|---|

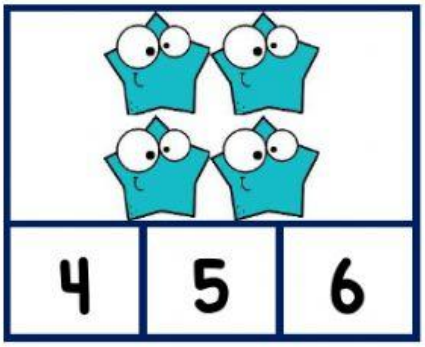

| 4 | 5 | 6 |
|---|---|---|

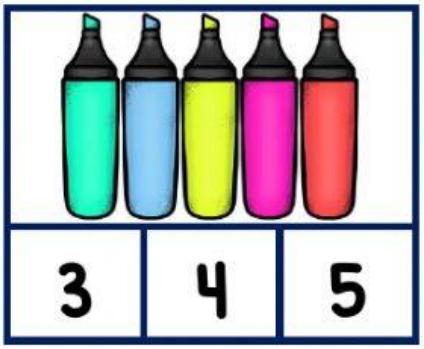

| 3 | 4 | 5 |
|---|---|---|

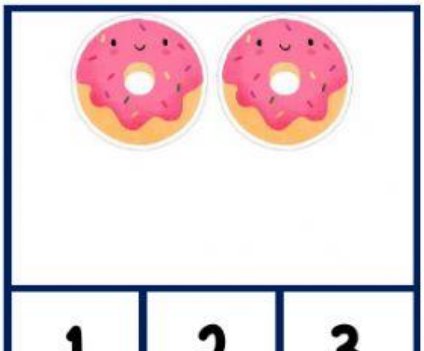

| 1 | 2 | 3 |
|---|---|---|

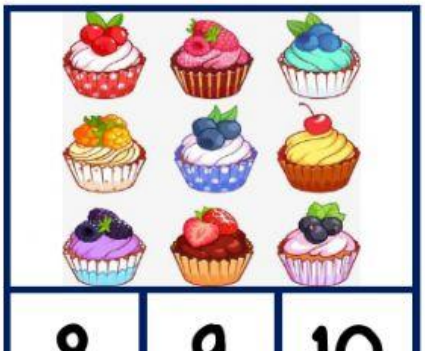

| 8 | 9 | 10 |
|---|---|---|

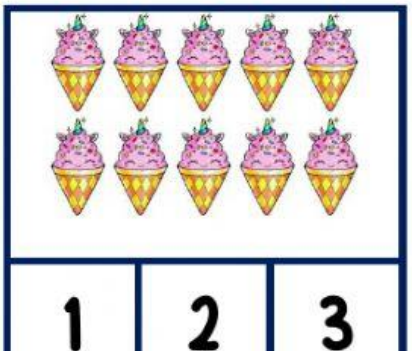

| 1 | 2 | 3 |
|---|---|---|

LIVEWORKSHEETS

Ordena los zapatos desde el más pequeño hasta el más grande. Arrastra las imágenes

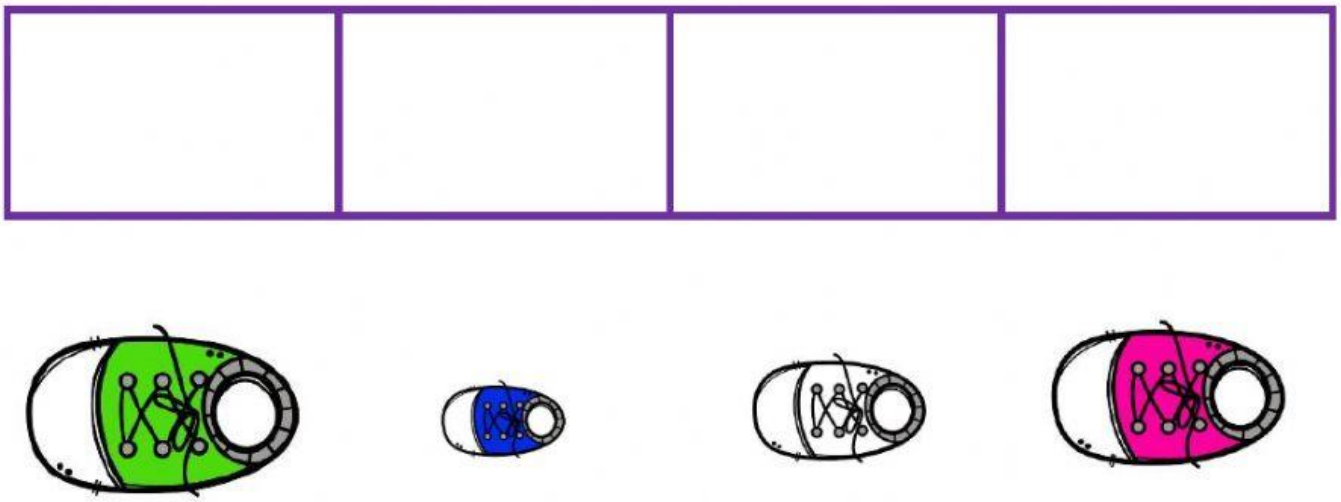

Resuelve las siguientes sumas. Arrastra la respuesta

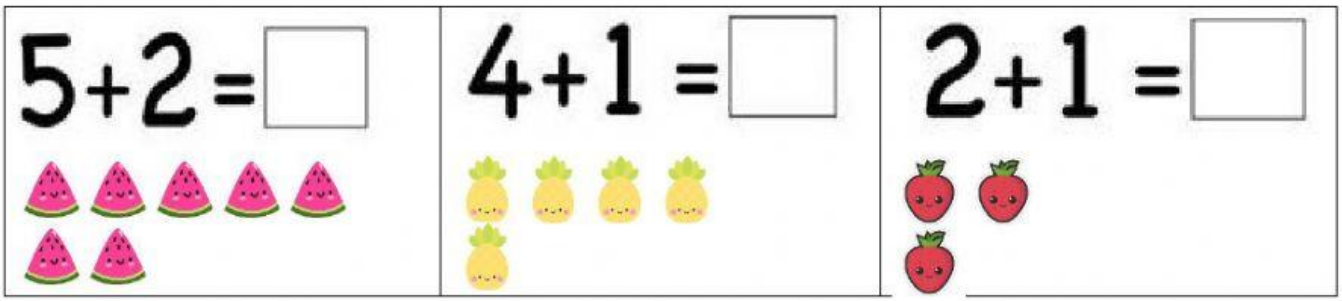


2 3 5 6 7

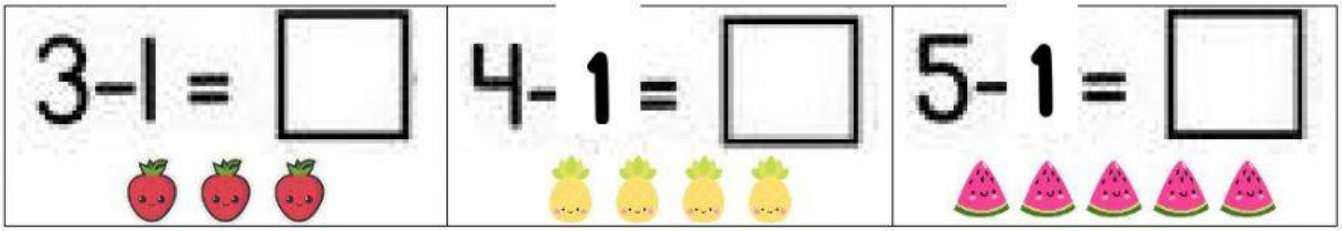

Resuelve las siguientes restas. Arrastra la respuesta

2 3 4 5 6 7 8

LIVEWORKSHEETS