	DISEÑO DEL SERVICIO	Código: M2-FOR07
		Versión: 01
		Fecha: 01/01/2022
	EJERCICIO DE DESARROLLO DE COMPETENCIAS	Página 1 de 1

ÁREA: Matemáticas	ASIGNATURA: Matemáticas

PERIODO: Segundo	CURSO: Primero	FECHA	D	M	A

DOCENTE: Cristina Gutiérrez / Yisell Bazo		
Puntaje total:	Puntos obtenidos:	Evaluación:

NOMBRE DEL ESTUDIANTE: _____

TEMA: Figuras, patrón y secuencia.

2.

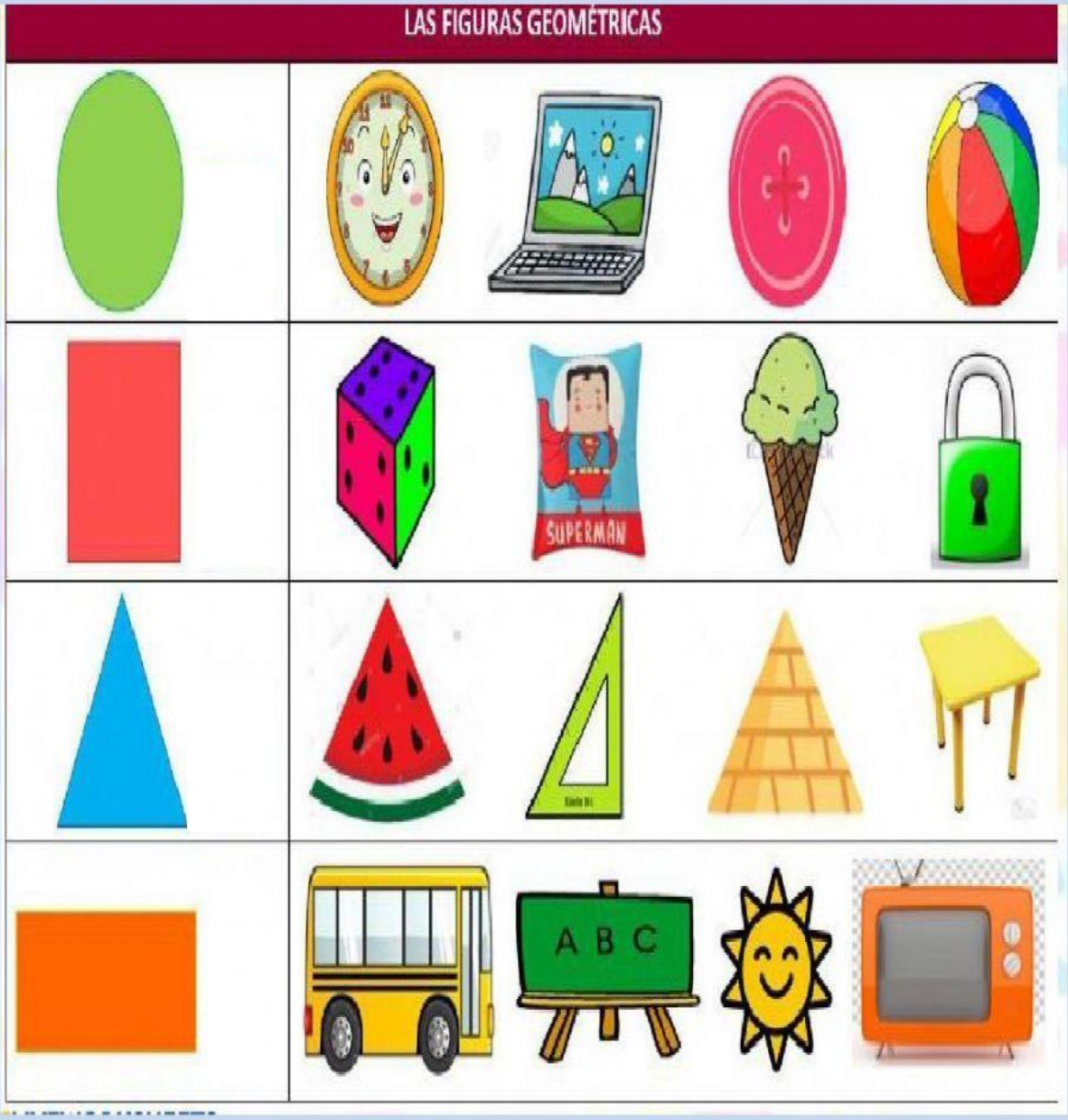

Observa la imagen y marca las figura geométricas según su forma.

LIVEWORKSHEETS

2.

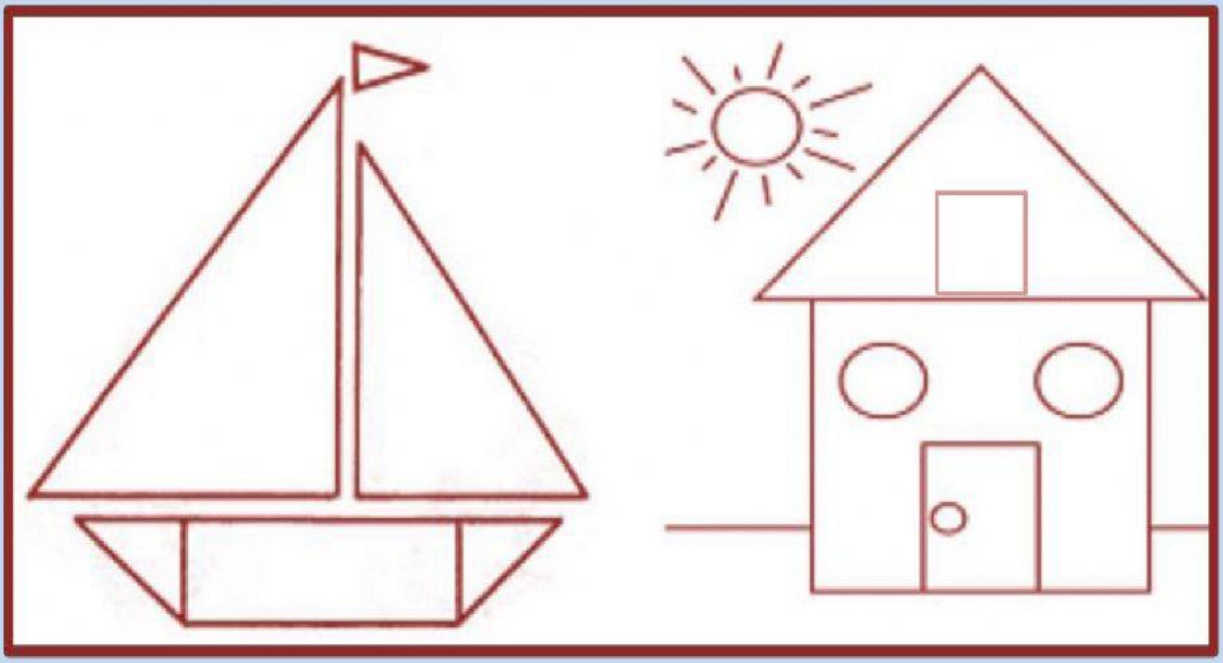

Observa la imagen.

¿Cuántas de estas figuras hay en el cuadrado?

LIVEWORKSHEETS

3.

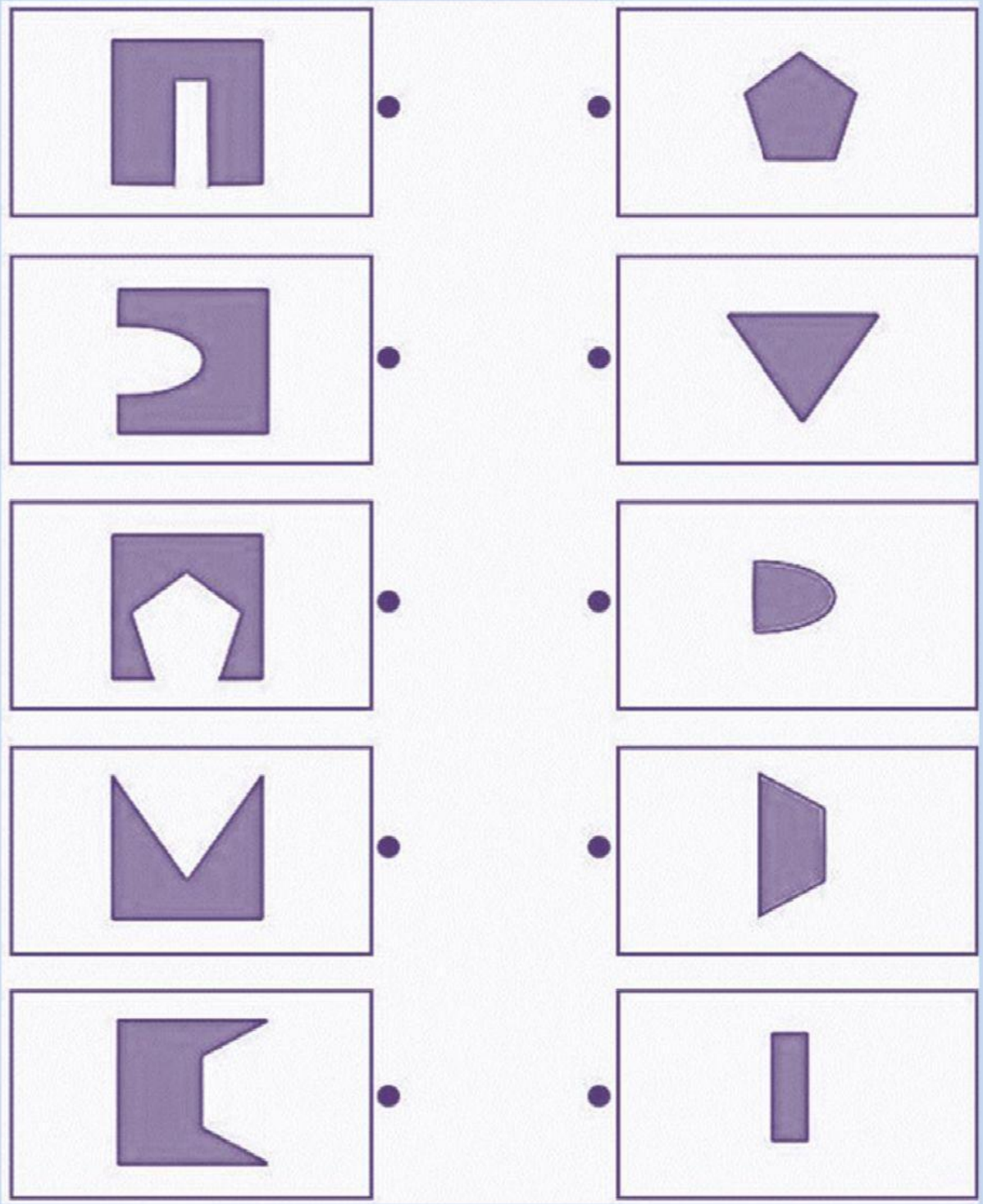

Observa la imagen y traza la figura que era al principio.

LIVEWORKSHEETS

	DISEÑO DEL SERVICIO	Código: M2-FOR07
		Versión: 01
		Fecha: 01/01/2022
	EJERCICIO DE DESARROLLO DE COMPETENCIAS	Página 4 de 1

4. Marca con unas ✓ las figuras que tienen una forma similar a las figuras sombradas.

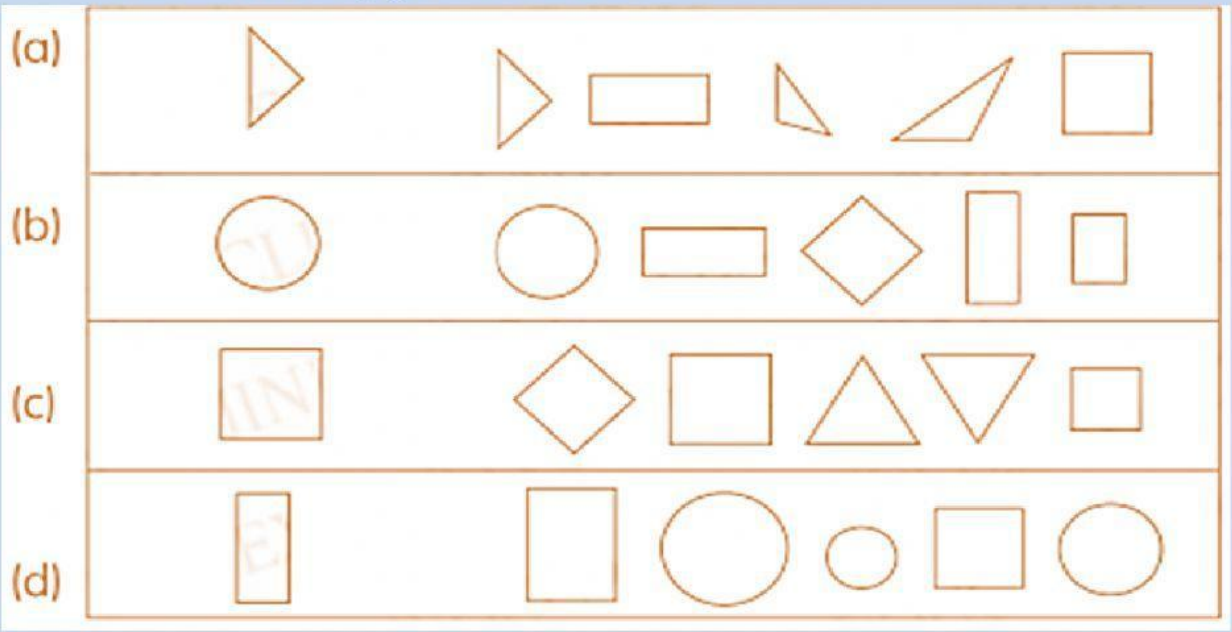

- **Encuentra las figuras que tienen forma de cuadrado.**

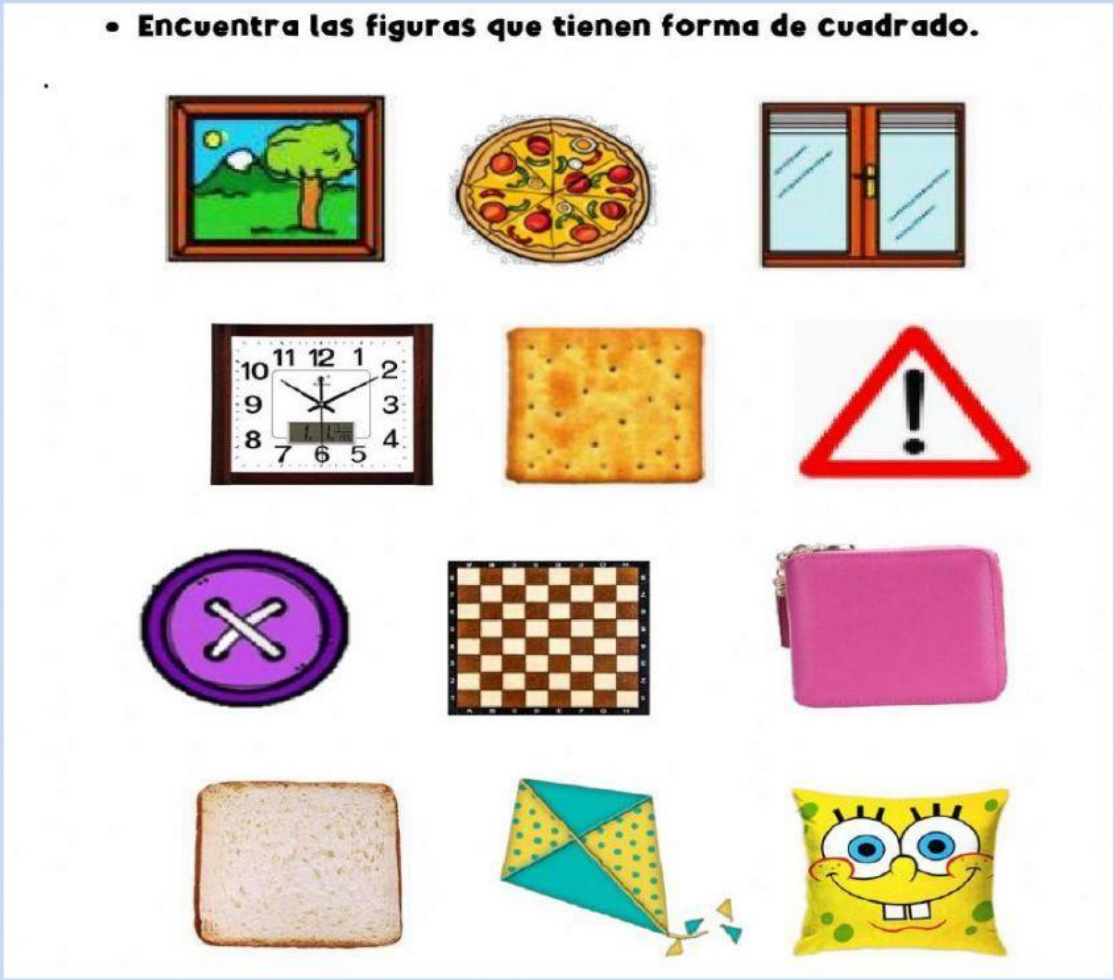

LIVEWORKSHEETS

7. Marca la secuencia correcta.

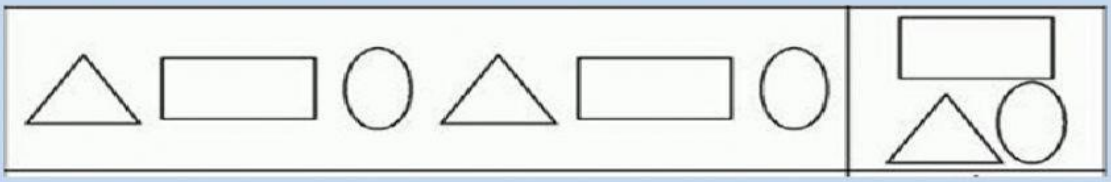

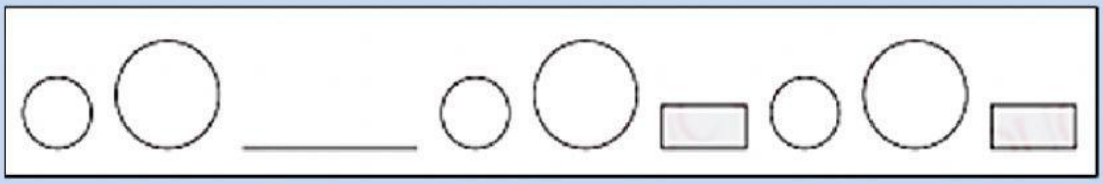

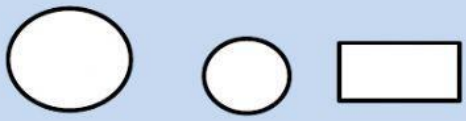

8.

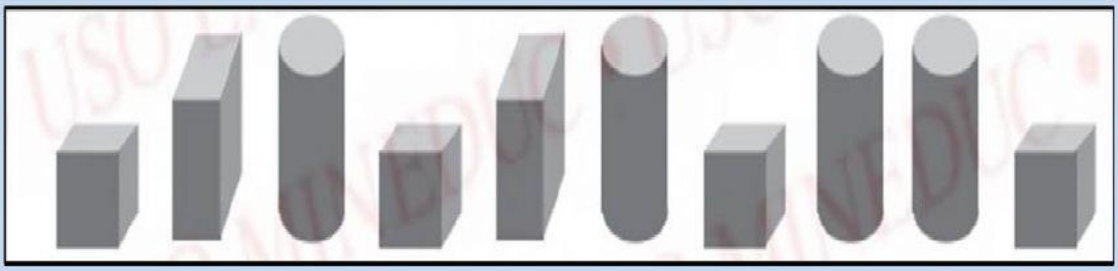

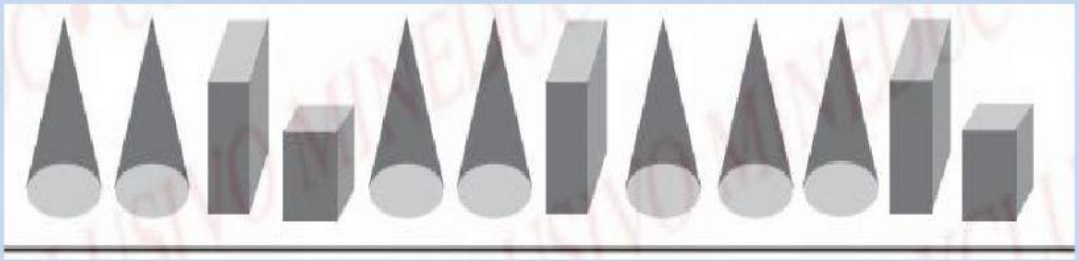

Encierra en un círculo el objeto que no corresponde

LIVEWORKSHEETS

LIVEWORKSHEETS