Sumas verticales

4

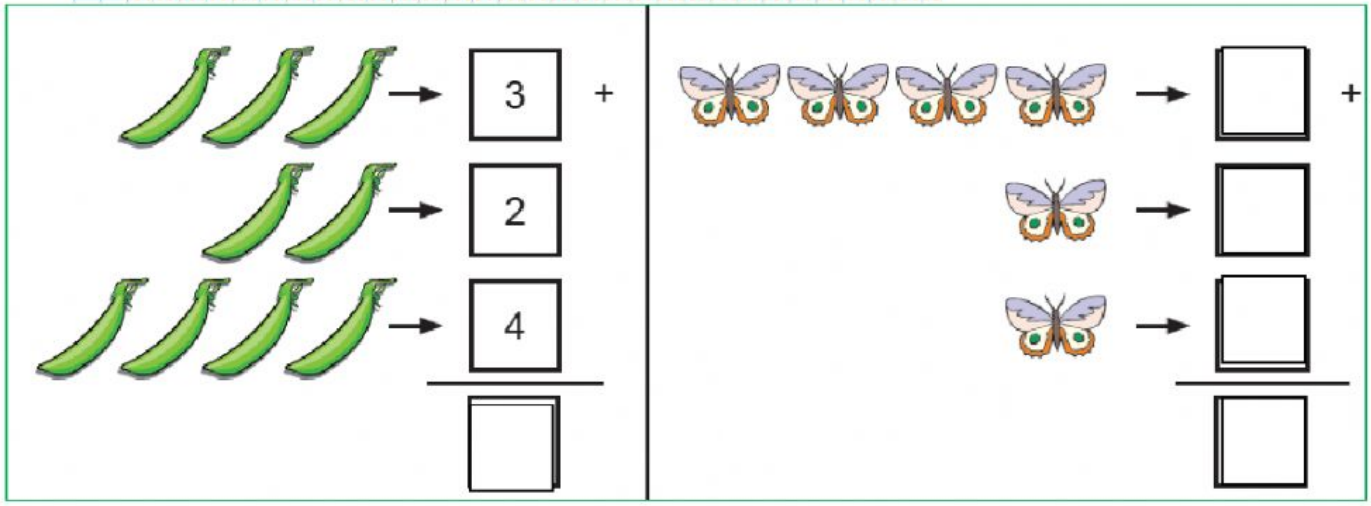

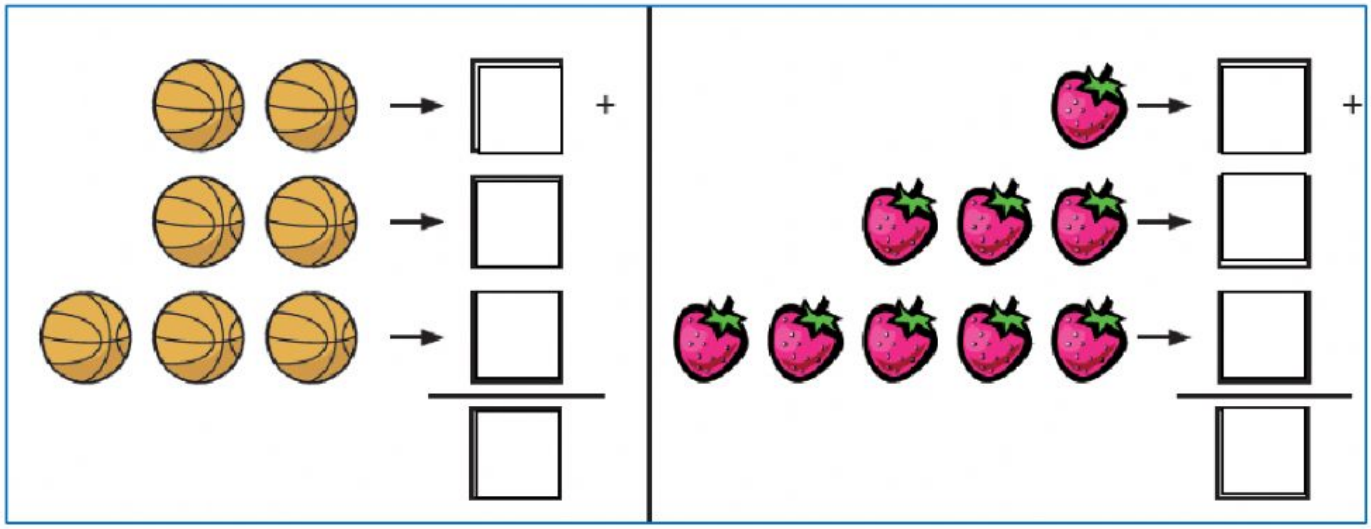

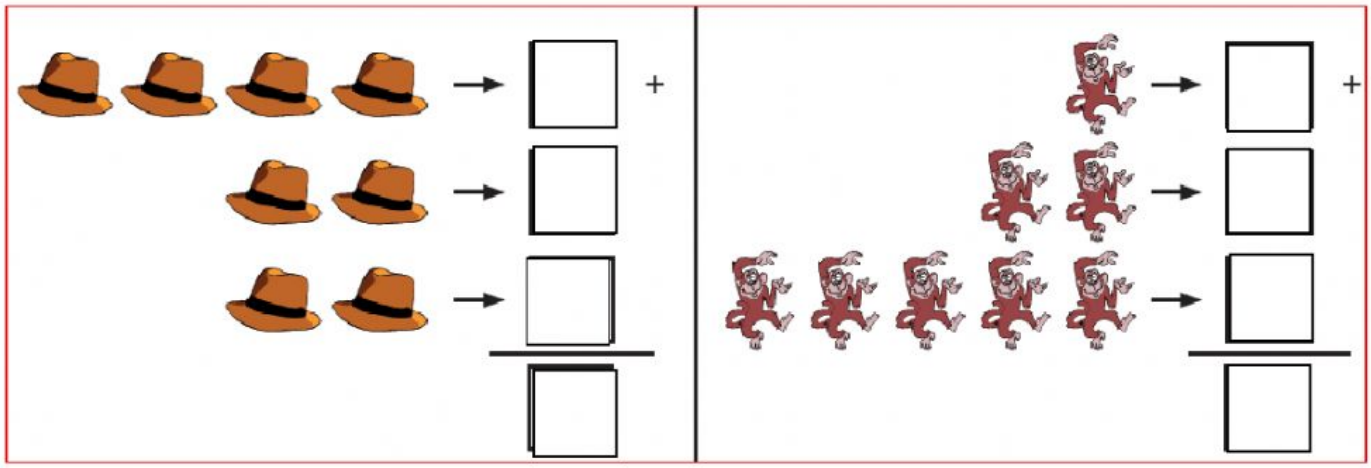

Cuenta los dibujos y **escribe** el numeral en cada cuadradito. Luego, **realiza** las operaciones de adición correspondientes.

LIVEWORKSHEETS

Cuenta los dos grupos que forman la suma. Luego **escribe** los números en los cuadradit

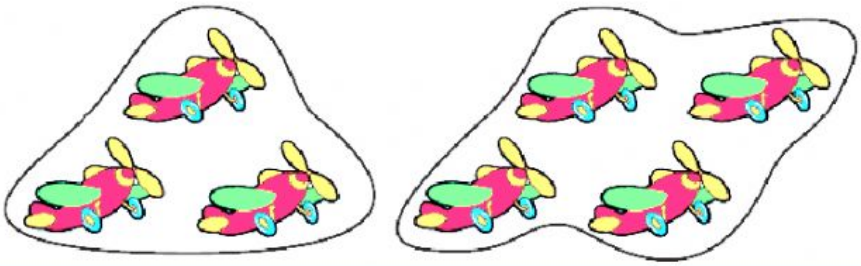

☐ + ☐ = ☐

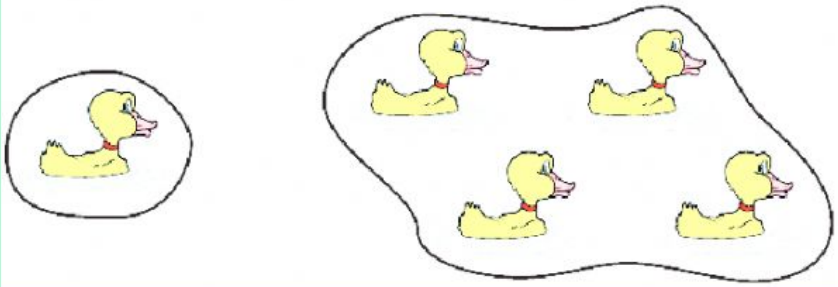

☐ + ☐ = ☐

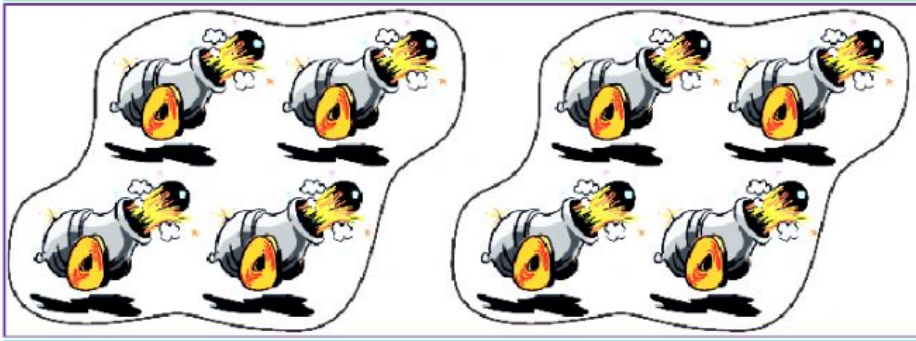

☐ + ☐ = ☐

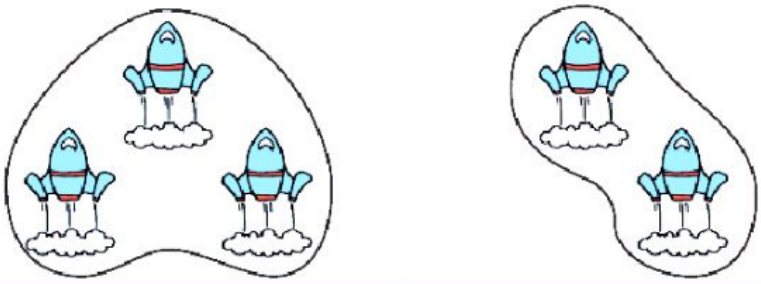

☐ + ☐ = ☐

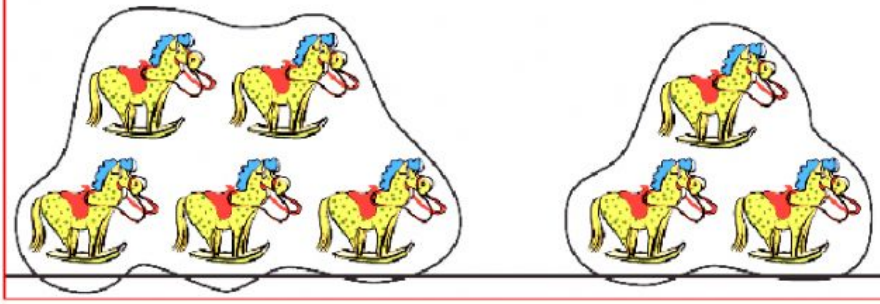

☐ + ☐ = ☐

LIVEWORKSHEETS