❖ Si cada pintadera tiene un valor de 10 unidades = 1 decena.

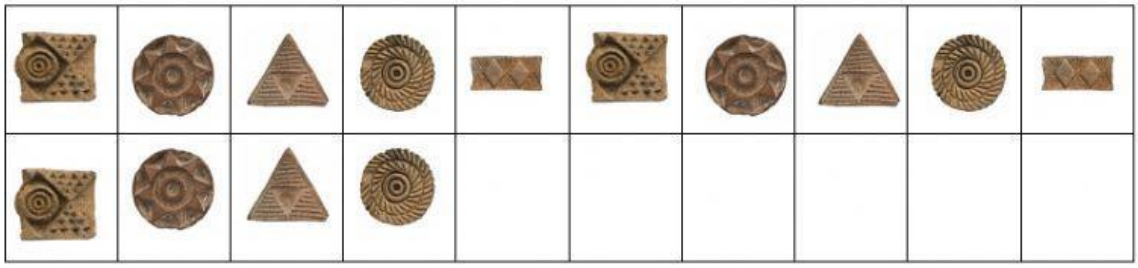

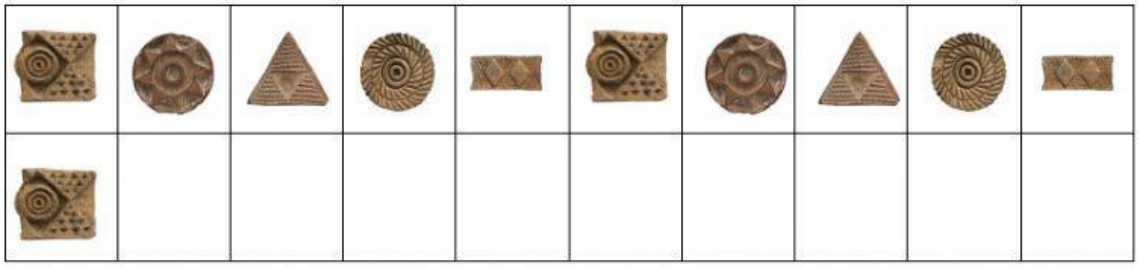

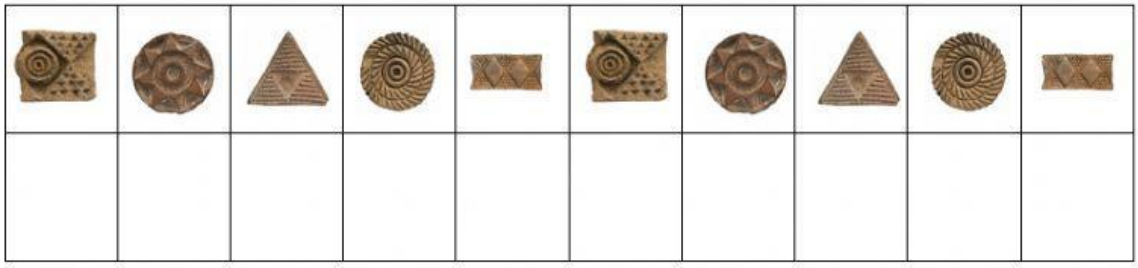

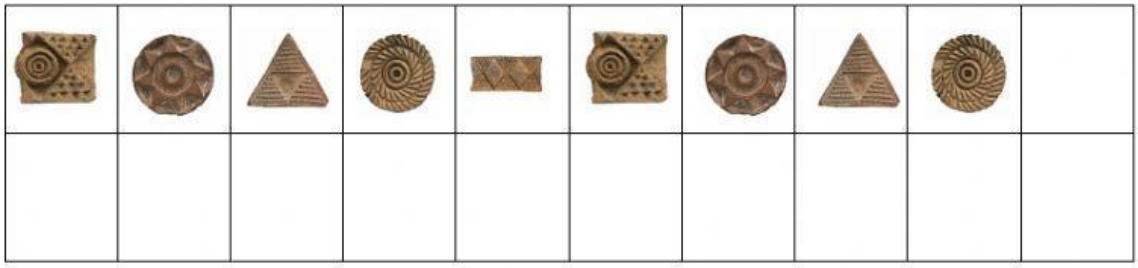

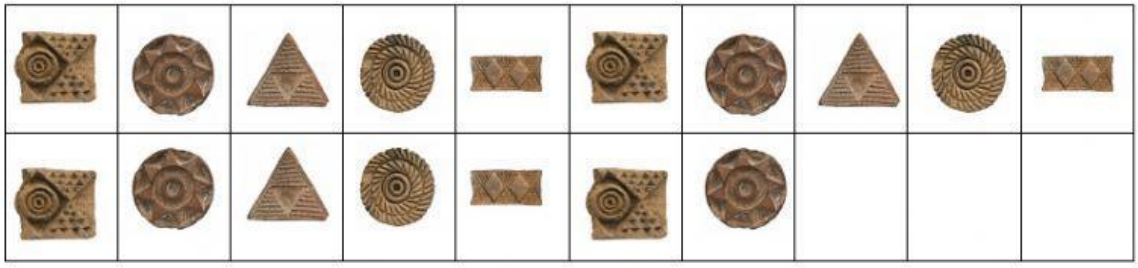

¿Cuántas unidades necesitas para llegar a 200?

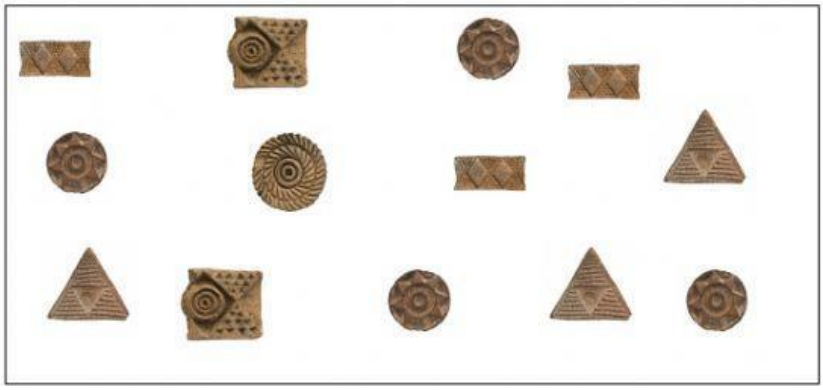

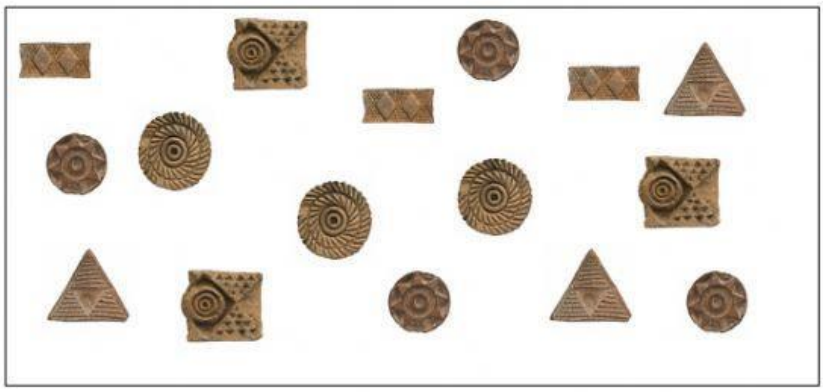

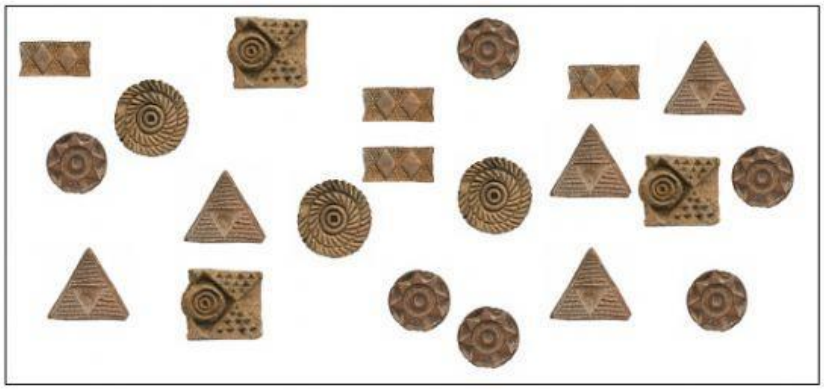

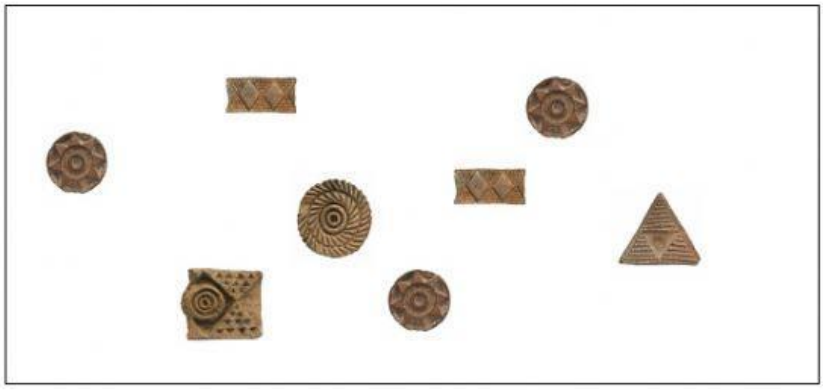

❖ Cuenta las pintaderas que hay en cada recuadro y di si el resultado es un número par o impar.