Figuras Geométricas

Nombre:

Instrucciones: Observar el siguiente vídeo y realizar los siguientes ejercicios que se le solicitan.

LIVEWORKSHEETS

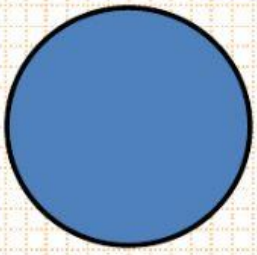

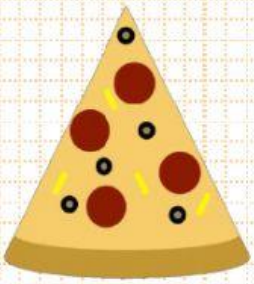

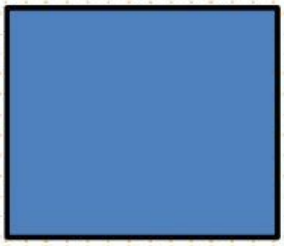

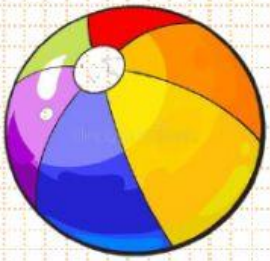

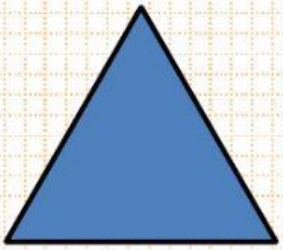

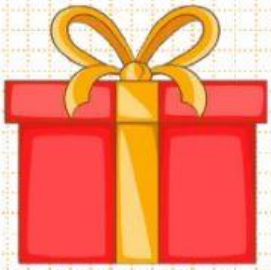

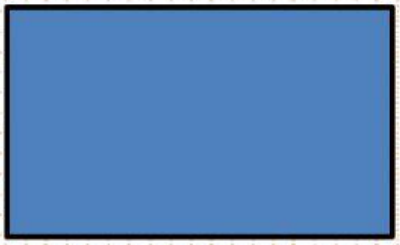

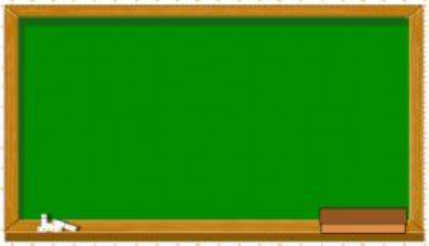

Intrucciones: dibuja una línea para cada objeto con su forma correspondiente.

LIVEWORKSHEETS

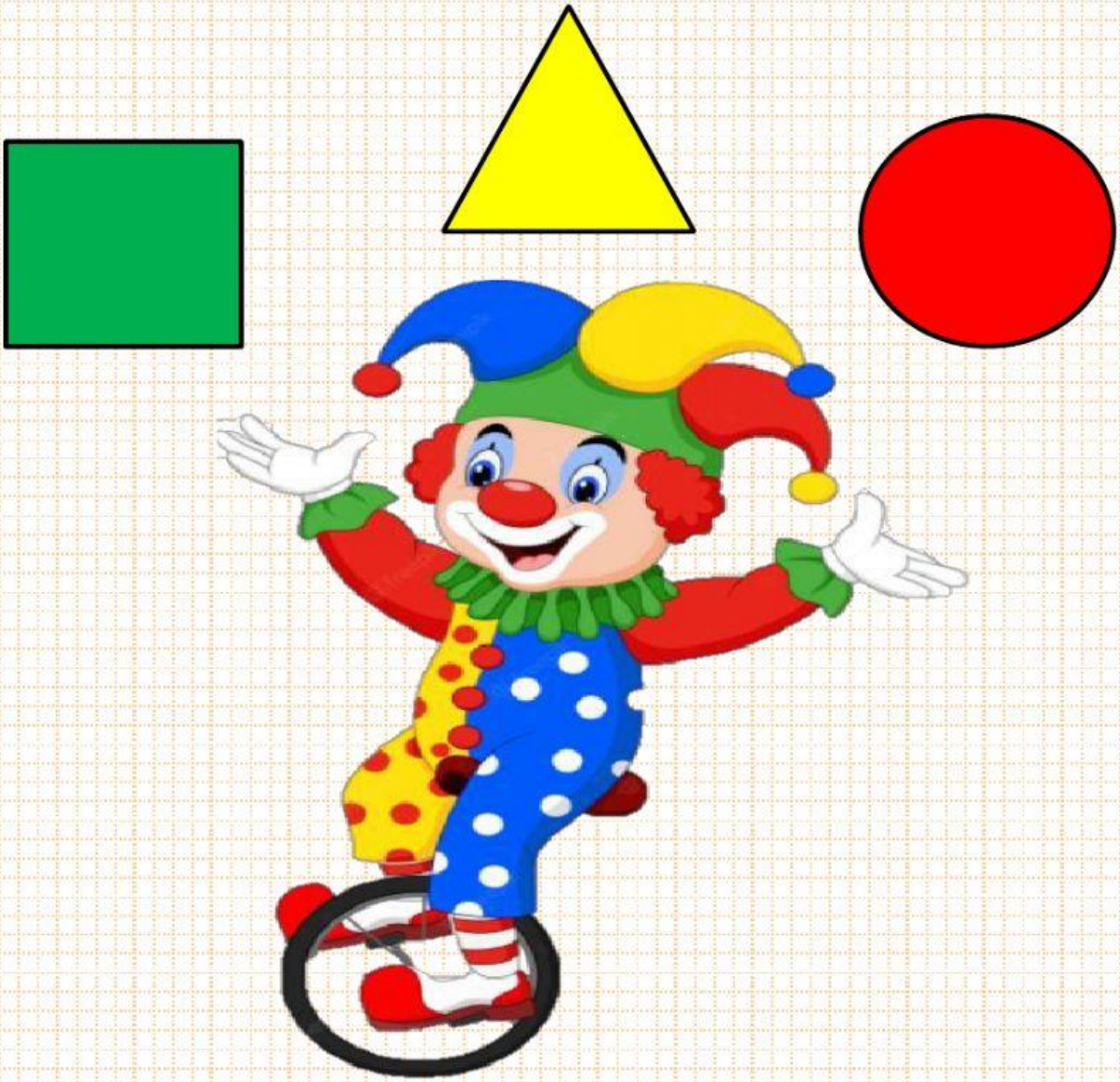

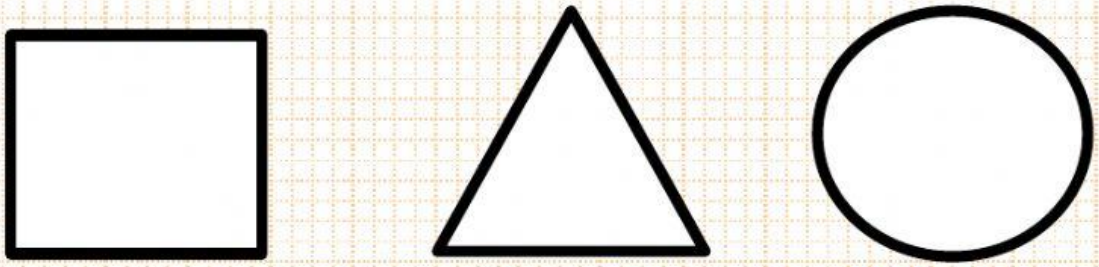

Intrucciones: Arrastra las figura geómetricas y Cada figura deberá ser llevará a la forma que corresponde de la misma.

LIVEWORKSHEETS

Intrucciones: Marca la casilla donde este la respuesta correcta.

Indica cúal es la figura igual a esta:

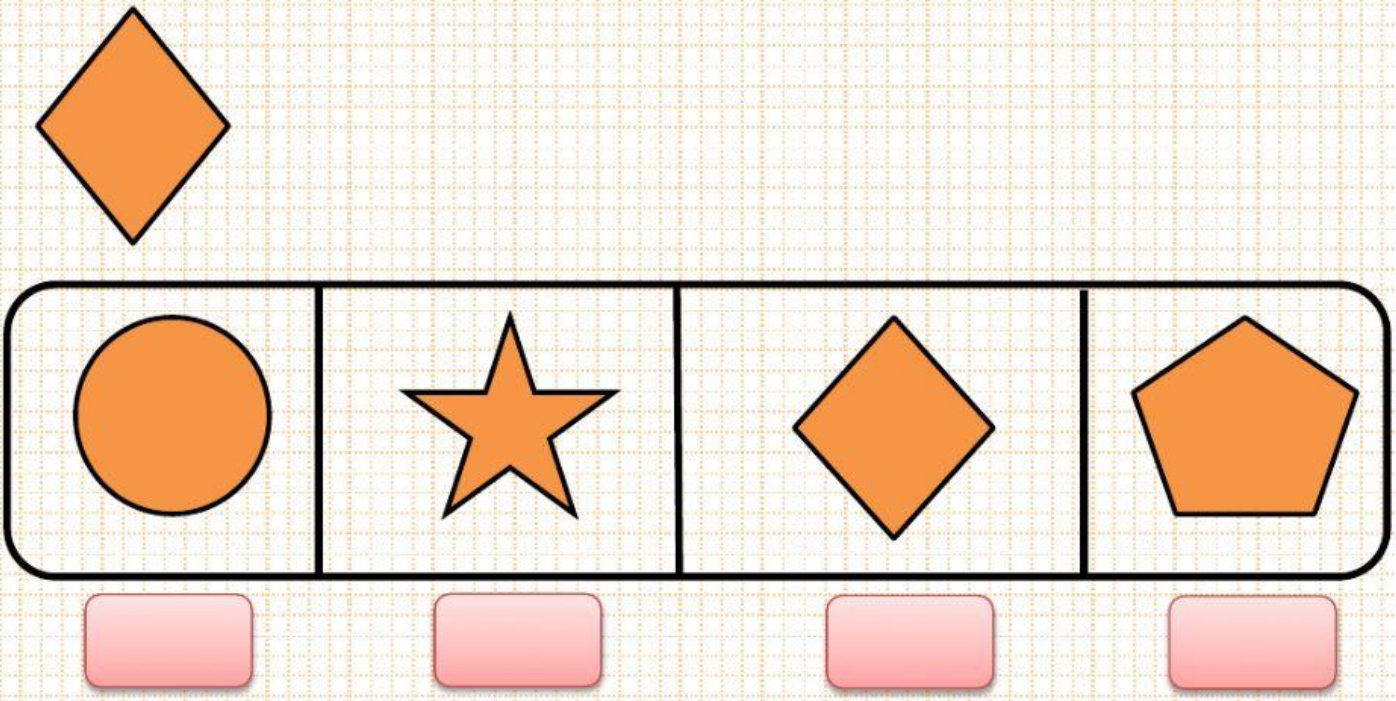

Indica cúal es la figura igual a esta:

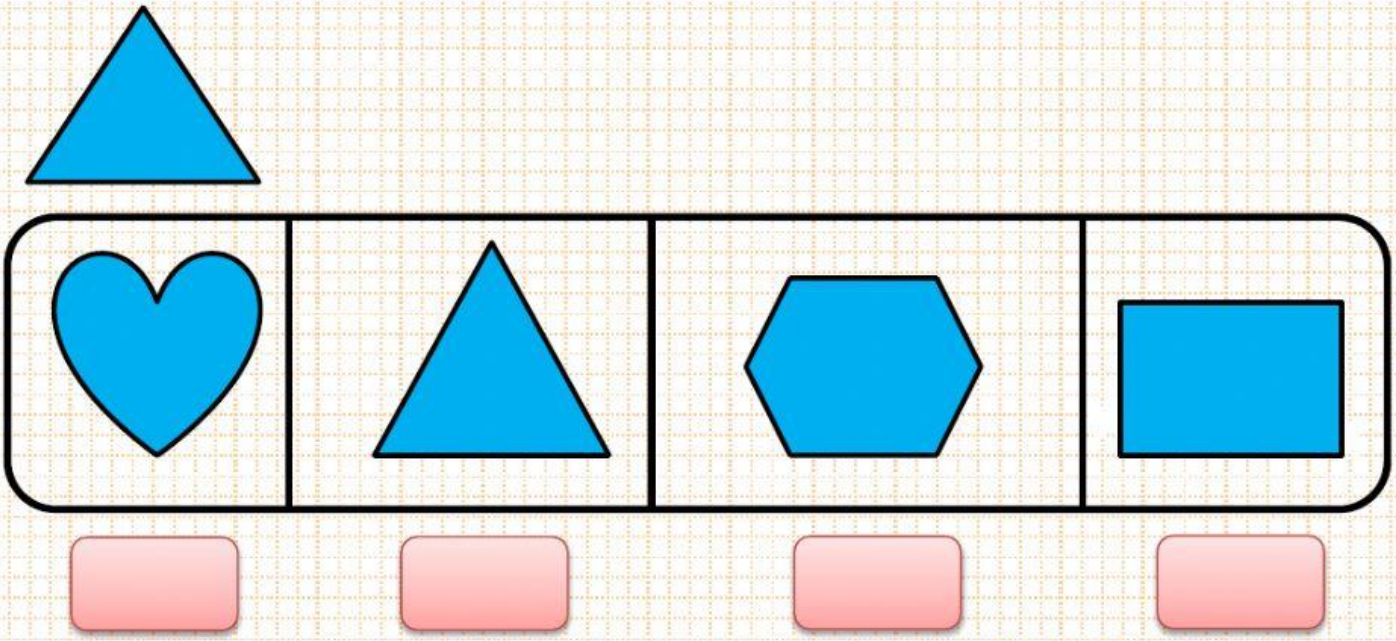

LIVEWORKSHEETS