JUGAMOS – ESTADÍSTICA

1.

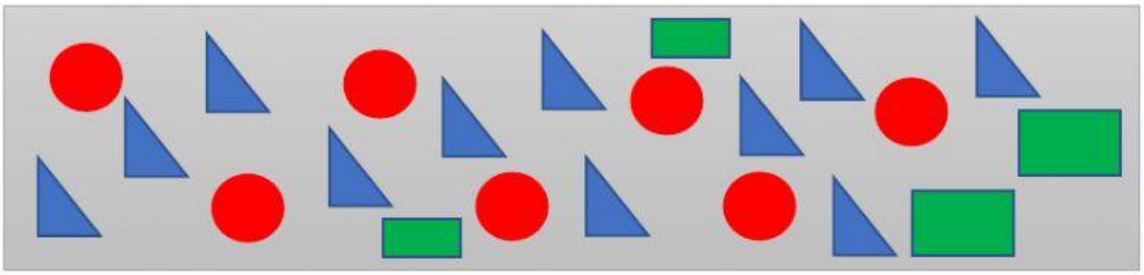

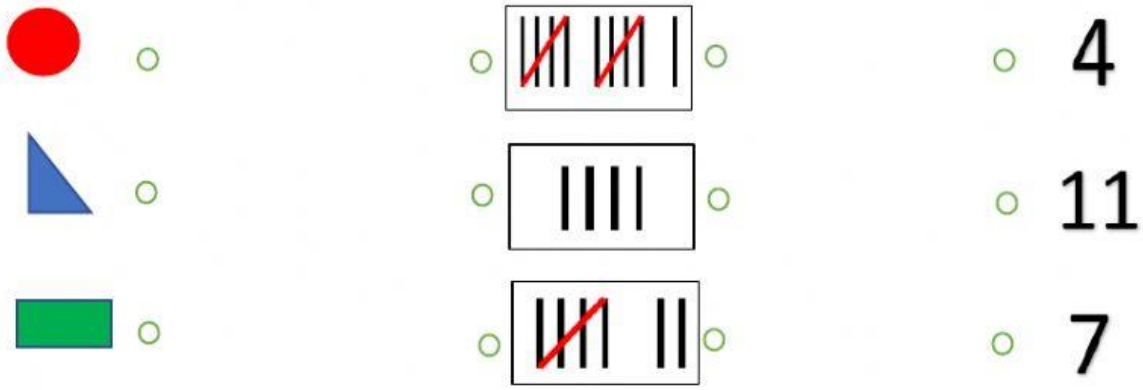

Realiza el conteo de las siguientes figuras. Une con los palotes y número indicado.

2.

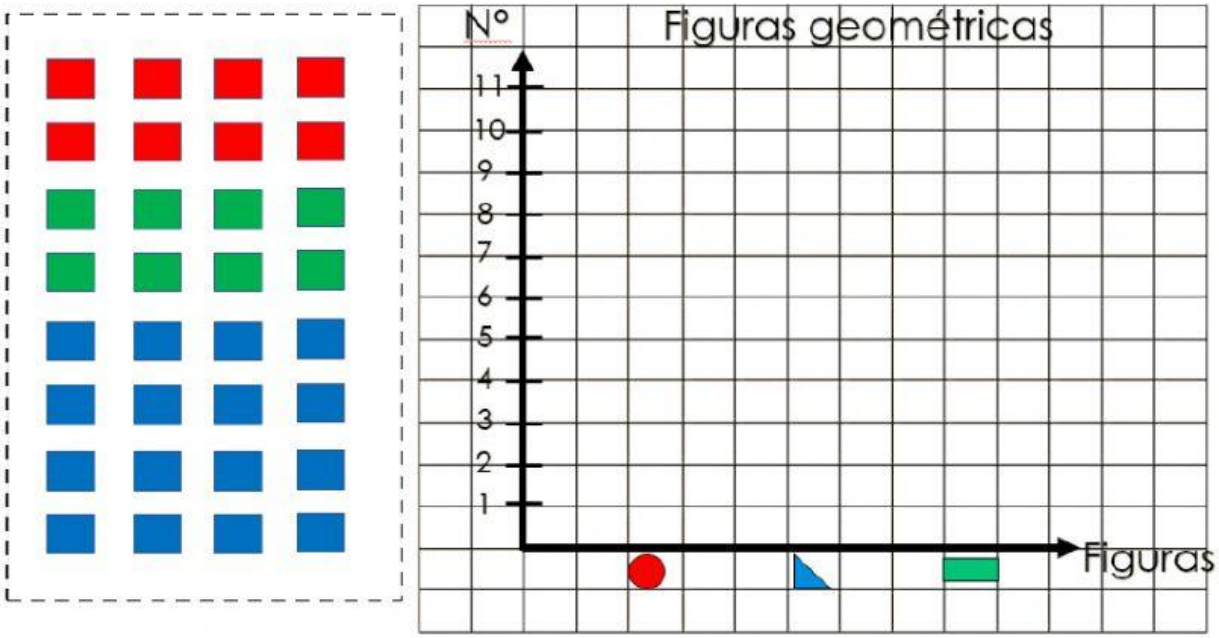

Construye el gráfico de barras. Arrastra el color de la figura y coloca en su lugar para formar la barra.

3. Responde. Sólo con una palabra

¿Qué figura tiene menos elementos? _____

¿Qué figura tiene mayor cantidad de elementos? _____

LIVEWORKSHEETS