NOMBRE.....

Selecciona los objetos que tengan la forma geométrica que se indica:

ESFERA	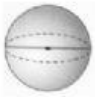	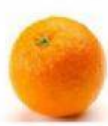	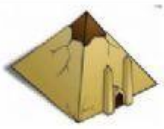	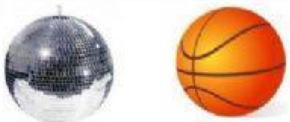	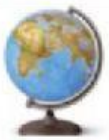	
CONO	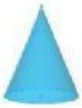	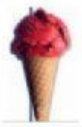	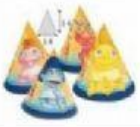	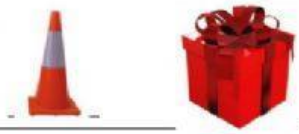	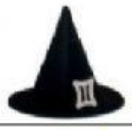	
CUBO	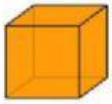	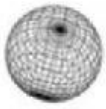	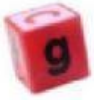	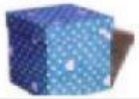	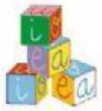	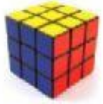
PIRÁMIDE	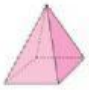	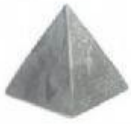	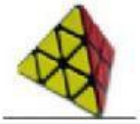	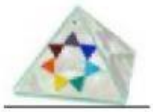	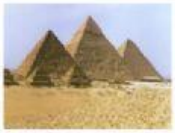	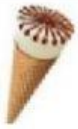