FORMAS GEOMÉTRICAS

Selecciona los hexágonos perdidos de la colmena.

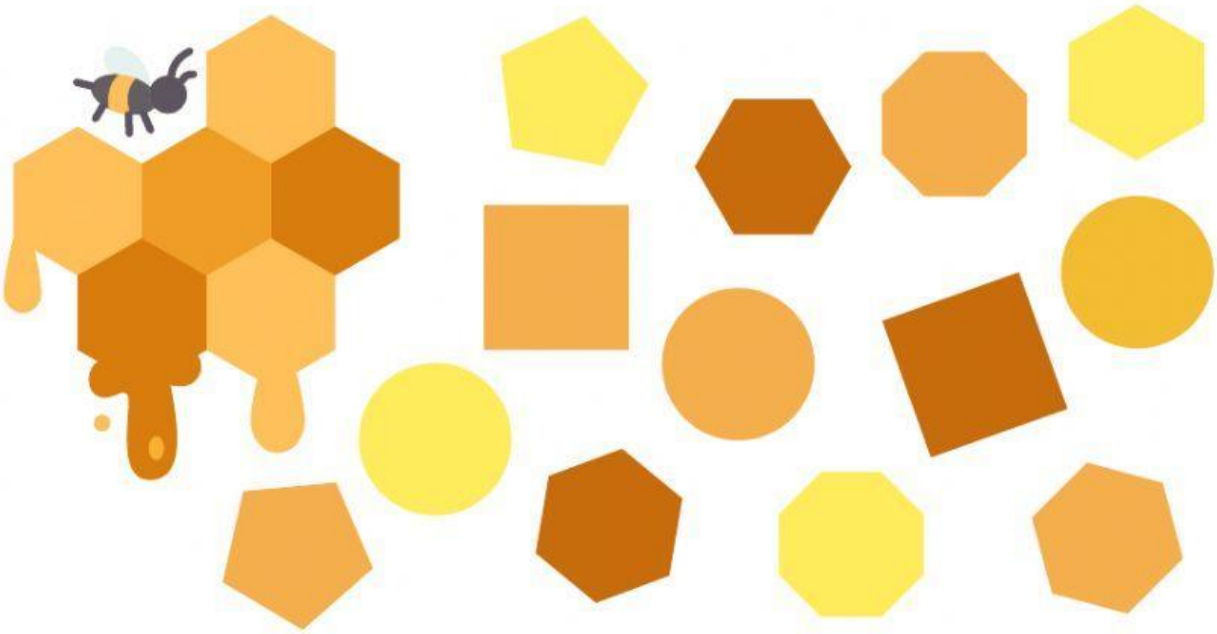

Di que forma tiene el objeto que aparece en la imagen.

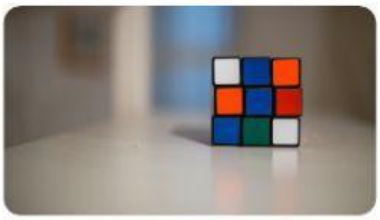

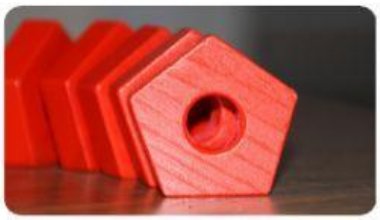

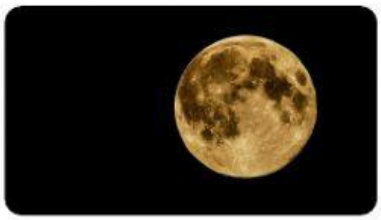

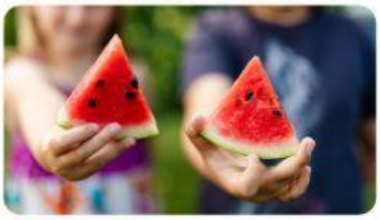

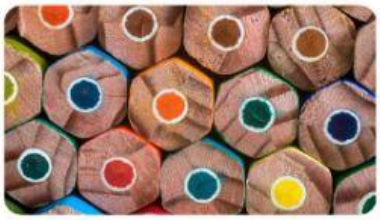

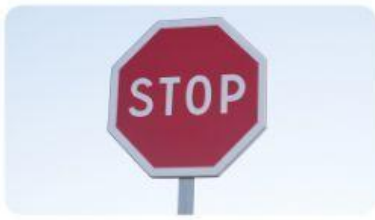

LIVEWORKSHEETS

FORMAS GEOMÉTRICAS

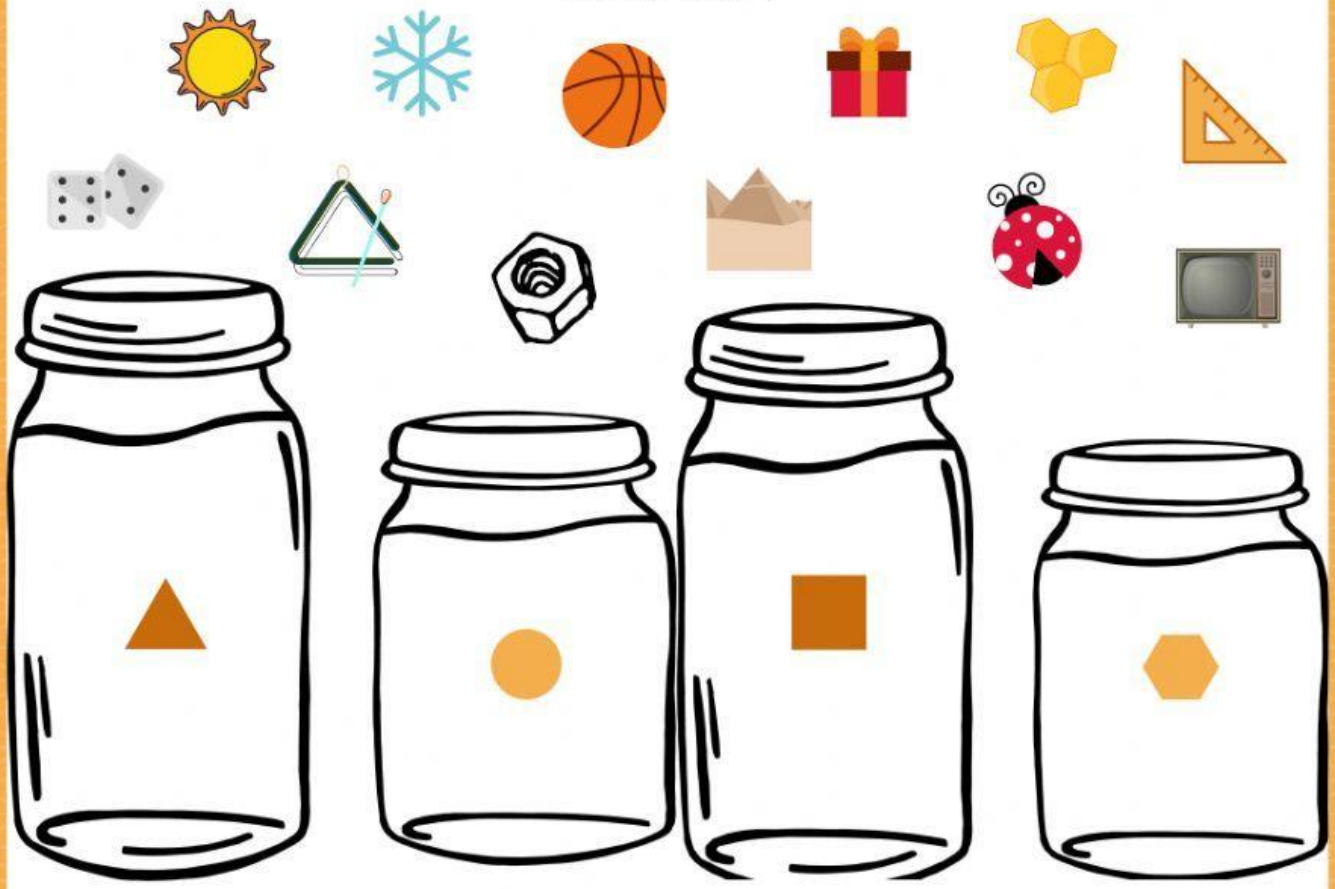

Coloca los elementos en el tarro de miel correcto.

Completa las figuras con las sílabas que faltan.

Triángu__

Cír__lo

Cua___do

Hexá__no

___tágono

__tógono

LIVEWORKSHEETS