LES FORCES I L'ENERGIA

1. La **gravetat**. Relaciona.

La _____ **és** una _____ d' _____ que **actua** a _____ .

distància **força** **atracció** **gravetat**

La _____ **és** la _____ d' _____ que **exerceix** la _____ _____ **tots** els _____ .

cossos **Terra** **força** **damunt** **atracció** **gravetat**

Tots els _____ que es **troben** _____ de la _____ els _____ una _____ **cap** a la _____ , en **direcció** al _____ de la _____ . Aquesta _____ és la que _____ a la _____ i **fa** que _____ s' _____ de la _____ i que _____ en _____ **al seu** _____ .

força **força** **Lluna** **Terra** **Terra** **Terra** **a prop** **cossos**

giri **no** **centre** **atreu** **atreu** **superfície terrestre**

voltant **allunyi** **cercles**

LIVEWORKSHEETS

2. Tria el dibuix que representi la **força de gravetat**.

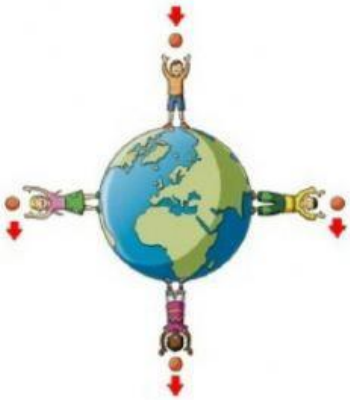

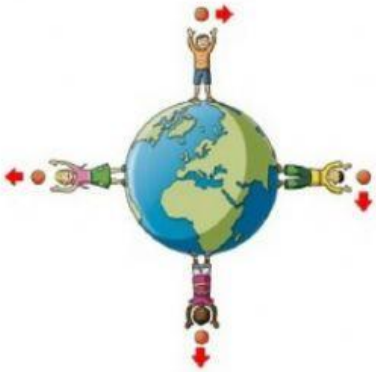

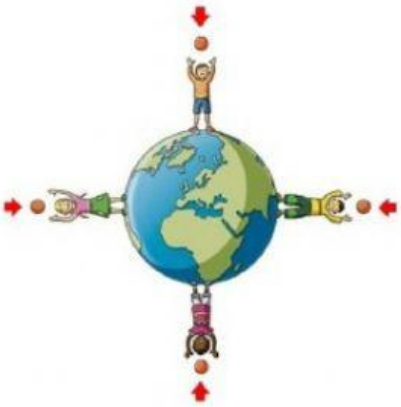

LIVEWORKSHEETS