TALLER APLICATIVO

FRACCIÓN DE UN NÚMERO Y RECTA NÚMERICA

- **Calcula las fracciones de un número y une los resultados.**

1 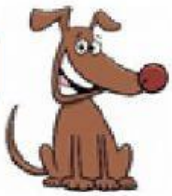 $\frac{3}{5}$ de 125

2 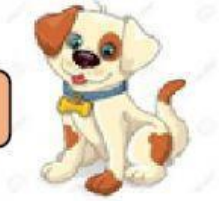 $\frac{3}{4}$ de 60

3 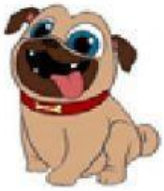 $\frac{1}{7}$ de 441

4 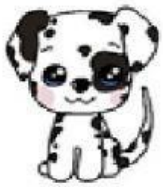 $\frac{4}{6}$ de 72

5 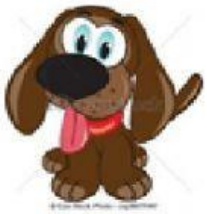 $\frac{1}{8}$ de 592

6 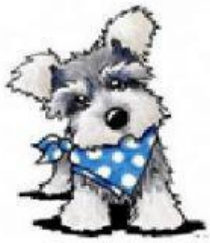 $\frac{2}{9}$ de 864

63

75

192

74

45

48

LIVEWORKSHEETS

- Escribe la fracción señalada en las siguientes rectas numéricas

7

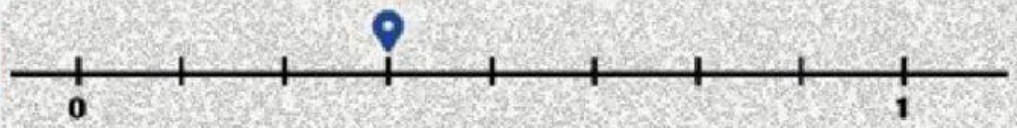

8

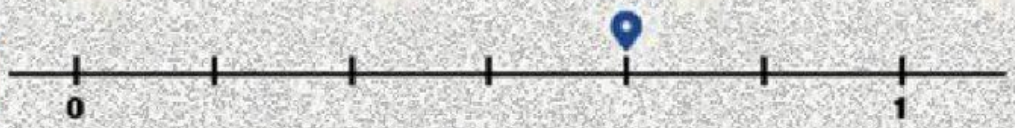

9

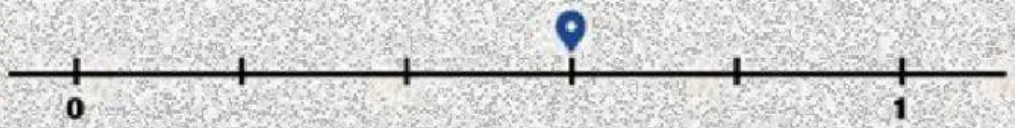

10

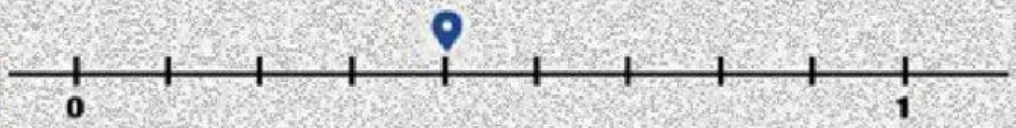

11

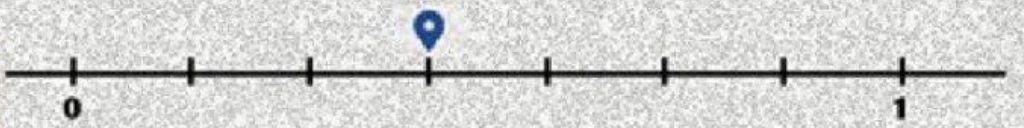

12

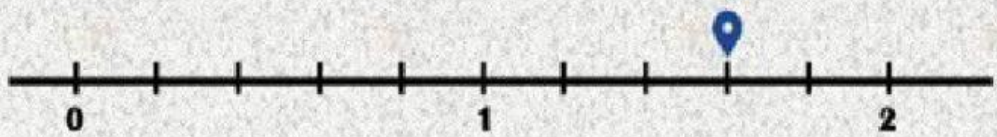

13

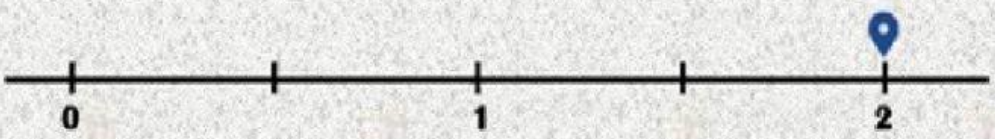

LIVEWORKSHEETS