

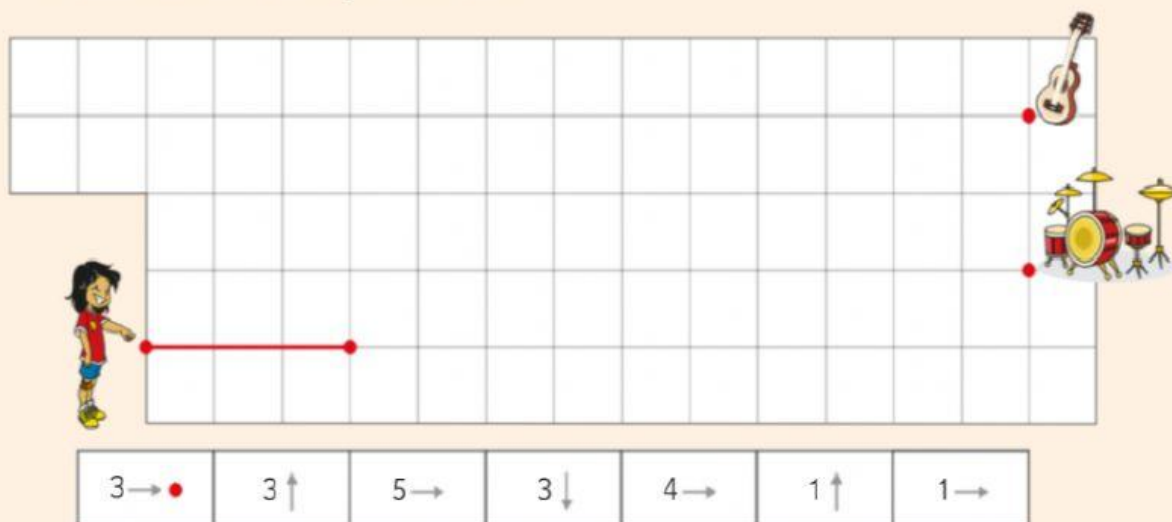


Nome: \_\_\_\_\_ Data: \_\_\_\_/\_\_\_\_/\_\_\_\_

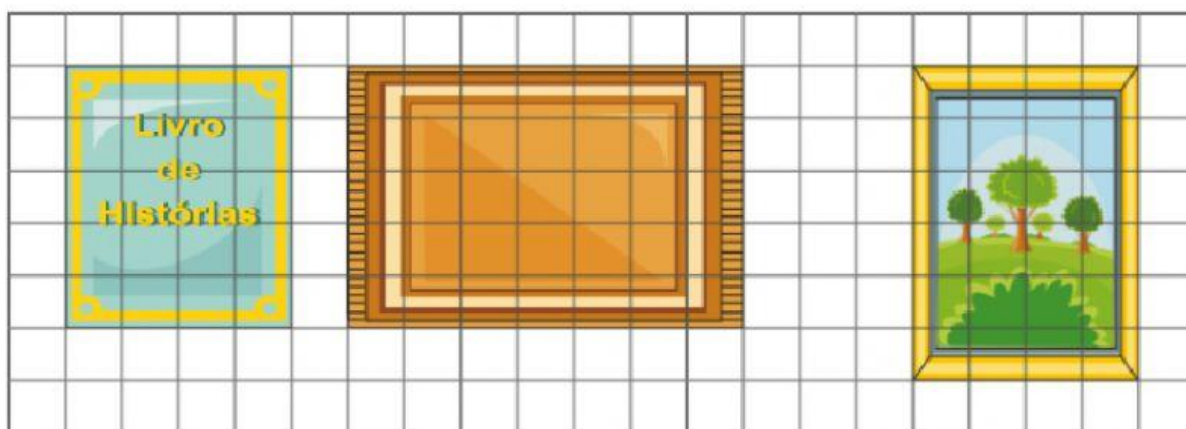
 Pinta no quadriculado duas figuras equivalentes à figura apresentada, mas com formas diferentes.




 Descobre o instrumento que o Nuno anda a aprender, traçando o caminho de acordo com as indicações das setas.

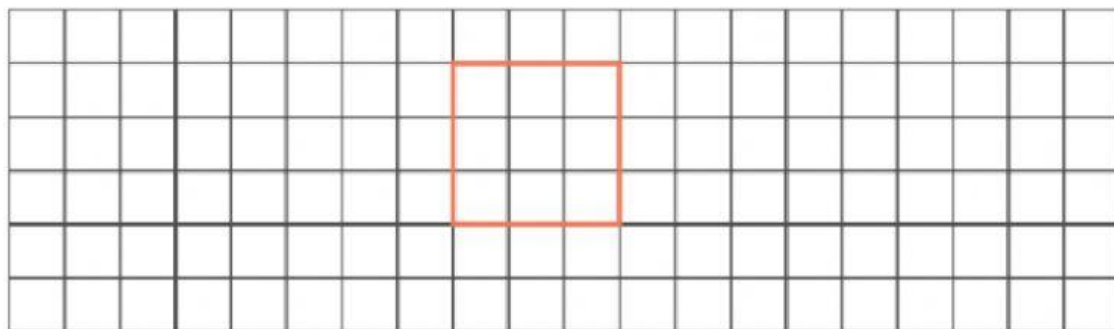


 Observa as imagens.  Completa as afirmações.




O livro ocupa \_\_\_\_ . O tapete ocupa \_\_\_\_ . O quadro ocupa \_\_\_\_ .

-  Do lado esquerdo, **desenha** um quadrado com menor **área** do que a do quadrado vermelho. Do lado direito, **desenha** um quadrado com maior **área** do que a do quadrado vermelho.



-  **Pinta** as figuras de acordo com as cores das peças do tangram.



**1.1 ✕ Assinala a afirmação verdadeira.**

As três figuras têm áreas diferentes e, por isso, não são equivalentes.

As três figuras têm a mesma **área** e, por isso, são figuras equivalentes.

☐  
☐