Em làm được những gì?

1

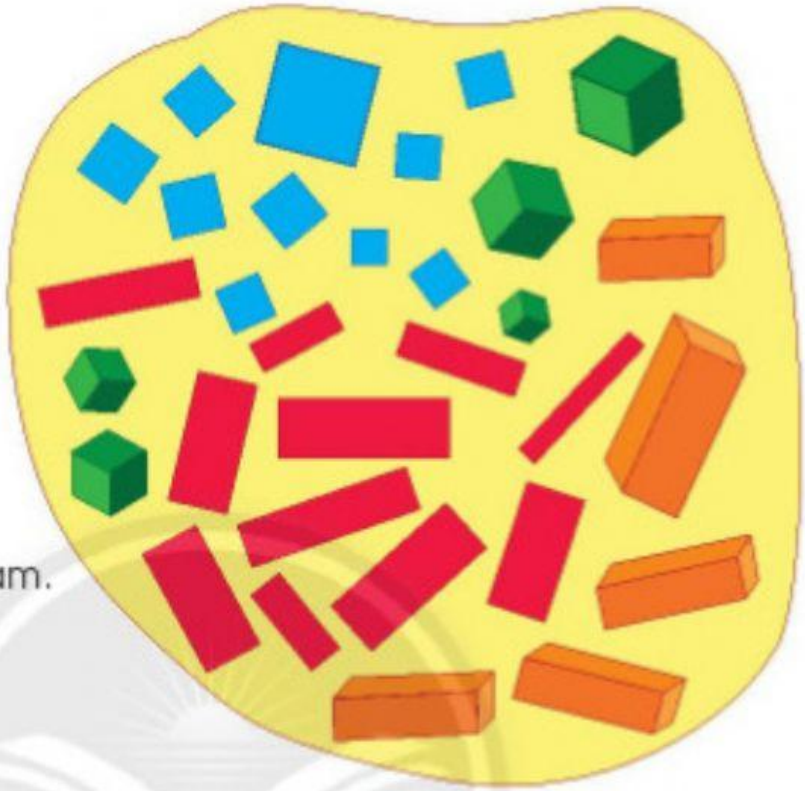

Có bao nhiêu?

...?... 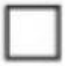

...?... 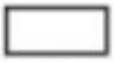

...?... 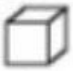

...?... 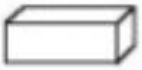

...?... hình màu xanh.

...?... hình màu đỏ và cam.

2 Số?

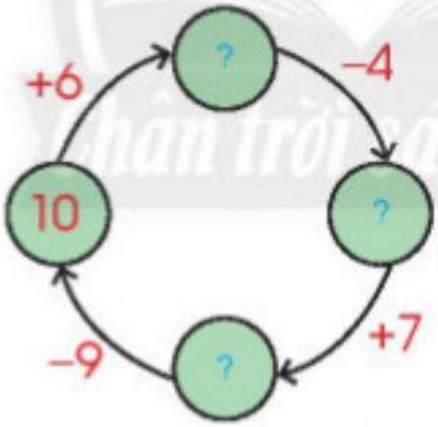

3 Sắp xếp các số 10, 16, 12, 19 theo thứ tự từ bé đến lớn.

LIVEWORKSHEETS