EL RELOJ

En estos vídeos puedes ver cómo se leen los relojes analógicos y relojes digitales.

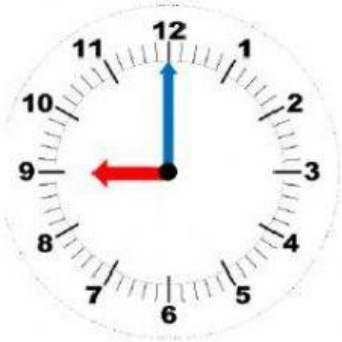

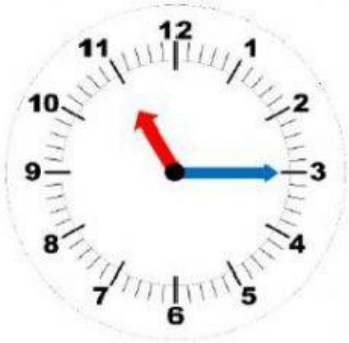

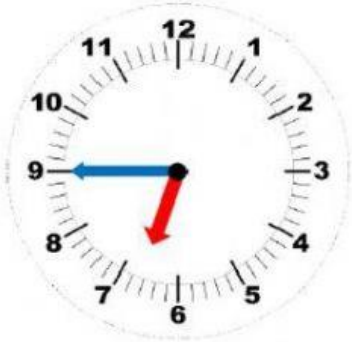

Fíjate ahora en estos relojes y elige la respuesta correcta.

9 y cuarto	11 y cuarto	7 y cuarto
9 en punto	11 y media	7 menos cuarto

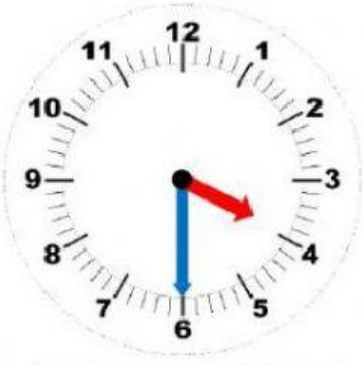

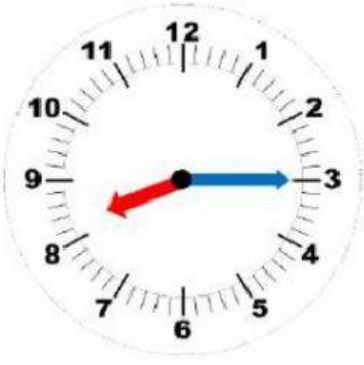

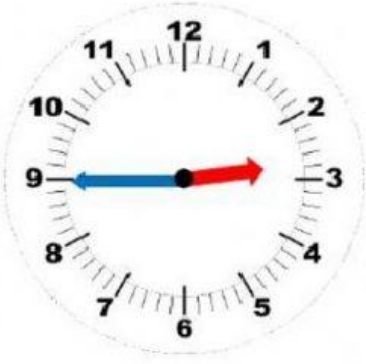

4 y cuarto	8 y cuarto	2 menos cuarto
4 y media	8 y media	3 menos cuarto