Nombre:_____

Matemática 4to grado Sra. W. Rivera

Instrucciones: Determina la cantidad sombreada del total. Escribe tu respuesta en fracción, decimal y verbal:

	fracción	decimal	verbal
Ejemplo 1: 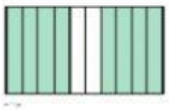	$\frac{8}{10}$	.8	ocho décimos
1. 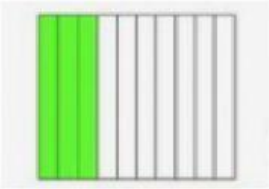	_____		
2. 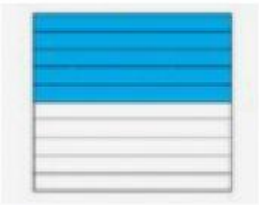	_____		
3. 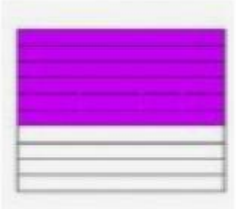	_____		
4. 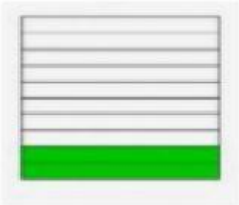	_____		
5. 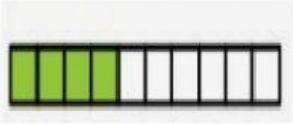	_____		

LIVEWORKSHEETS

	fracción	decimal	verbal
Ejemplo 2: 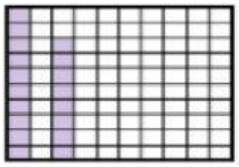	$\frac{18}{100}$	.18	dieciocho centésimos
6. 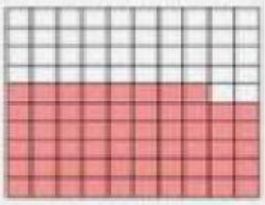	_____		
7. 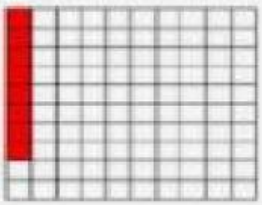	_____		
8. 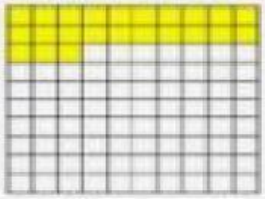	_____		
9. 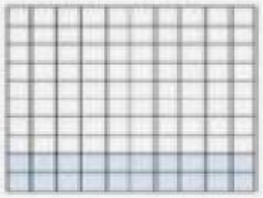	_____		
10. 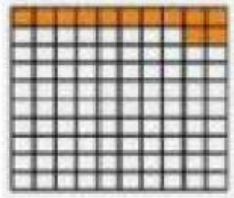	_____		

LIVEWORKSHEETS