Je travaille mes capacités

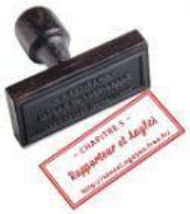

2.

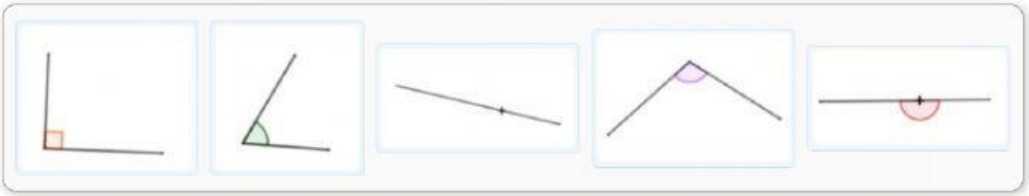

Mesurer un angle

Faire glisser les angles dans la colonne qui convient.

Angle nul	Angle aigu	Angle droit	Angle obtus	Angle plat

cliquez ici pour avoir de l'AIDE

Dans chaque cas donner la mesure de l'angle $\widehat{xOy}$.

Cas 1

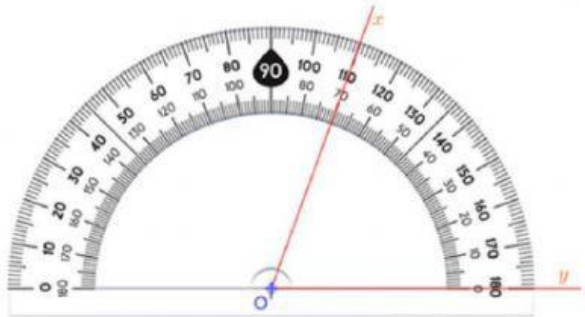

$\widehat{xOy}$ = °

Cas 2

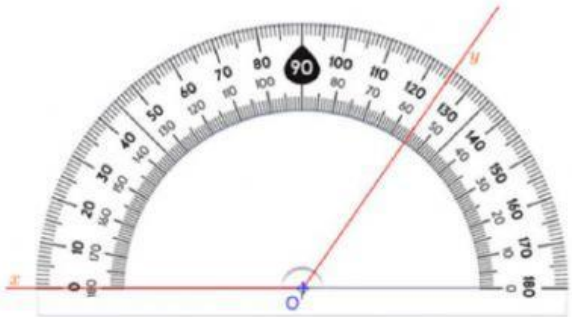

$\widehat{xOy}$ = °

Dans chaque cas donner la mesure de l'angle $\widehat{xOy}$.

Cas 1

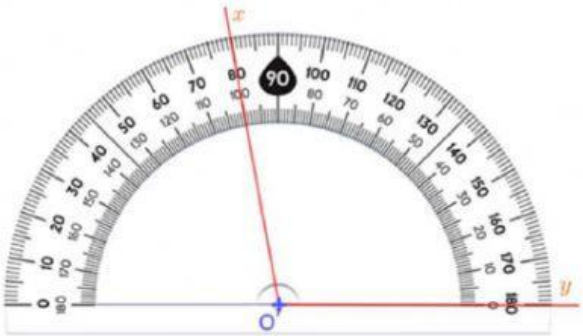

$\widehat{xOy}$ = °

Cas 2

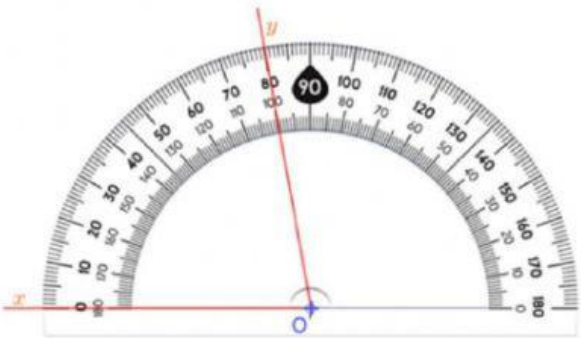

$\widehat{xOy}$ = °

cliquez ici pour avoir de l'AIDE

LIVEWORKSHEETS